Уважаемые родители !

27 марта 2018 года

пройдет муниципальный конкурс «Маленький интеллектуал», проверьте, пожалуйста, своих детей

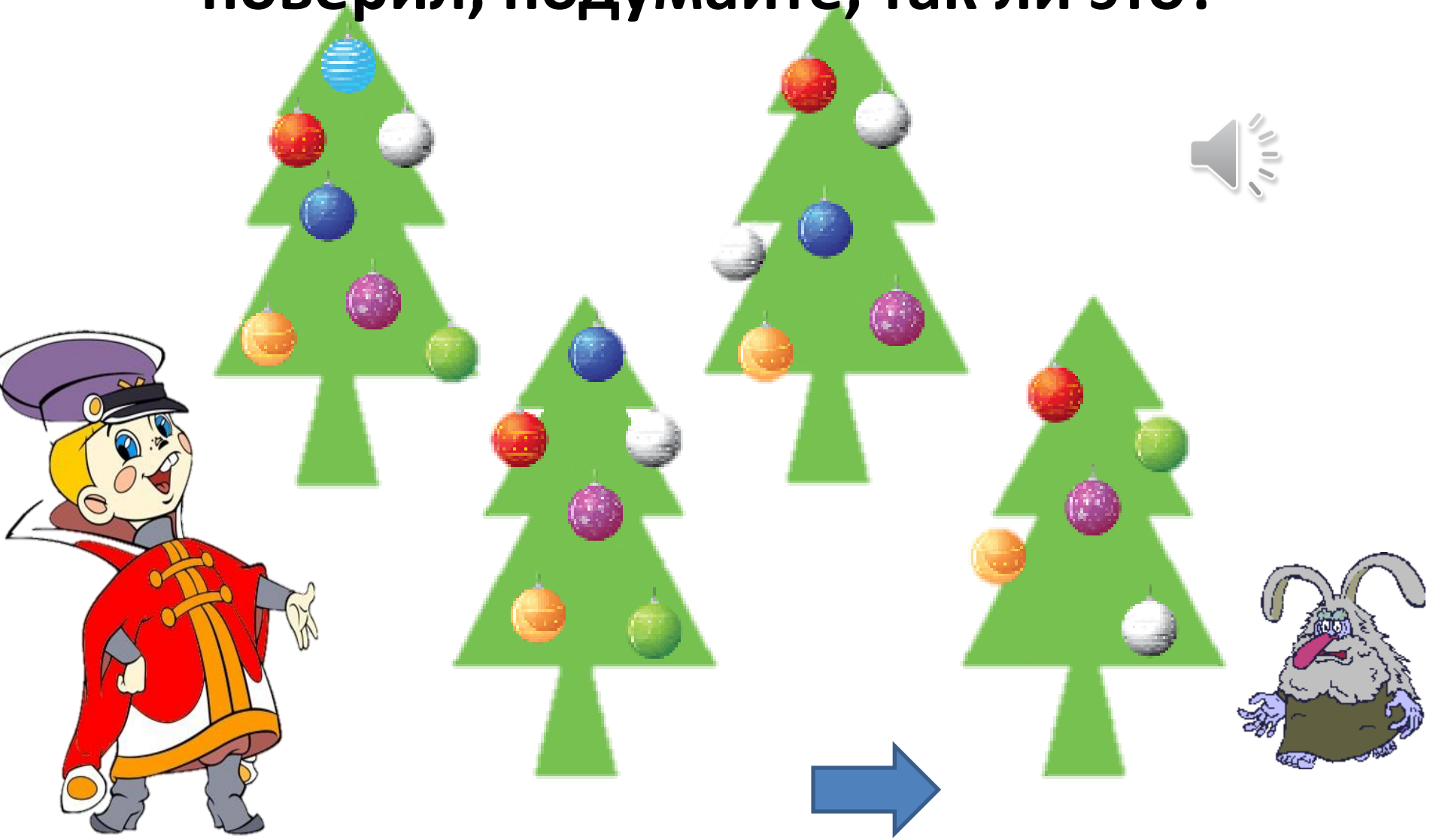

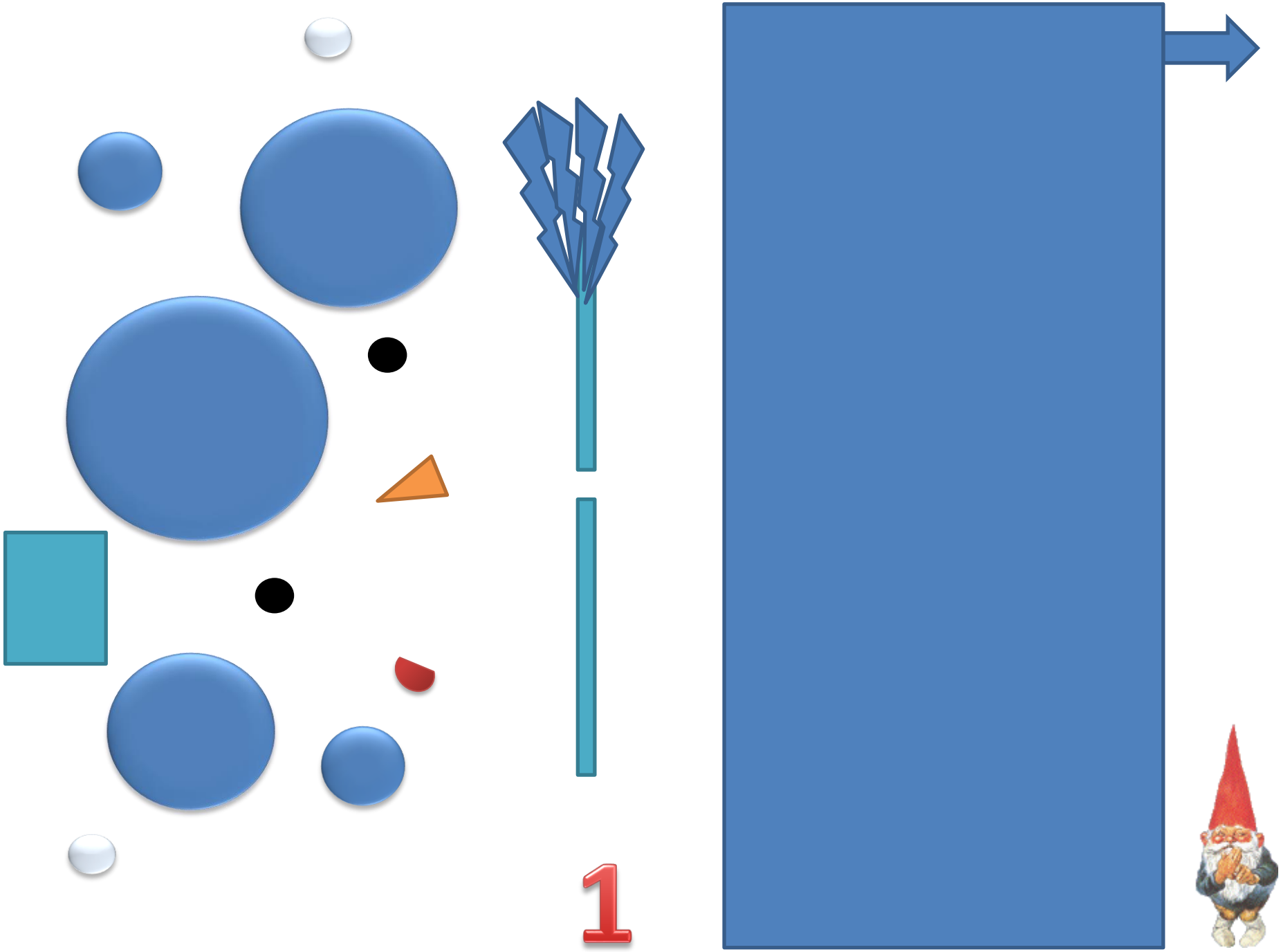

Вруниша говорит, что на всех елках одинаковое число шаров, Вовка ему поверил, подумайте, так ли это?

1

КАКОГО ПРЕДМЕТА БОИТСЯ ШАРИК?

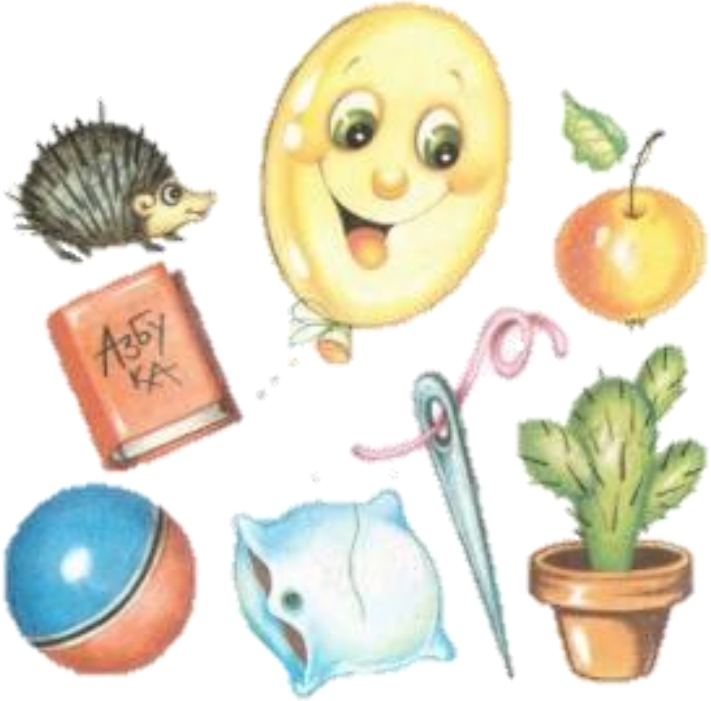

Молодцы!

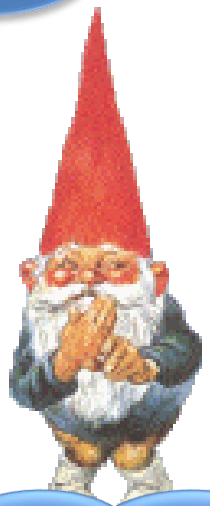

Я знаю, вы справитесь!

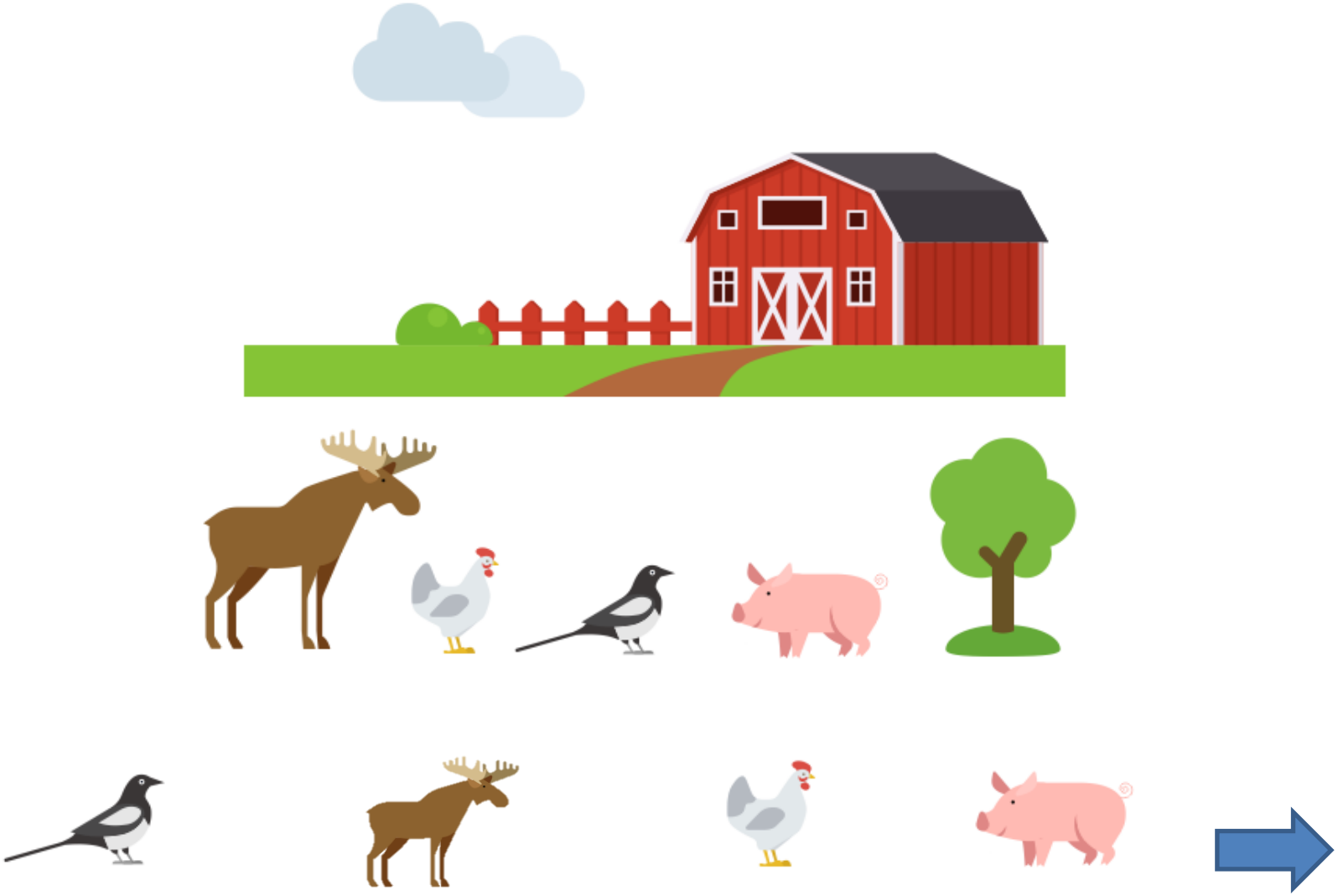

Вруниша завел себе питомца и рассказал, что его питомец может делать долгие перелеты и у него четыре ноги. Кто это?

Попробуй нарисовать такую же фигуру, не отрывая карандаш от бумаги и не проводя одну линию дважды в одном и том же месте.

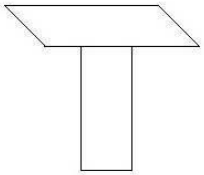

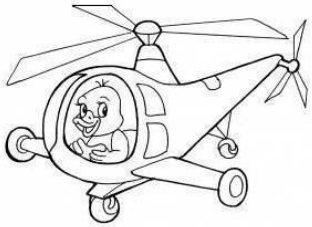

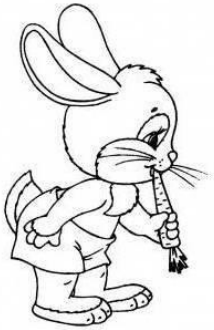

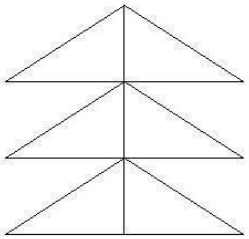

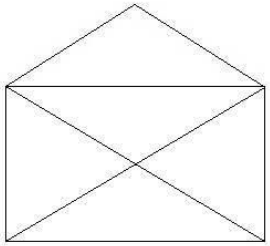

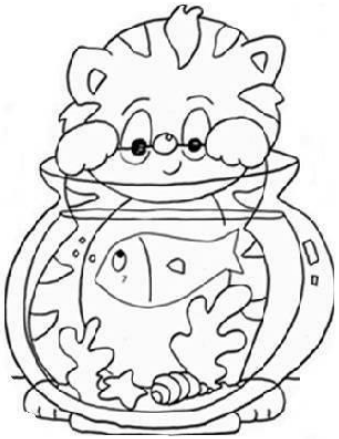

Ответ:

Два арбуза весят столько же, сколько весят 3 дыни. Покажи неиспорченные весы.

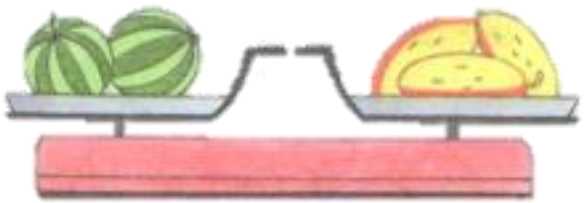

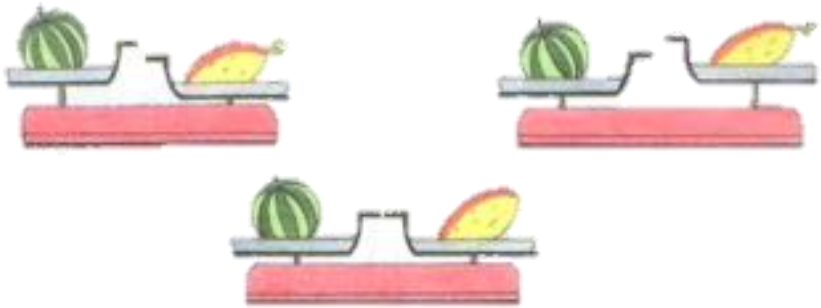

У четырёх сестёр по одному брату. Сколько детей в семье? Запиши ответ.

Ответ: ☐ детей.

4 7 5 8

Какой фигуры не хватает? Найди ее внизу, объясни свой выбор

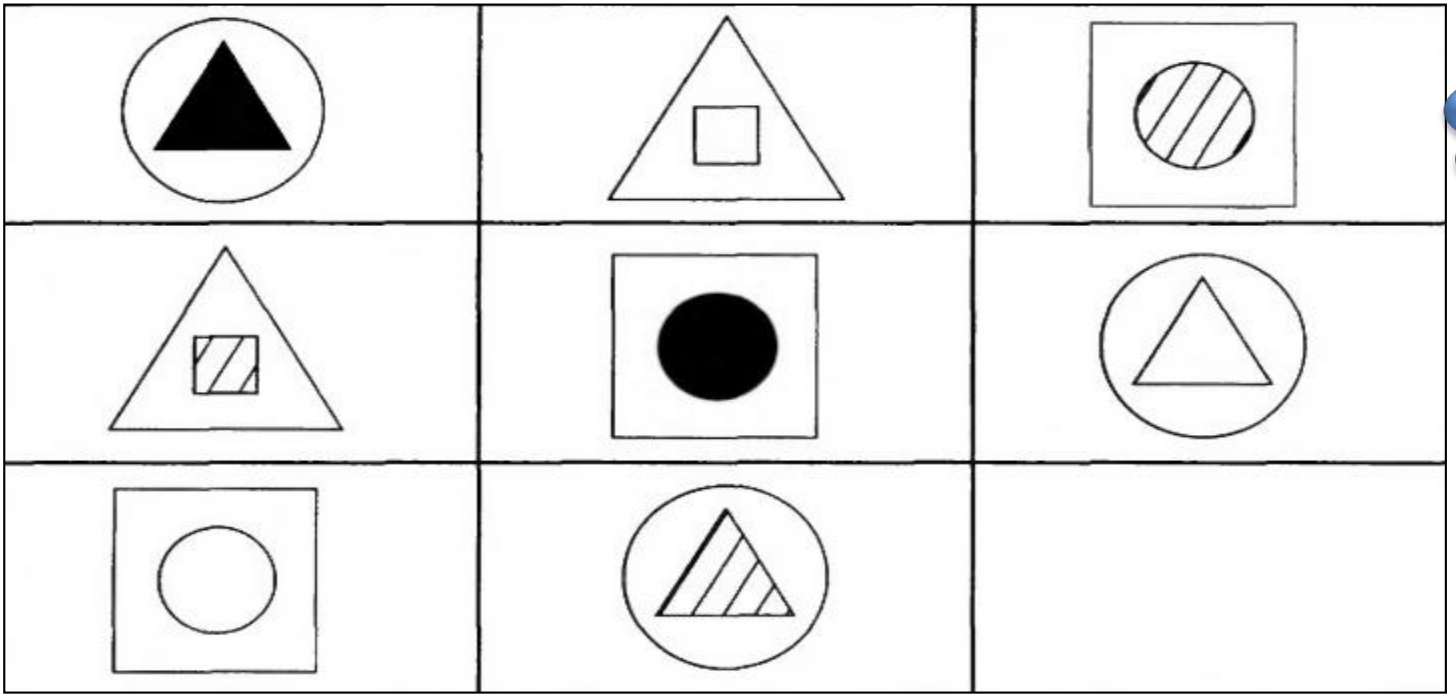

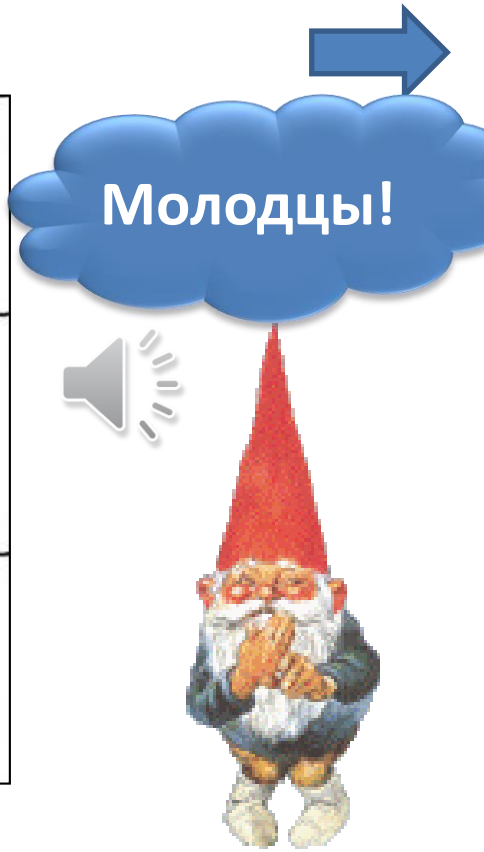

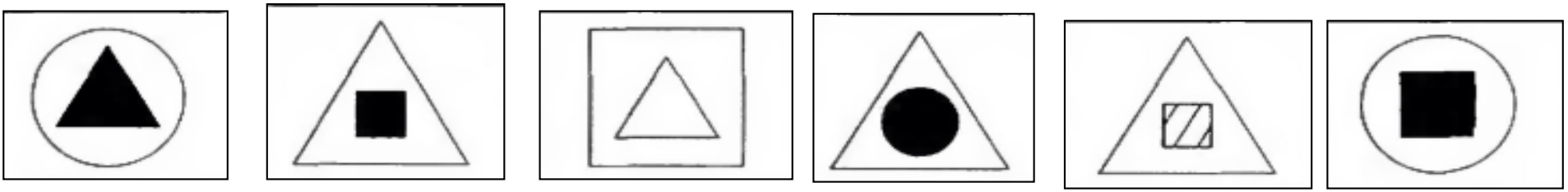

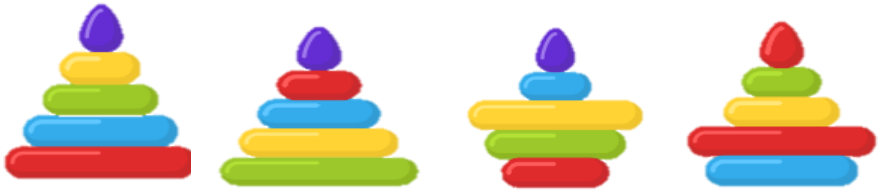

Правдюша смотрит на пирамидки сбоку, а Вруниша сверху, Правдюша говорит, что нижнее кольцо красного цвета, а Вруниша говорит, что видит все кольца. Поставь нужную пирамидку на на столик.

бонус

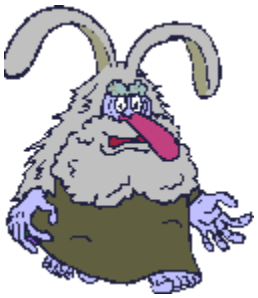

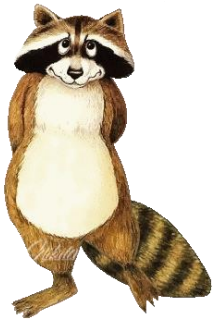

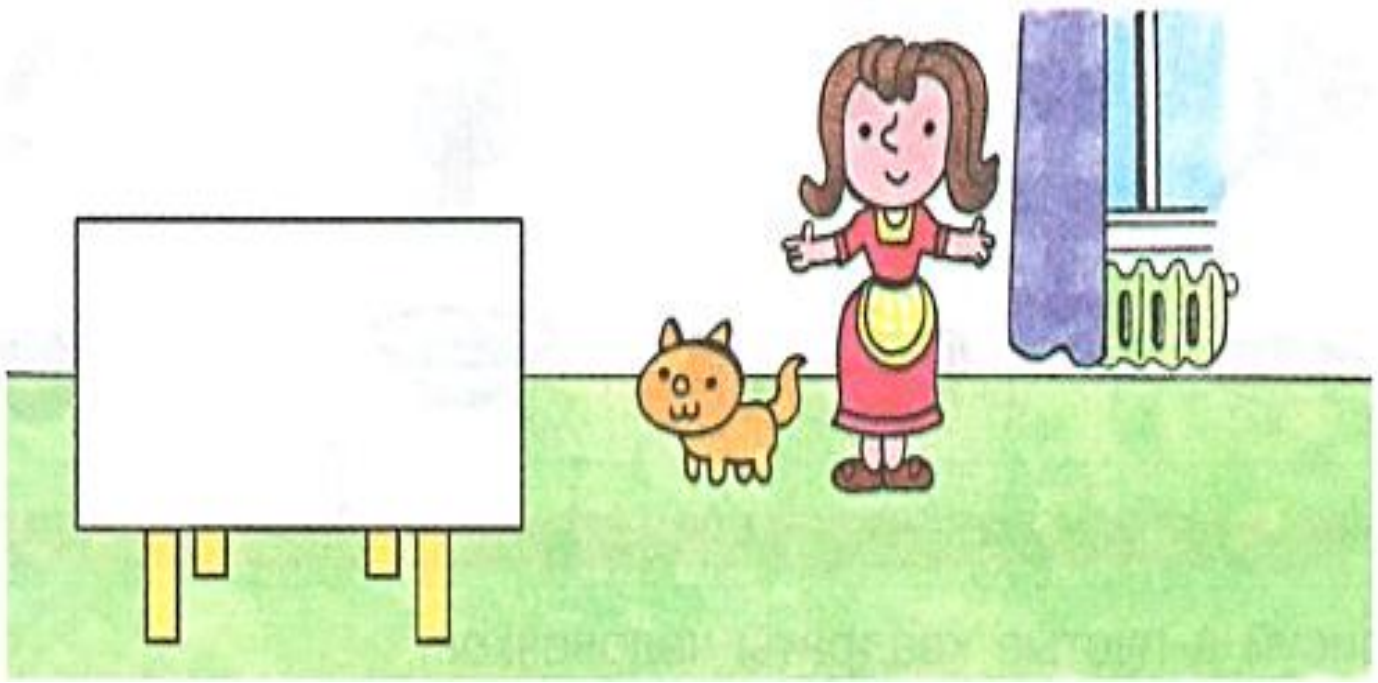

Мама положила на стол 8 яблок по три с каждой стороны. Нарисуй, как она это сделала?

Молодцы!

Представь, что пирамидку собрали полностью. Каким по счету будет оранжевое колечко, если считать сверху вниз?

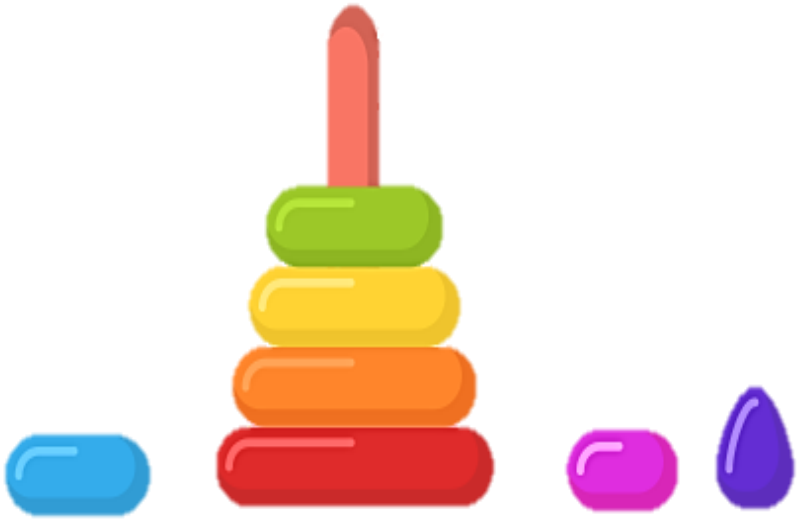

бонус

вторым

третьим

четвертым

пятым

шестым

Какой фигуры не достает? Объясни свой выбор

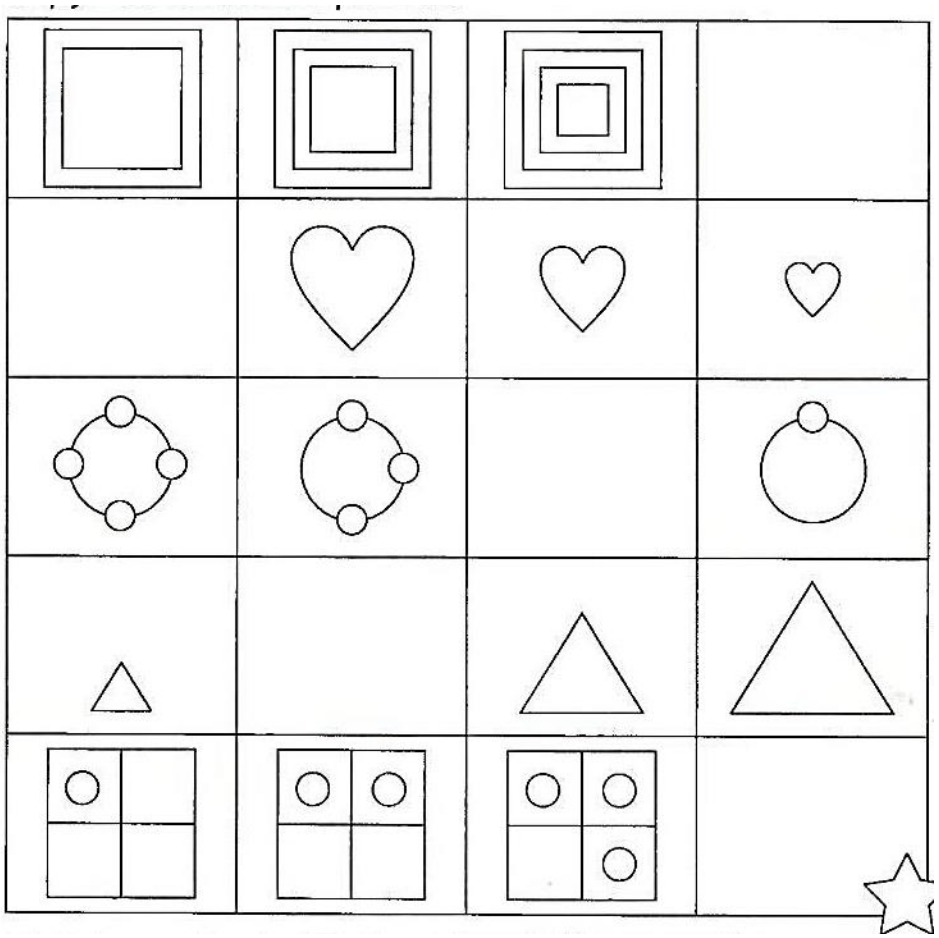

бонус

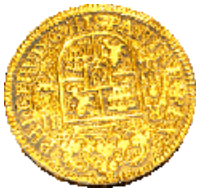

У квадратного стола отпилили один угол по прямой линии . Сколько теперь углов у стола?

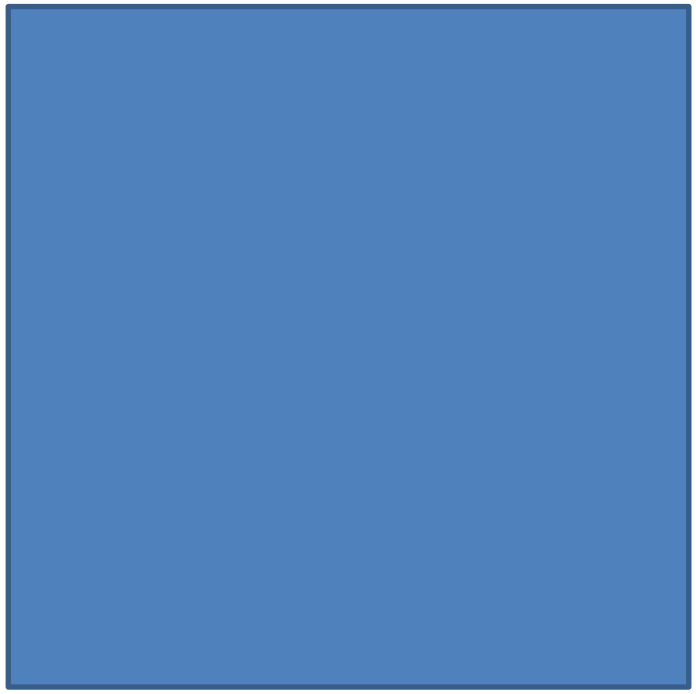

Вруниша говорит, что нужно выбрать предмет деревянный и тяжелый, а Правдюша говорит, чтобы вы все сделали наоборот.

бонус

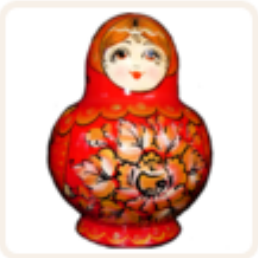

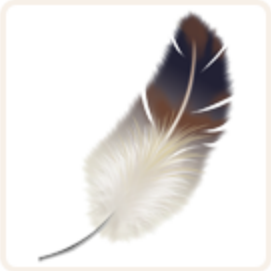

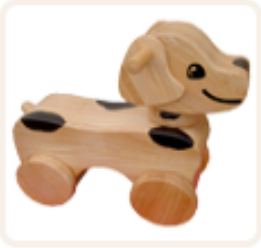

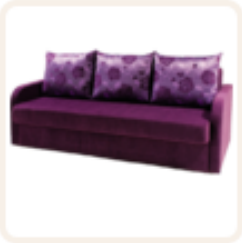

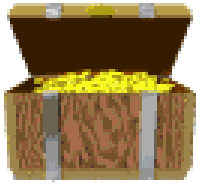

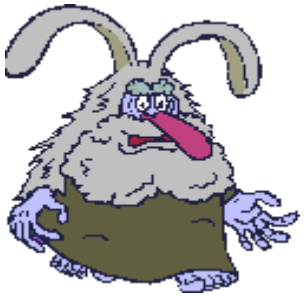

Задачкин дом

В коробке лежали елочные украшения. Когда в коробку положили еще 3 игрушки их стало 10. Сколько игрушек было в коробке сначала

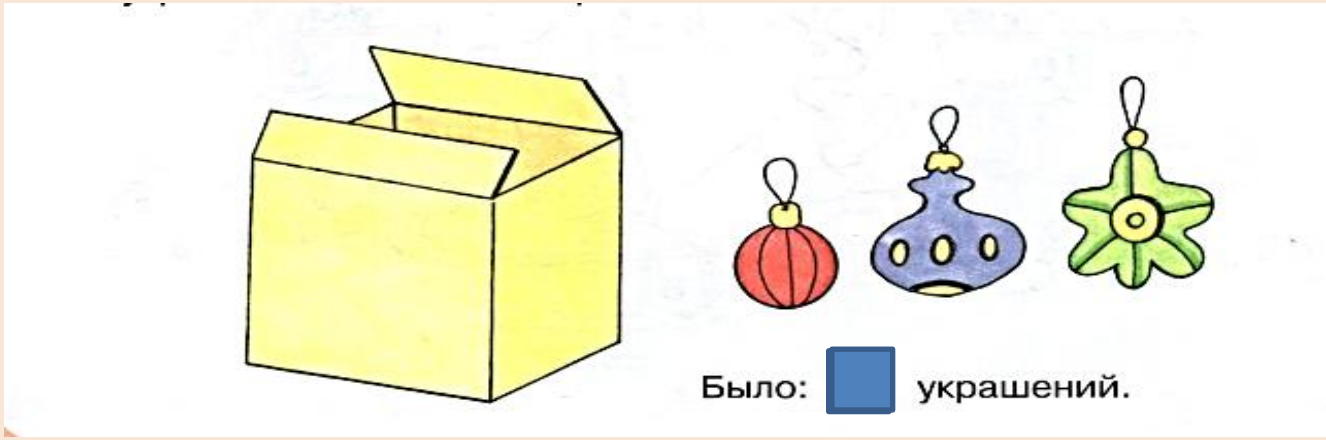

Раскрась флажки так, чтобы между желтым и синим был зеленый, а справа от синего-красный

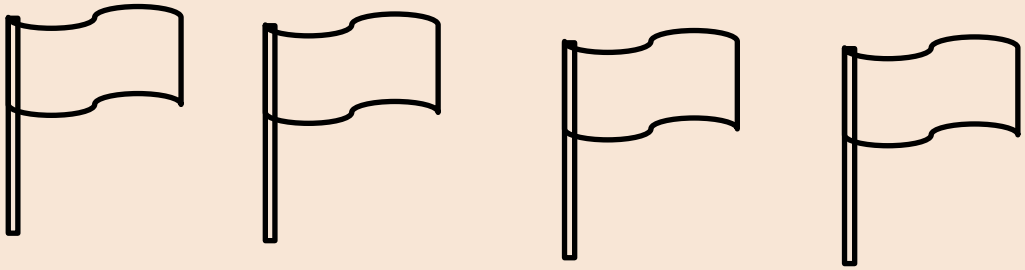

УРА! ПОЛУЧИЛОСЬ

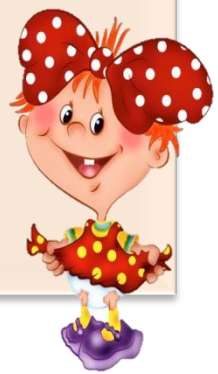

Какой из предметов подходит под описание всех логических кругов?

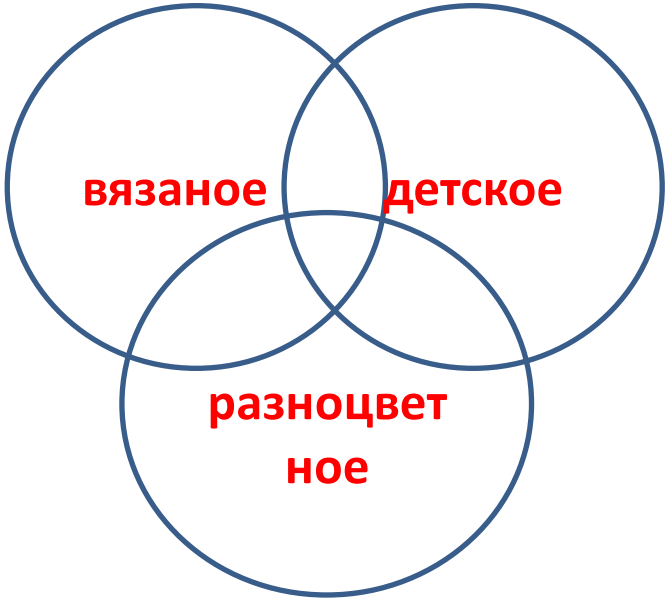

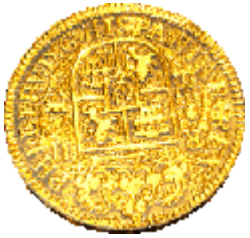

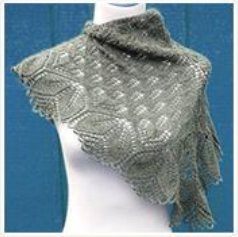

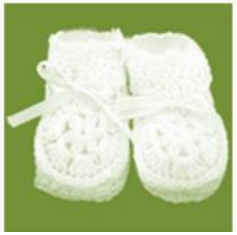

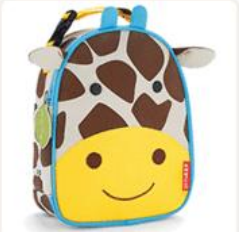

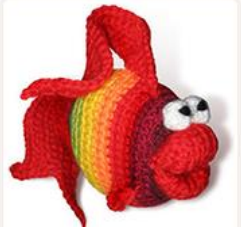

Найди вырезанную часть коврика.

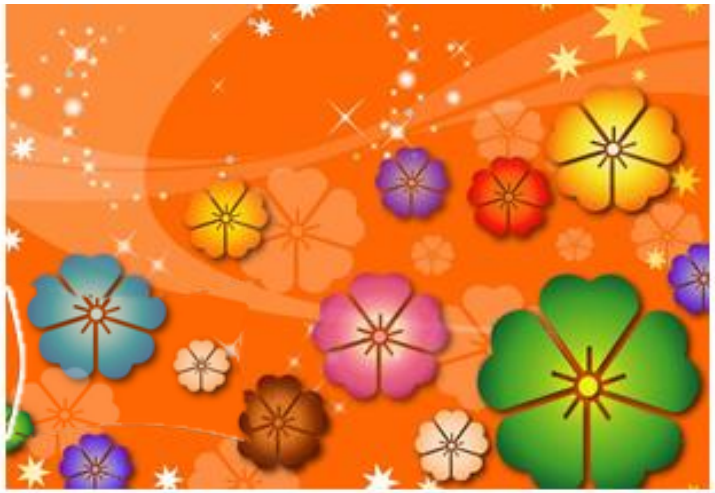

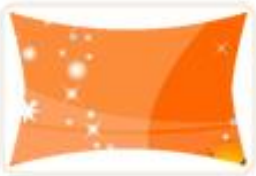

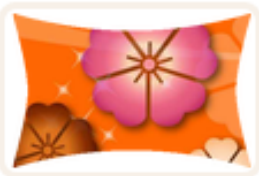

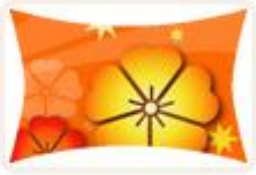

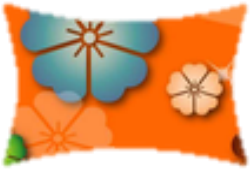

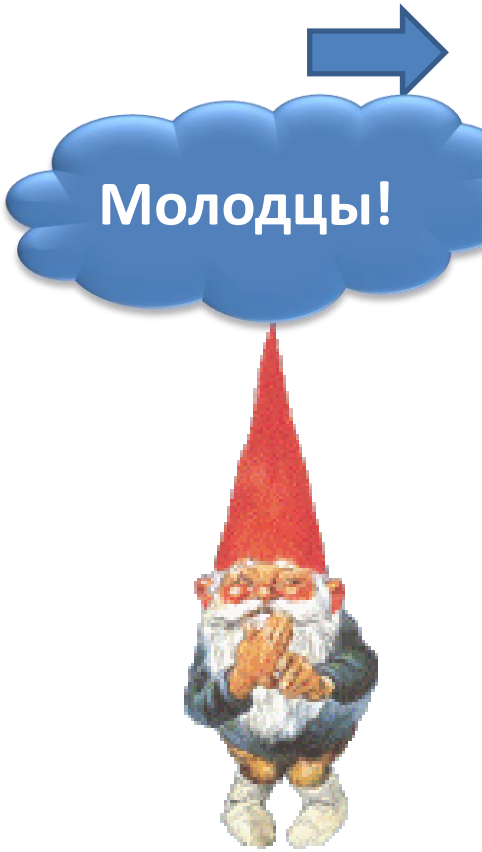

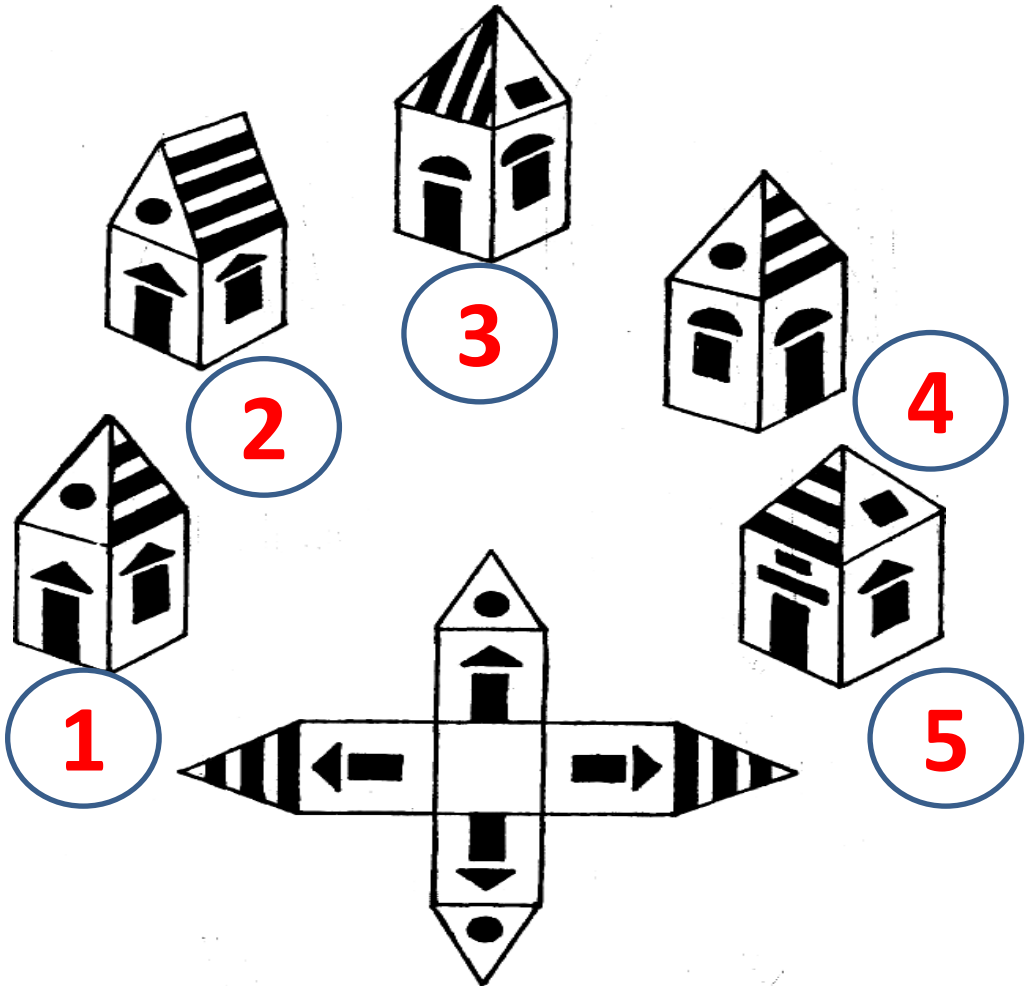

Какой домик получится из этой развертки?
Объясни свой выбор.