


КОСМИЧЕСКАЯ МАТЕМАТИКА



В тетради представлены задания по математике по теме недели Космос:




- На развитие логики.
- Развитие мышление.
- Развитие навыков устного счета.
- Определение направлений вправо, вверх, вниз, влево.
- Нахождение тени фигуры..
- Соотношение цвета и формы.
- Лабиринты.
- Задания на внимательность.


Блок заданий рассчитан для детей от 3 до 6 лет.




Задание «Найди тень»



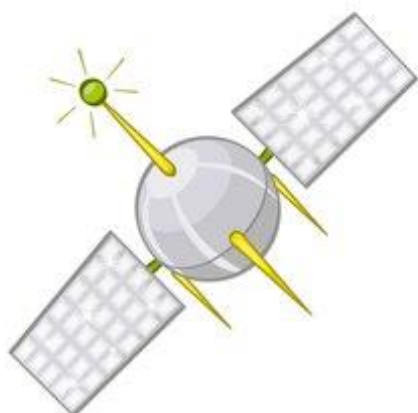
Ребенок должен не только самостоятельно определить тень предмета. Но и объяснить причин своего выбора. Доказать почему не подходят остальные предметы. Можно попросить ребенка дать описание и действия этого предмета, если такие имеются.




















Задание «Найди такой же предмет»

В этом задании два варианта выполнения.

- 1) Найти такой же предмет как в рамке и обвести его или показать.
- 2) Посмотреть на изображение в рамке, закрыть его рукой и по памяти показать.




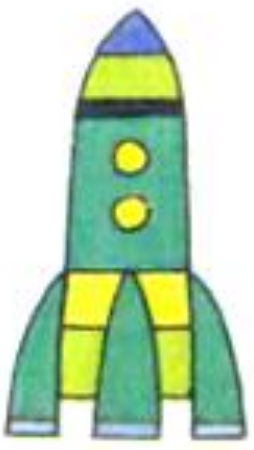
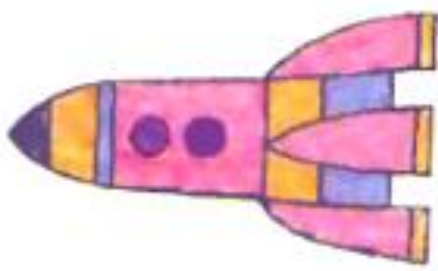

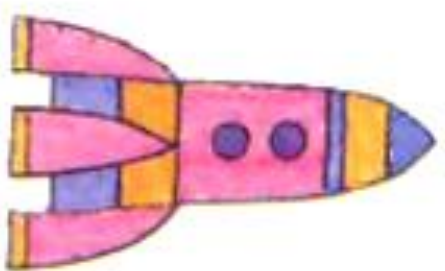
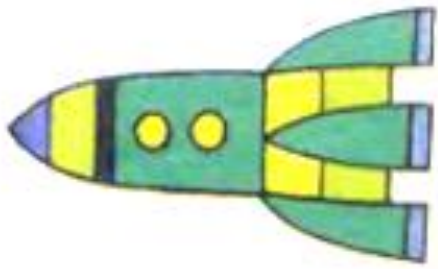

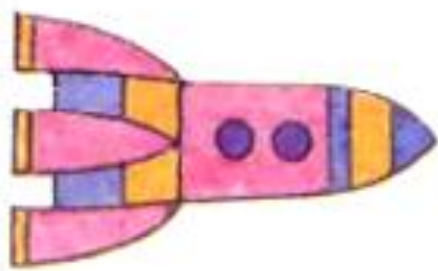







Задание «Направление»


В этом задании ребенок должен определить в каком направлении движутся ракеты, показать их. И сосчитать.






Задание «Соотношение числа и цифры»

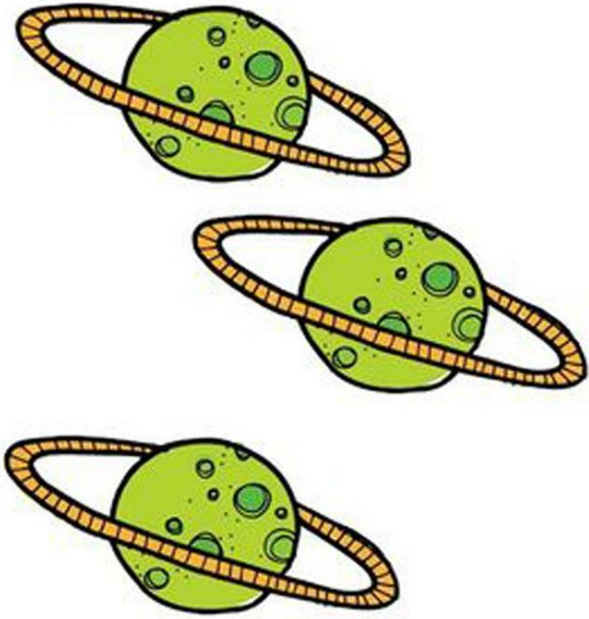
В этом задании нужно сосчитать количество предметов и показать цифру обозначающие число предметов.




3	2	1
---	---	---



4	3	2
---	---	---



3	5	4
---	---	---



5	4	6
---	---	---




8

6

10

7

9



3

5

4

1

2



8

6

10

7


9



5 8 1



10 6 2



7 4 1




5 2 4



10 8 6


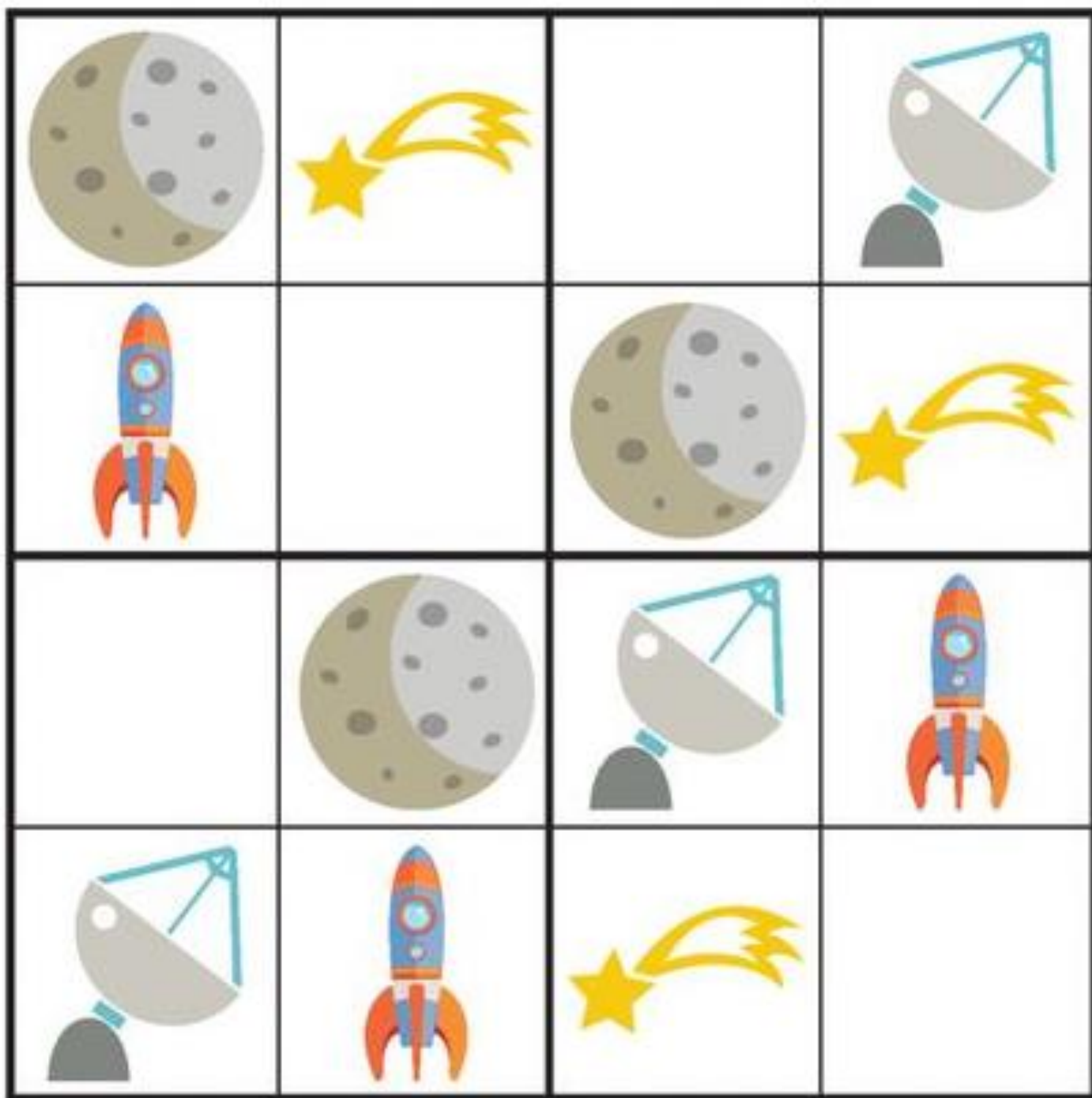




Найди одинаковые ракеты и соедини их

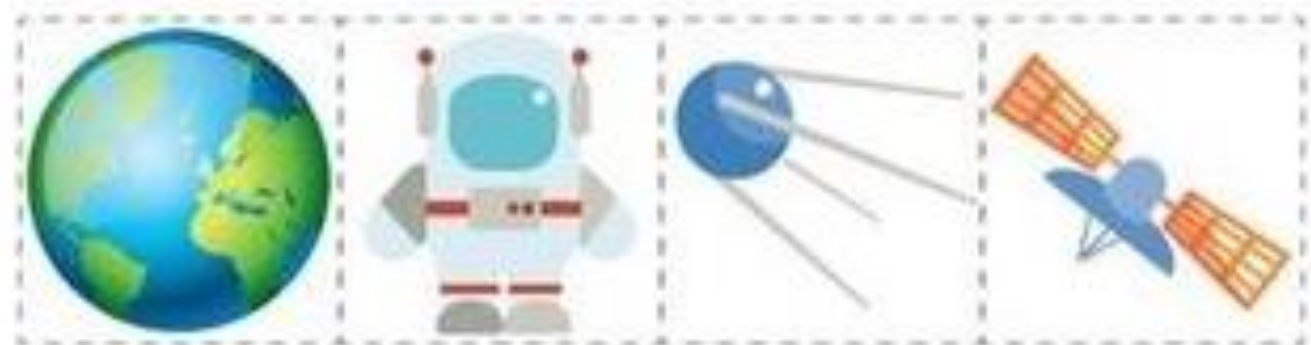
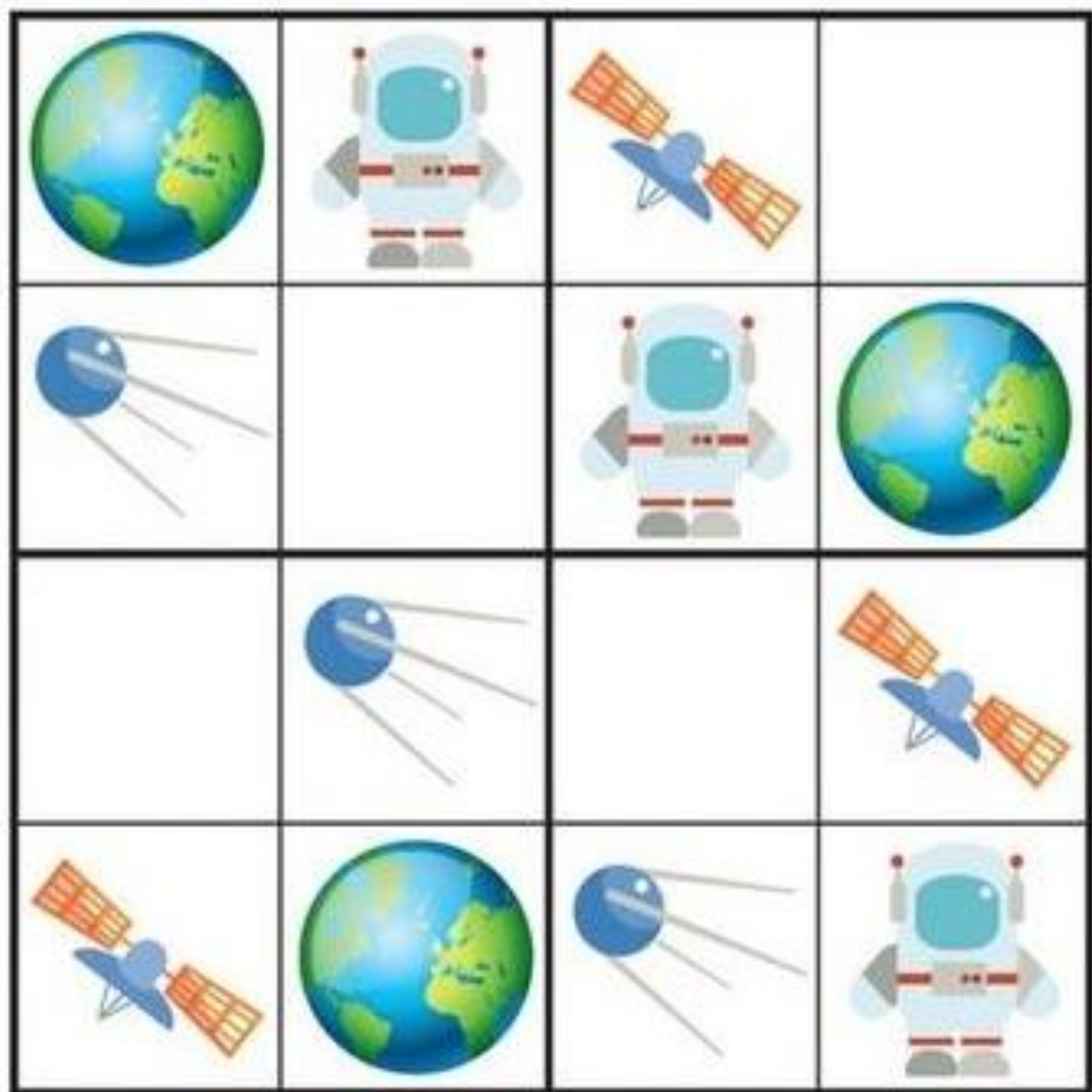


Задание «4 неизвестный »

Задание на внимательность и логику. Показать предмет которого не хватает в ряду.








Задание «Найти лишнюю фигуру»







Задание «Фрагмент ракеты»



1



2



3



4



5



