Помоги гномику добраться в Замок математики.

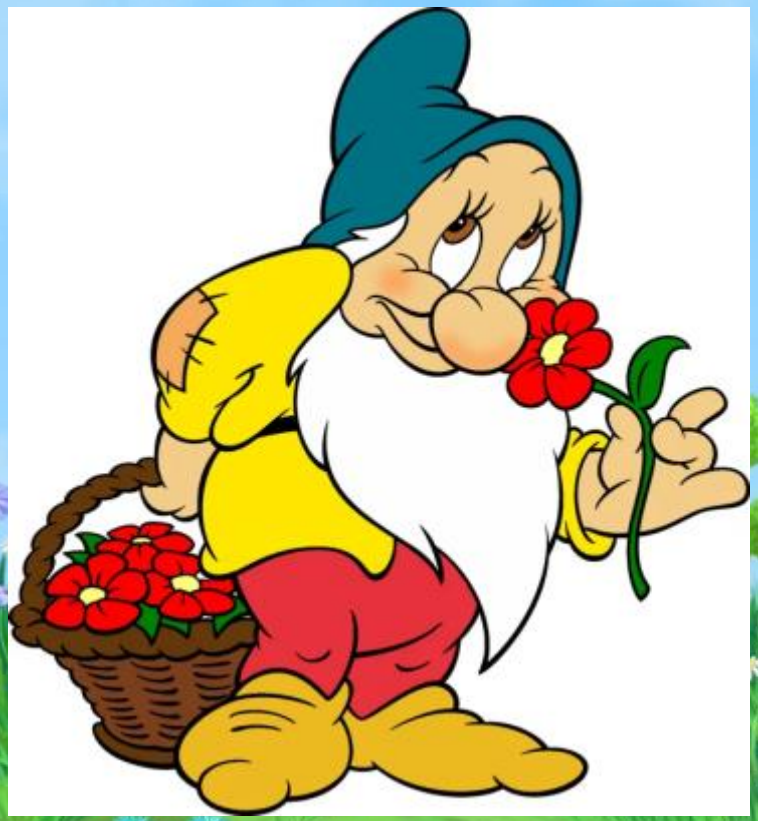

Для этого тебе нужно пройти все задания

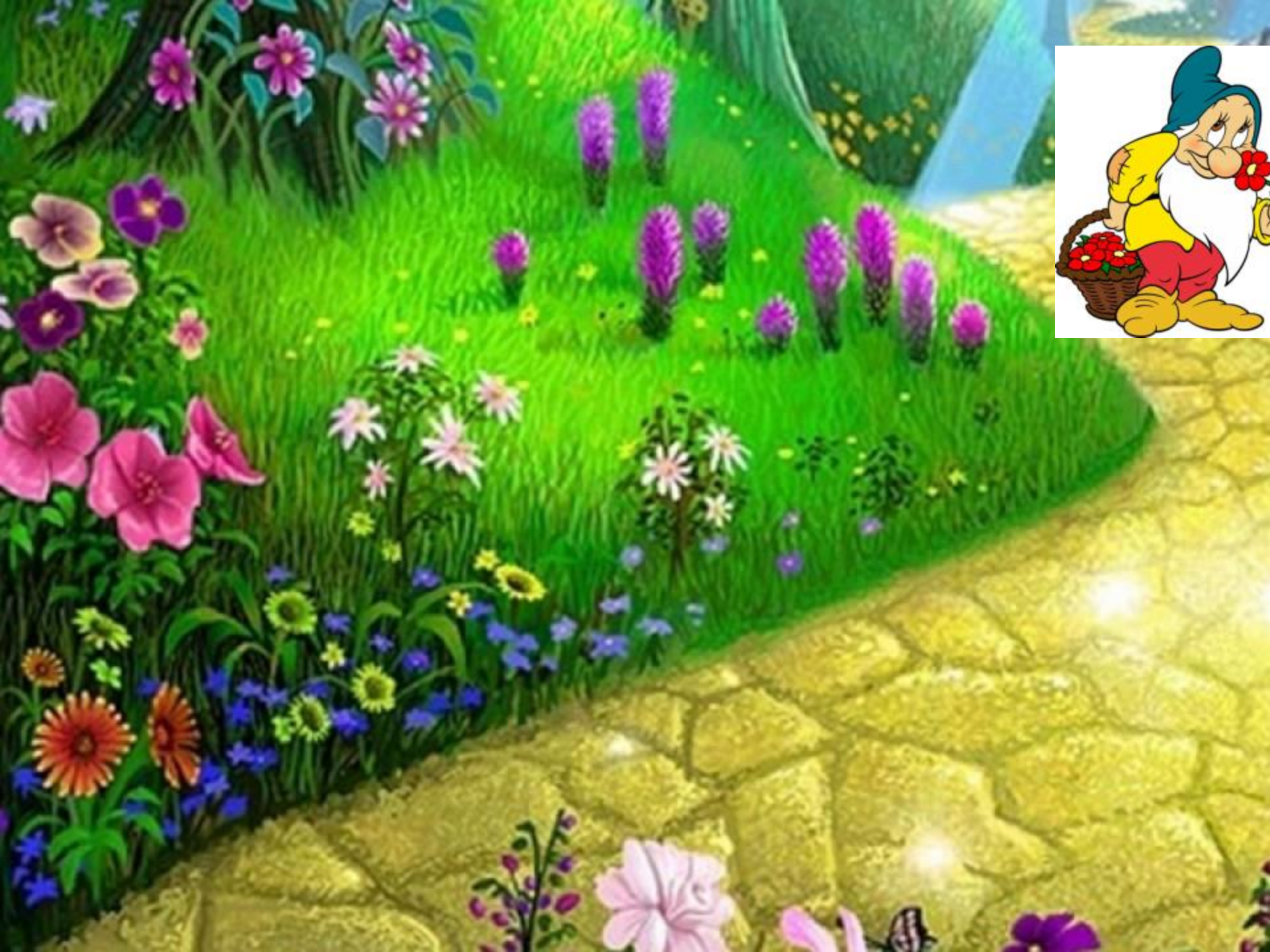

Сколько времени показывают волшебные часы?

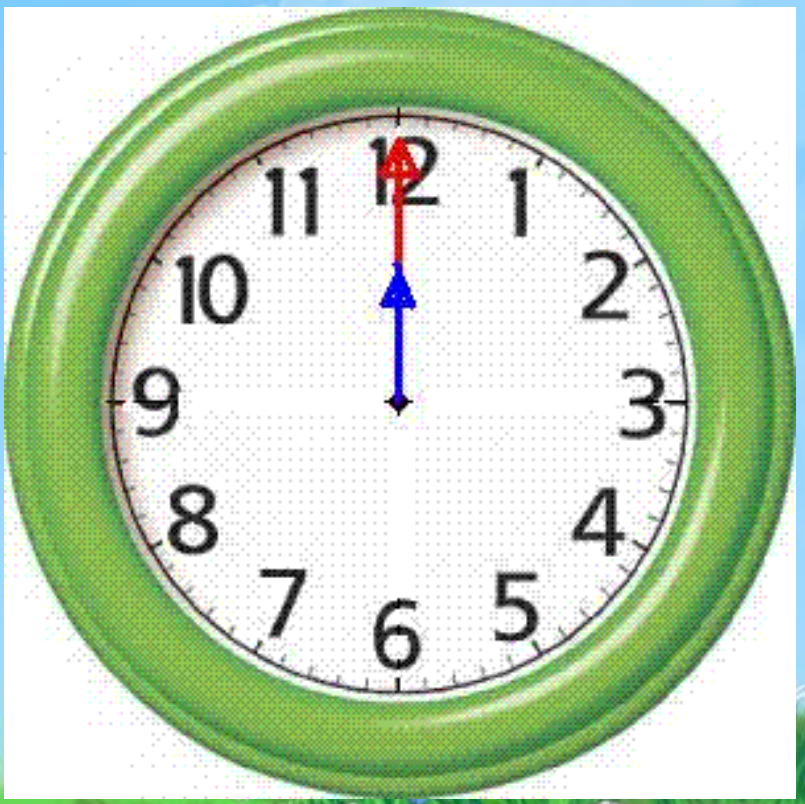

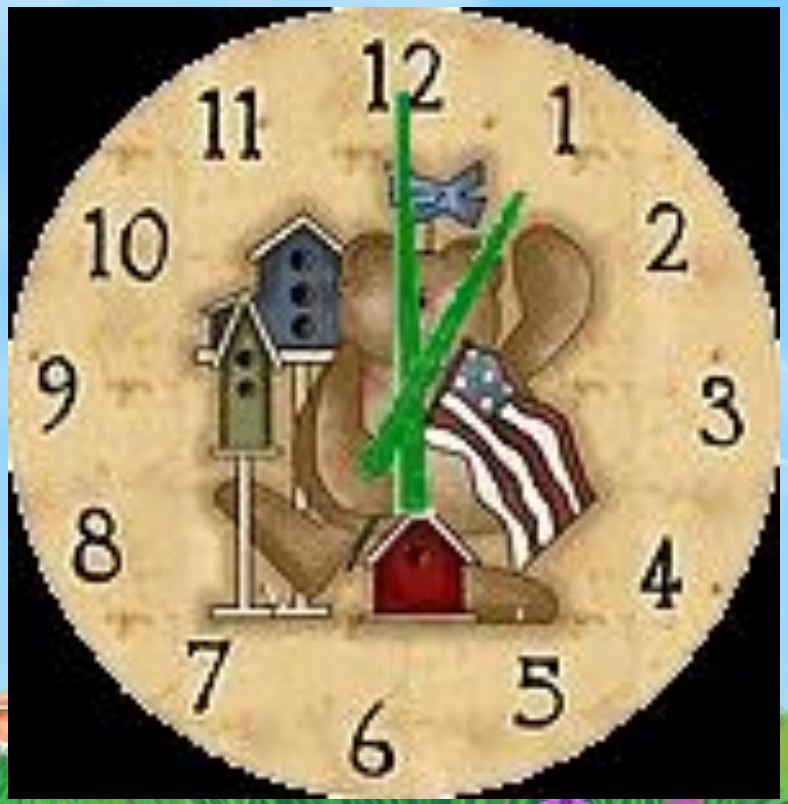

Посчитай все вагоны волшебного поезда.

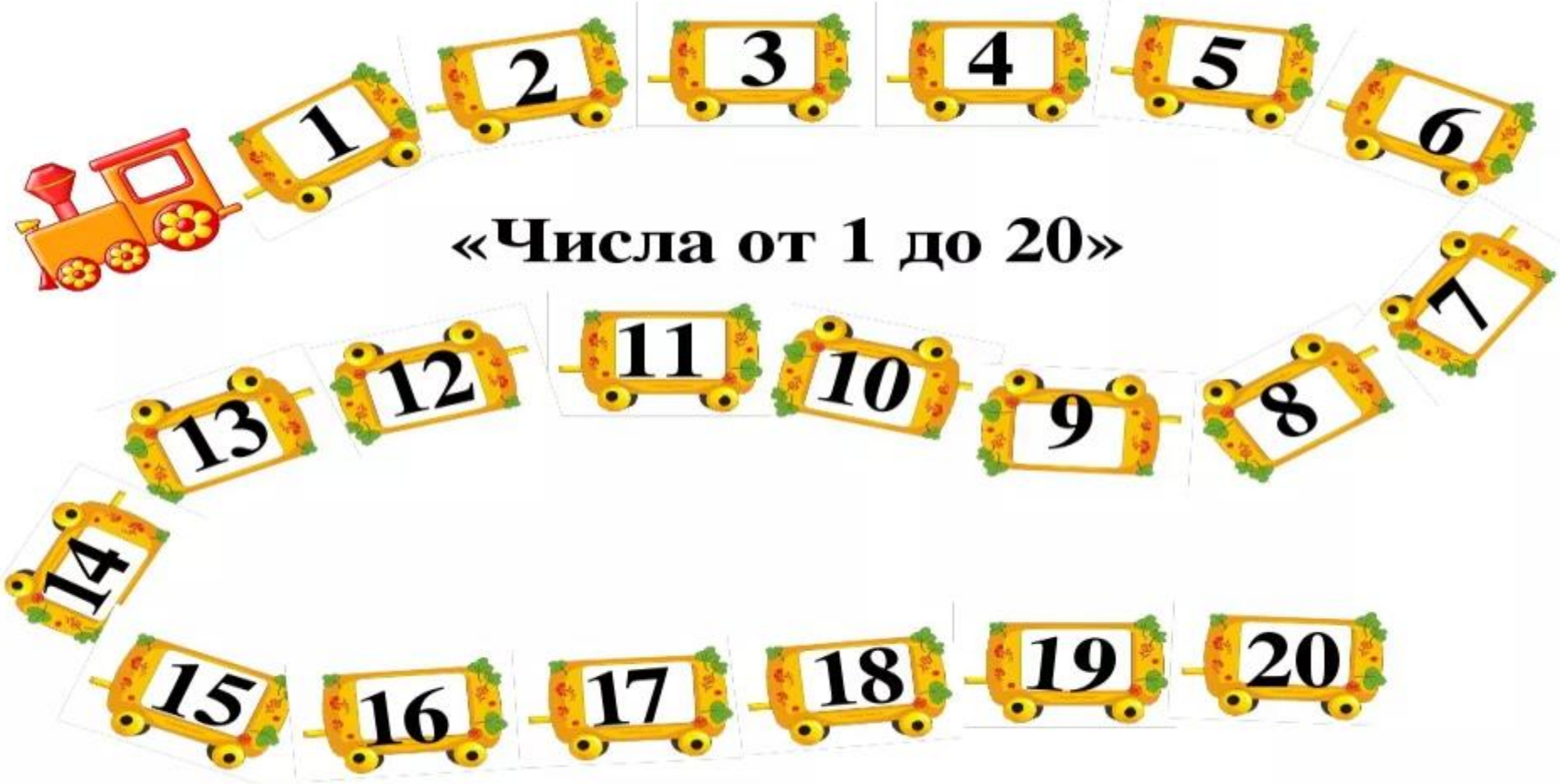

Считая по порядку, найди все числа от 1 до 25

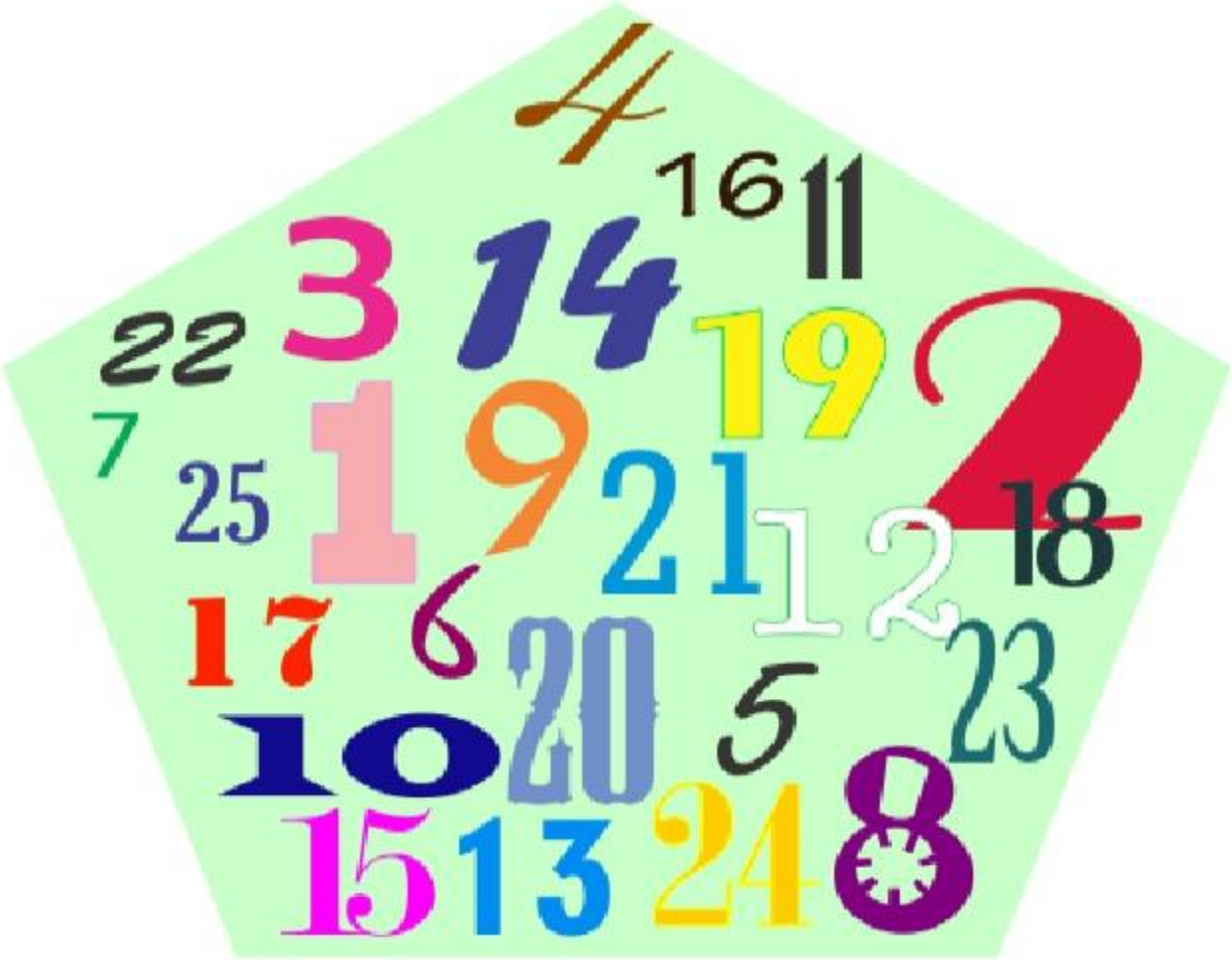

Какая фигура называется прямоугольник?

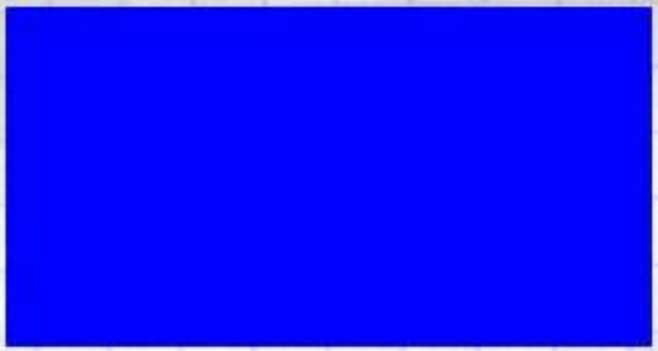

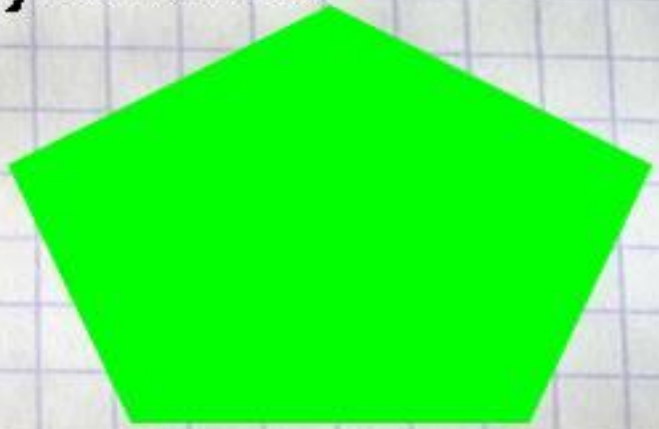

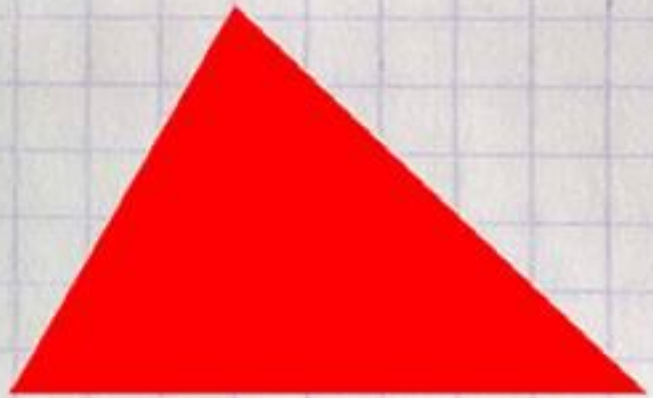

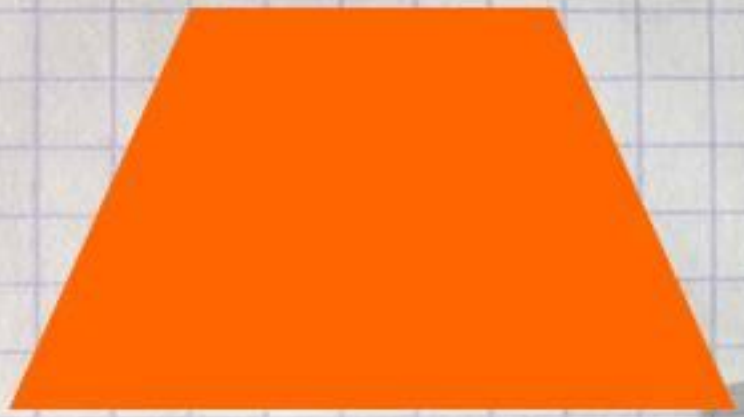

Найди и сосчитай геометрические фигуры

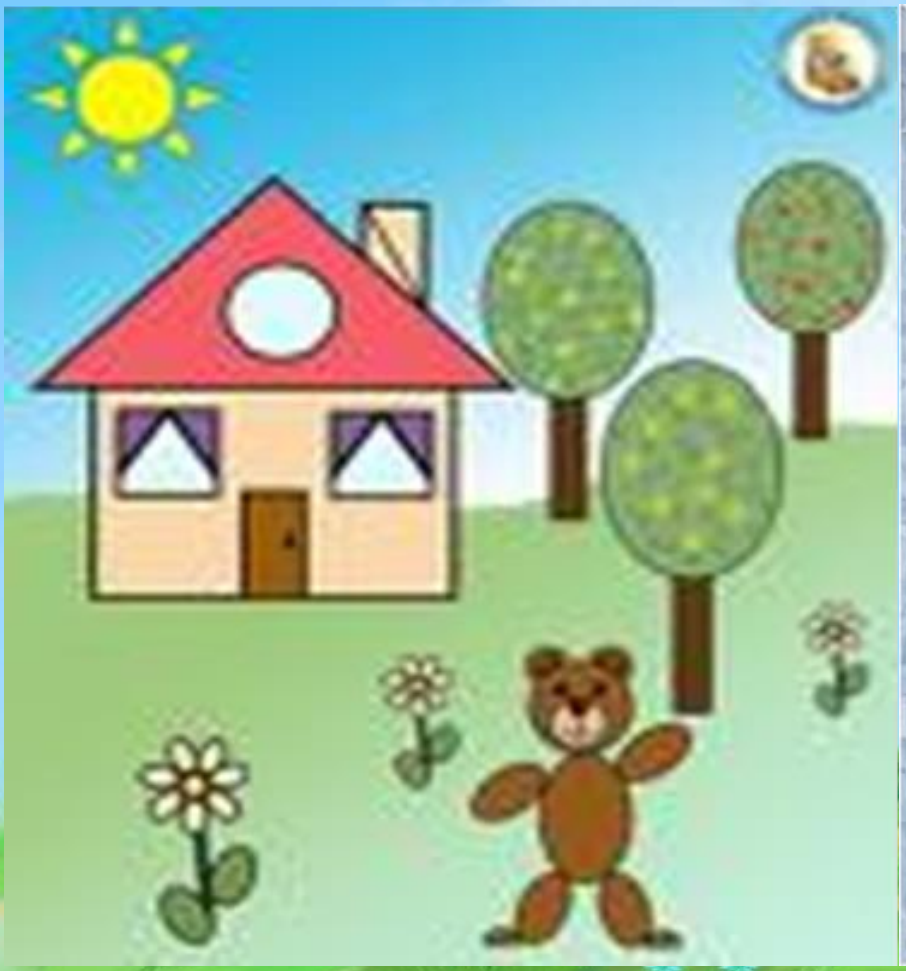

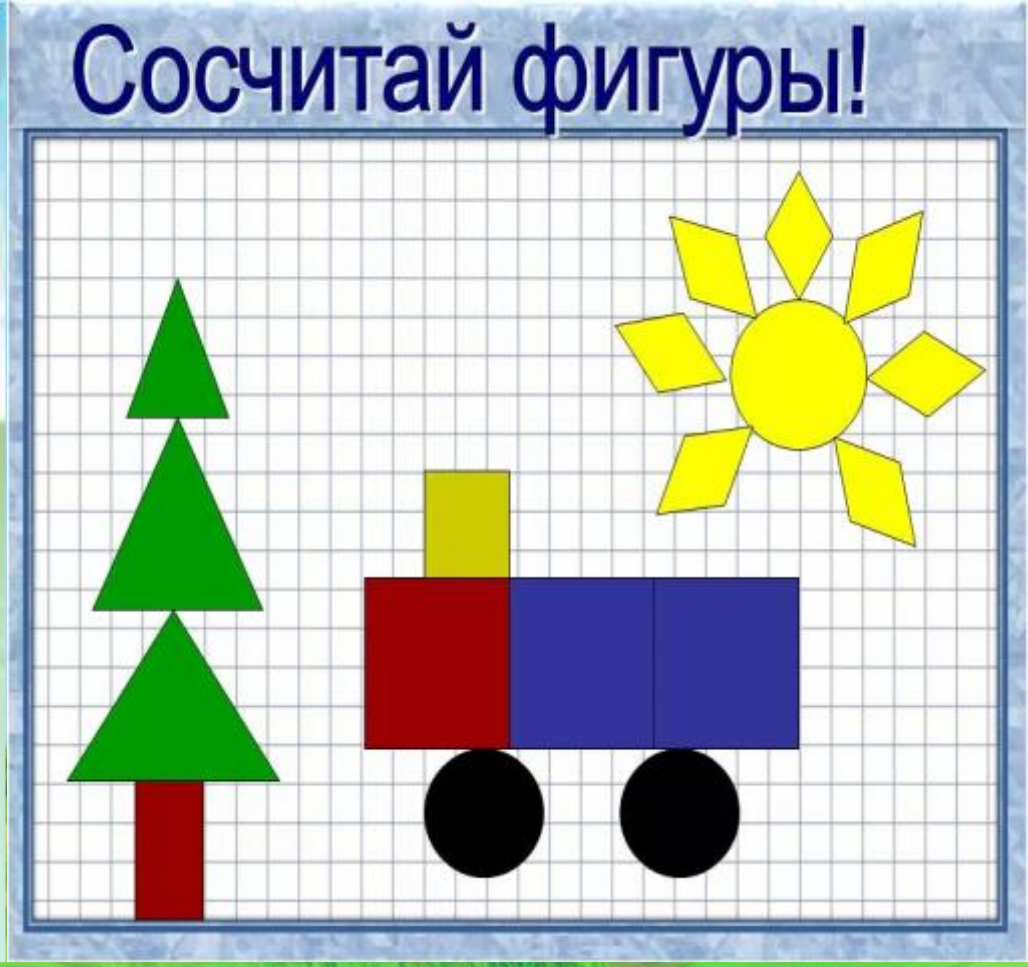

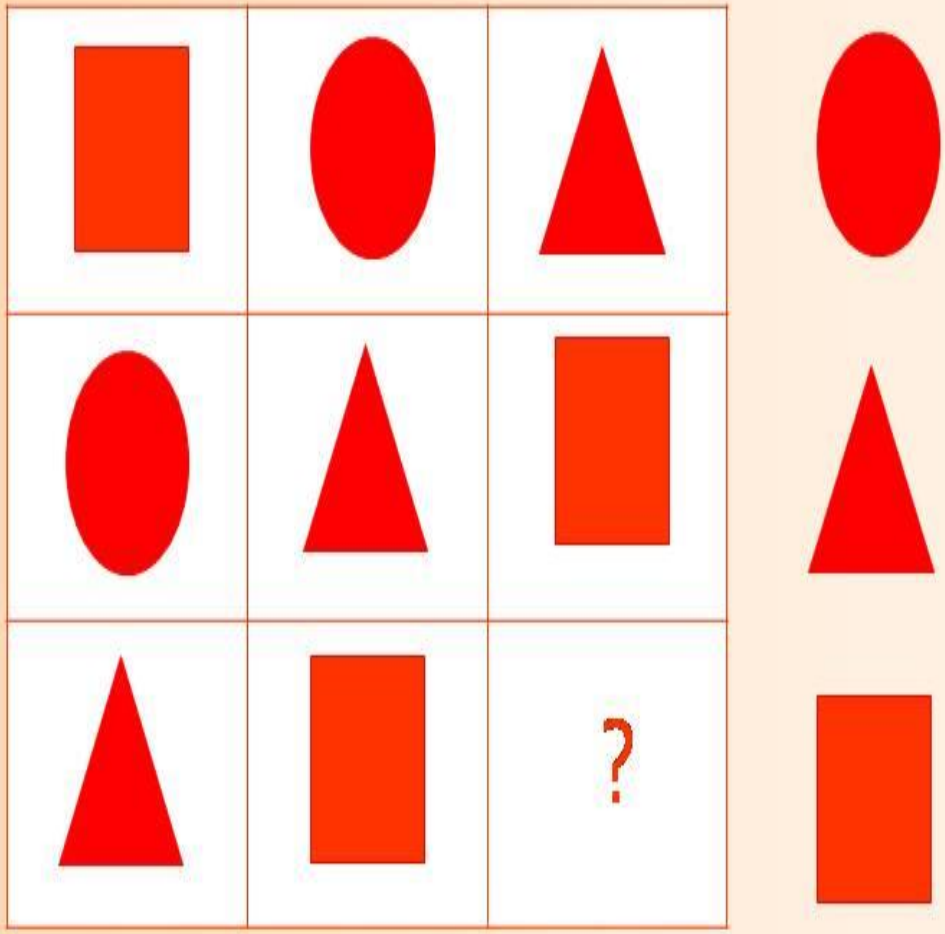

Подумай хорошенько, какой фигуры не хватает?

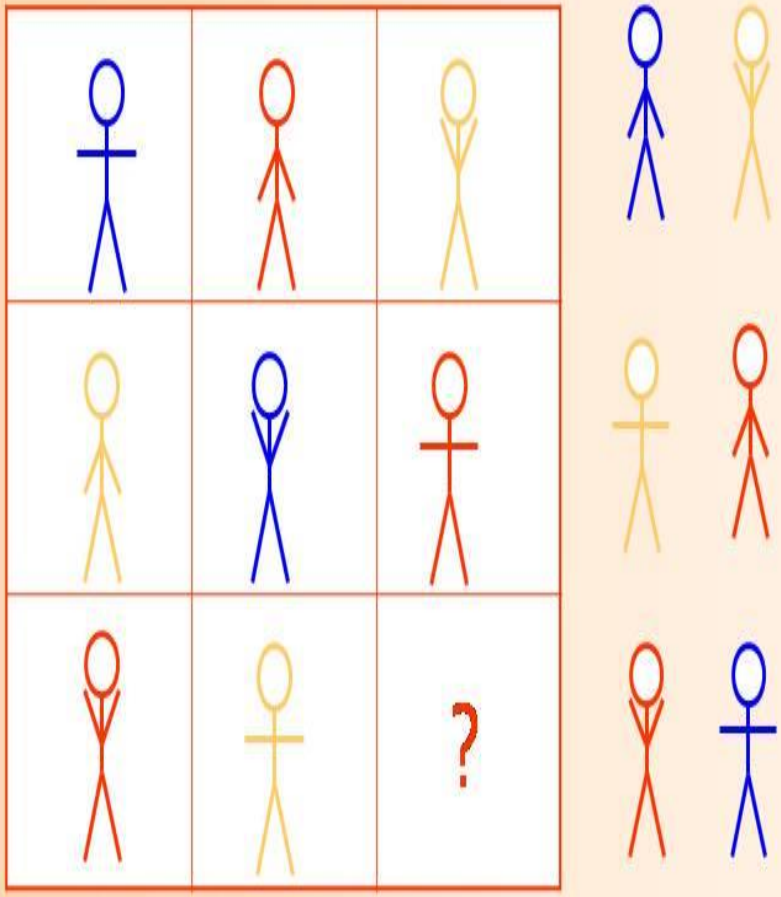

Какого человечка нужно поставить вместо знака вопрос?

Найди соседей.

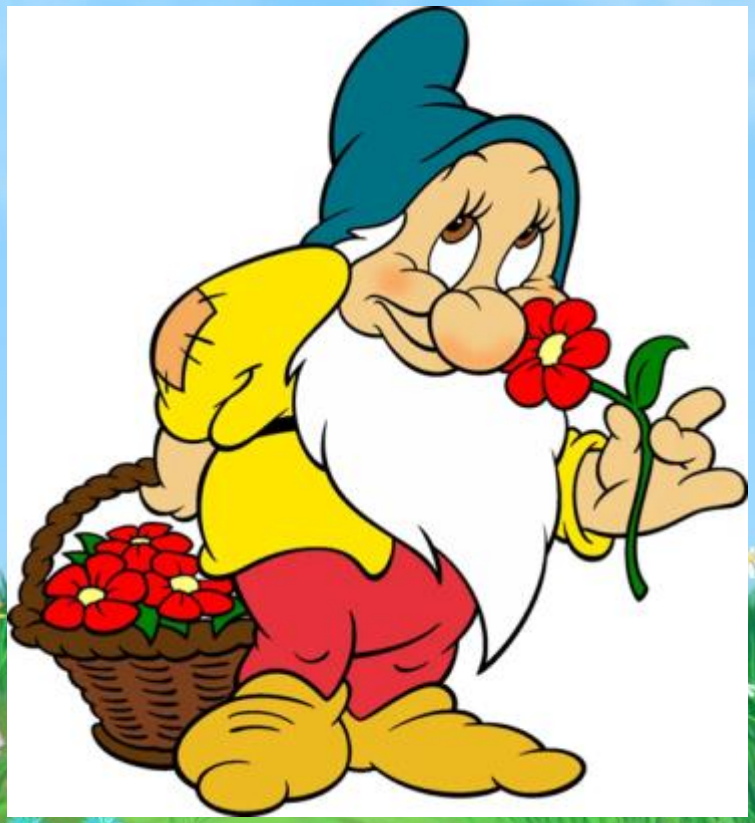

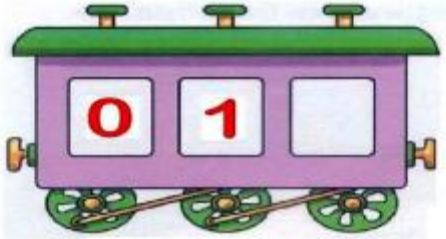
0 1

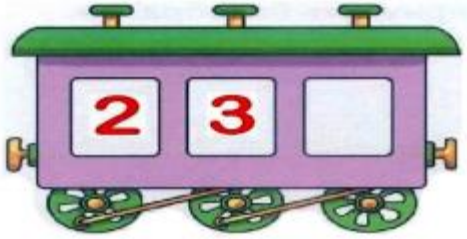
2 3

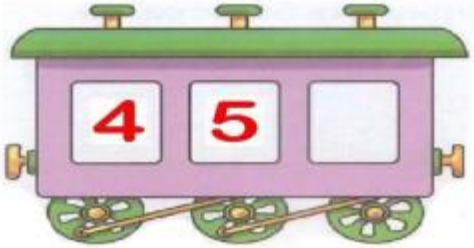
4 5

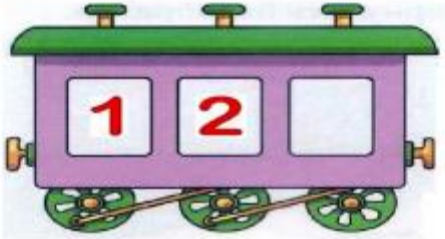
1 2

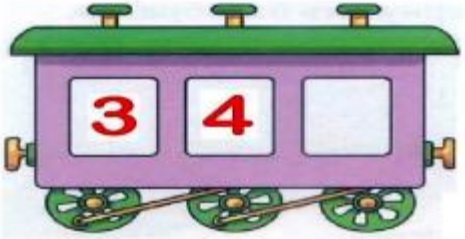
3 4

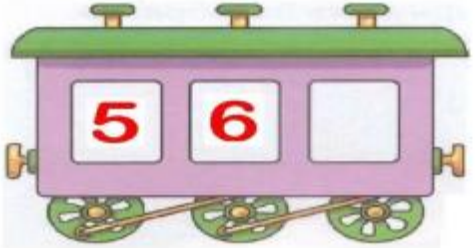
5 6

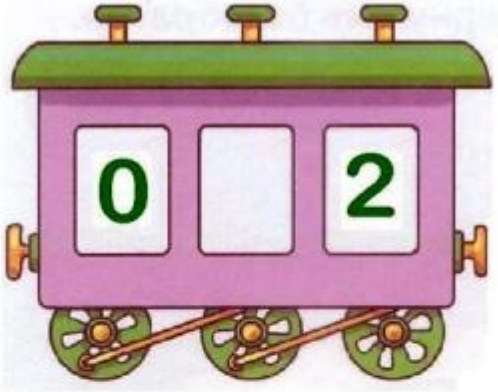
0 2

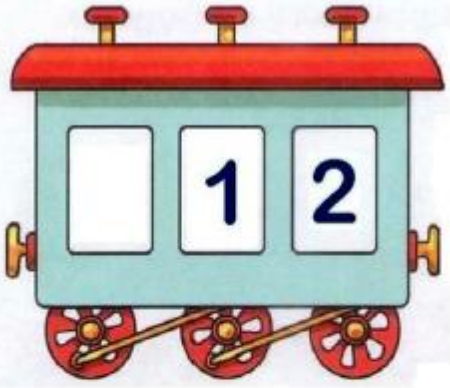
1 2

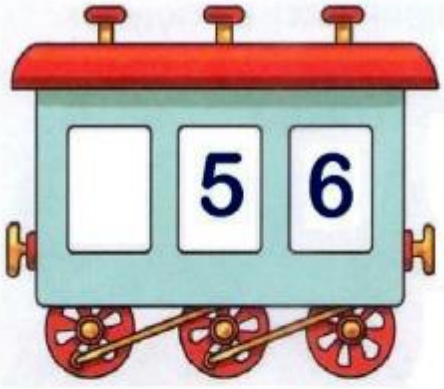
5 6

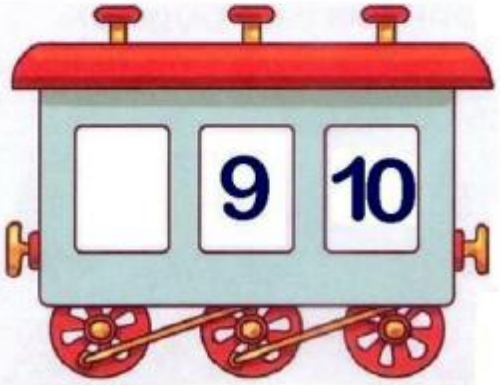
9 10

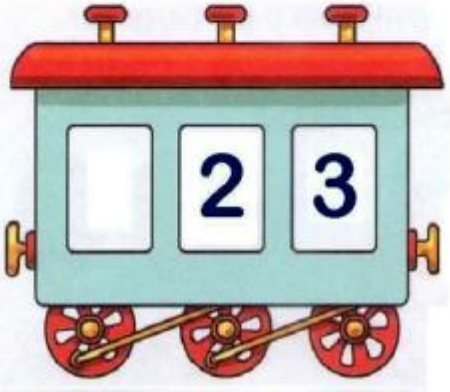
2 3

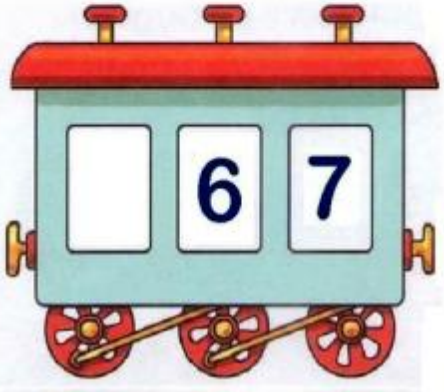
6 7

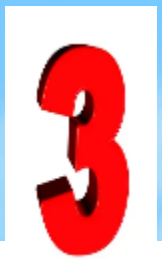

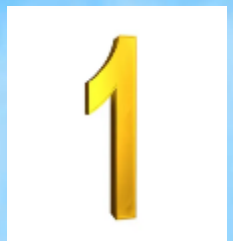

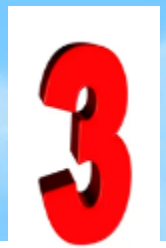

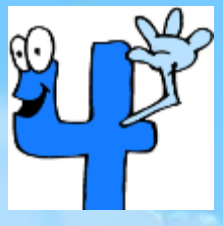

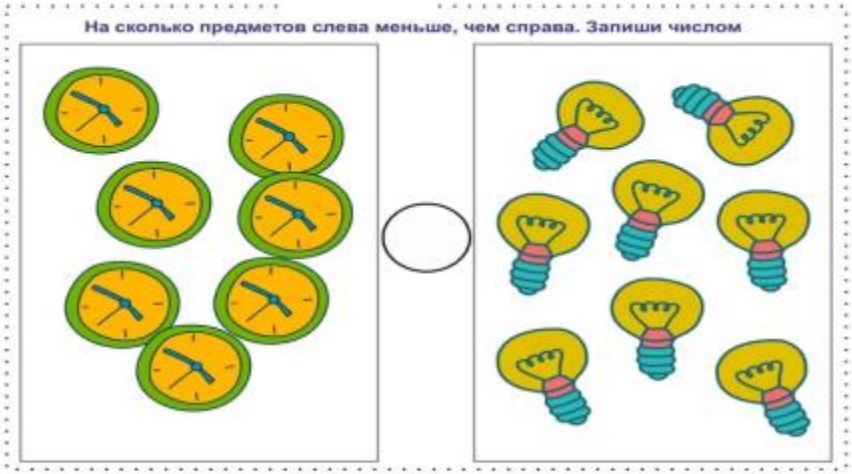

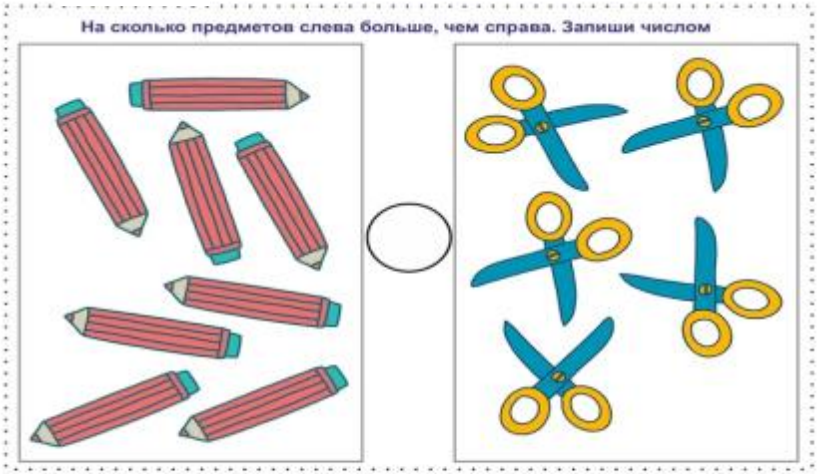

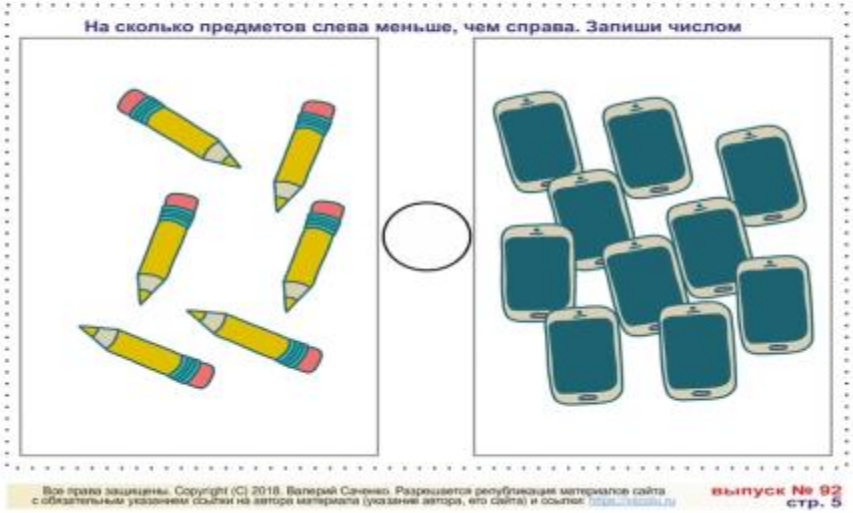

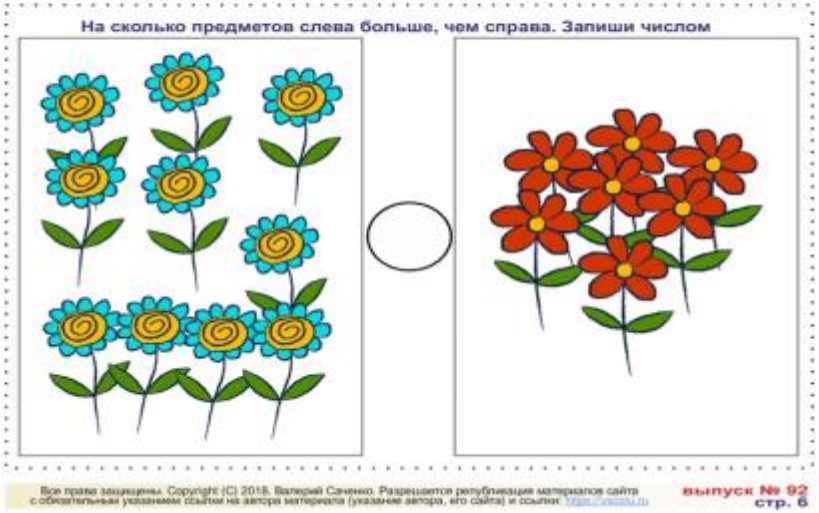

Посчитай и поставь число на сколько предметов слева больше, чем справа?

Почтальону Печкину нужно доставить открытки с поздравлениями. Только вот незадача: на некоторых домах нет номеров🏠 Помоги ему определить пропавшие номера и доставить письмо по адресу.

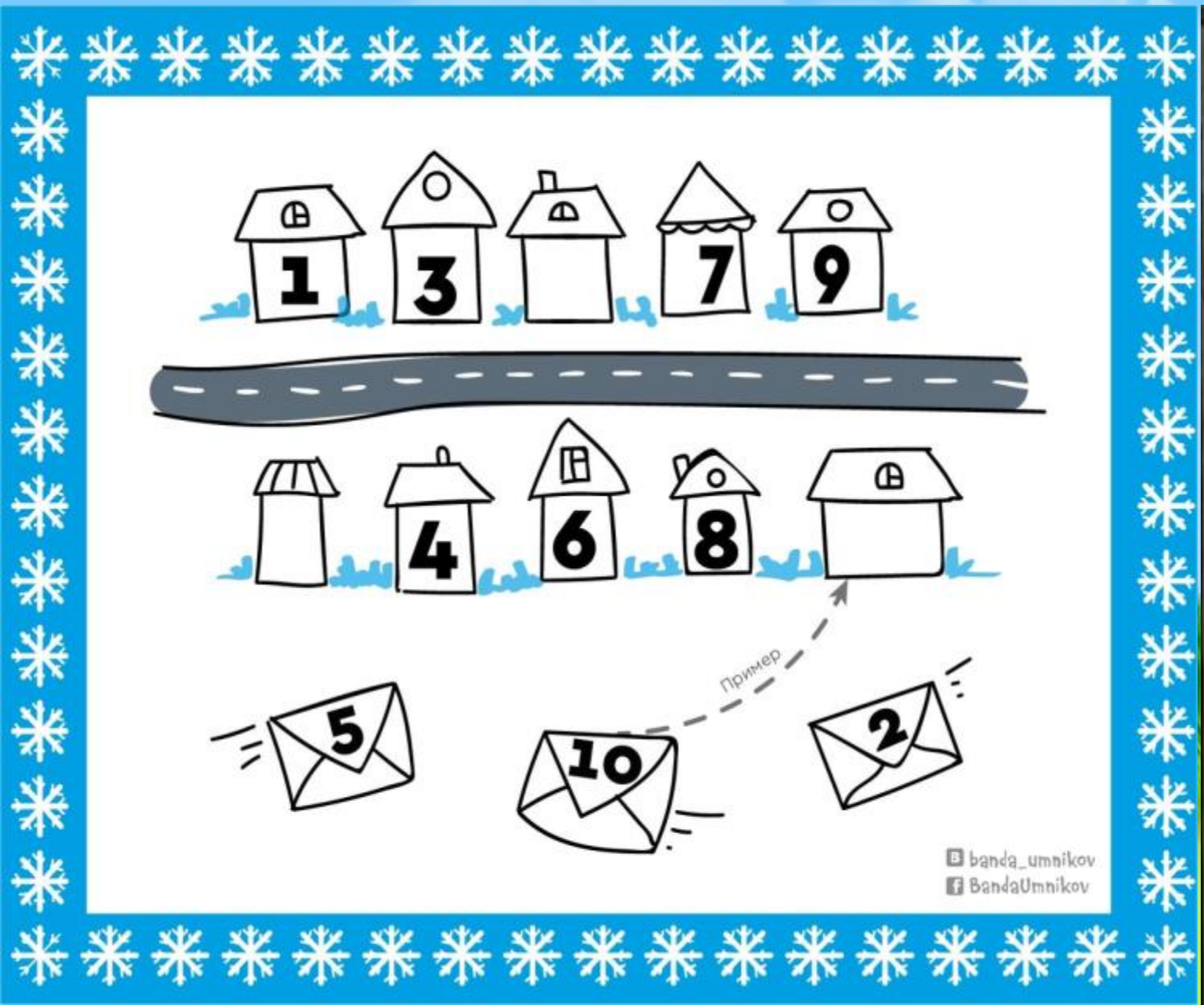

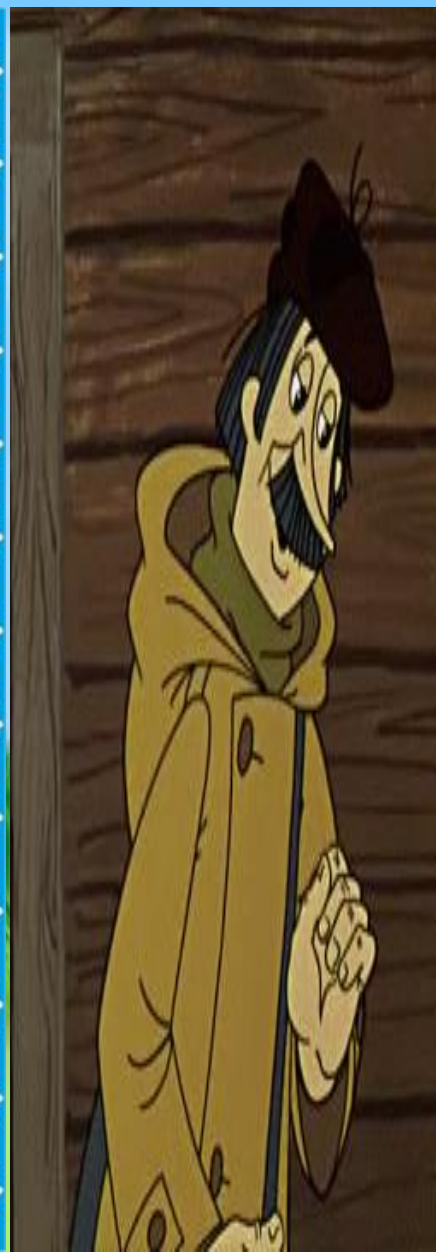

Найди и назови заблудившуюся цифру , которая отличается от других.

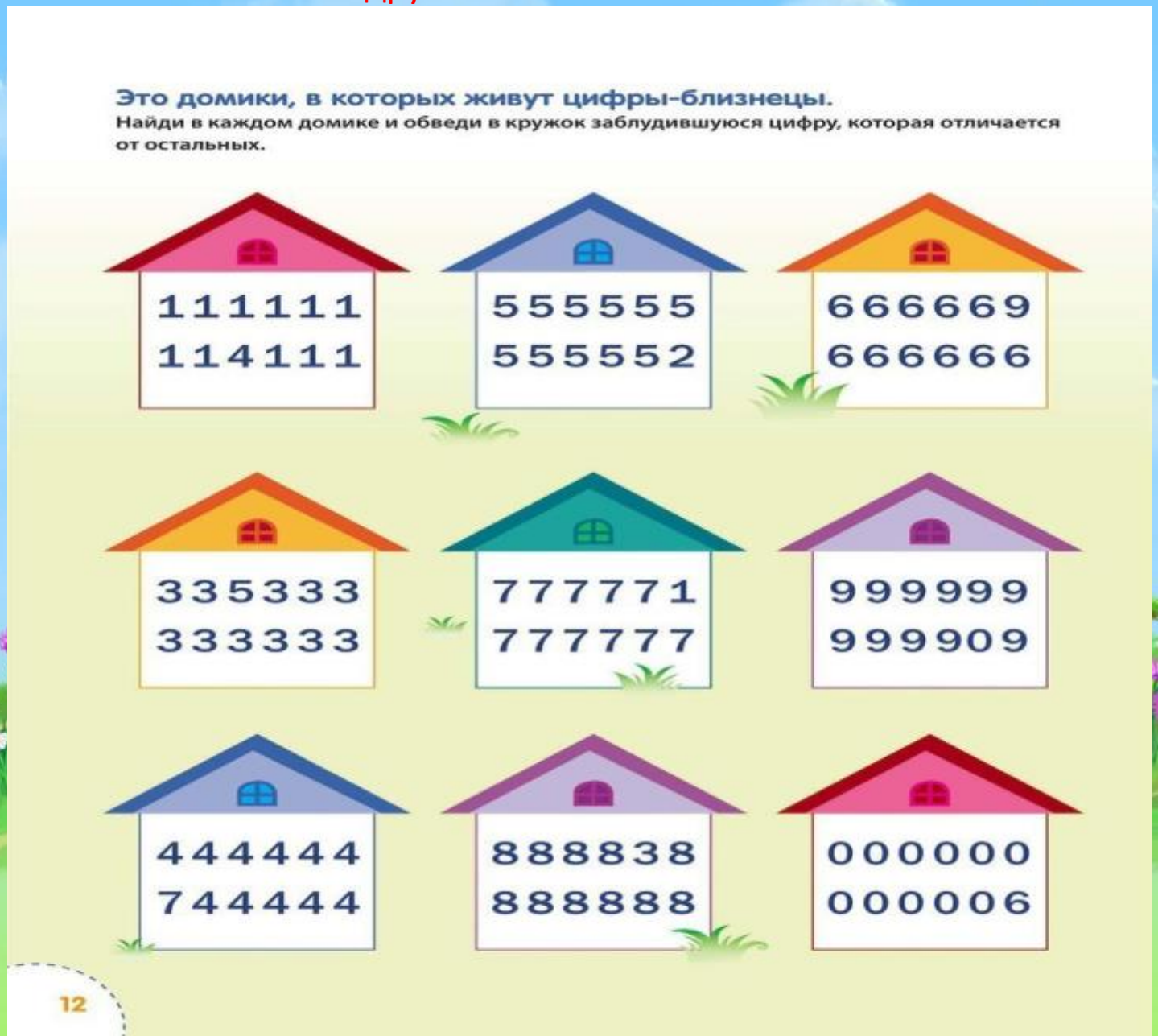

Это домики, в которых живут цифры-близнецы.

Найди в каждом домике и обведи в кружок заблудившуюся цифру, которая отличается от остальных.

111111 114111	555555 555552	666669 666666
335333 333333	777771 777777	999999 999909
444444 744444	888838 888888	000000 000006

Посчитай и найди нужную цифру

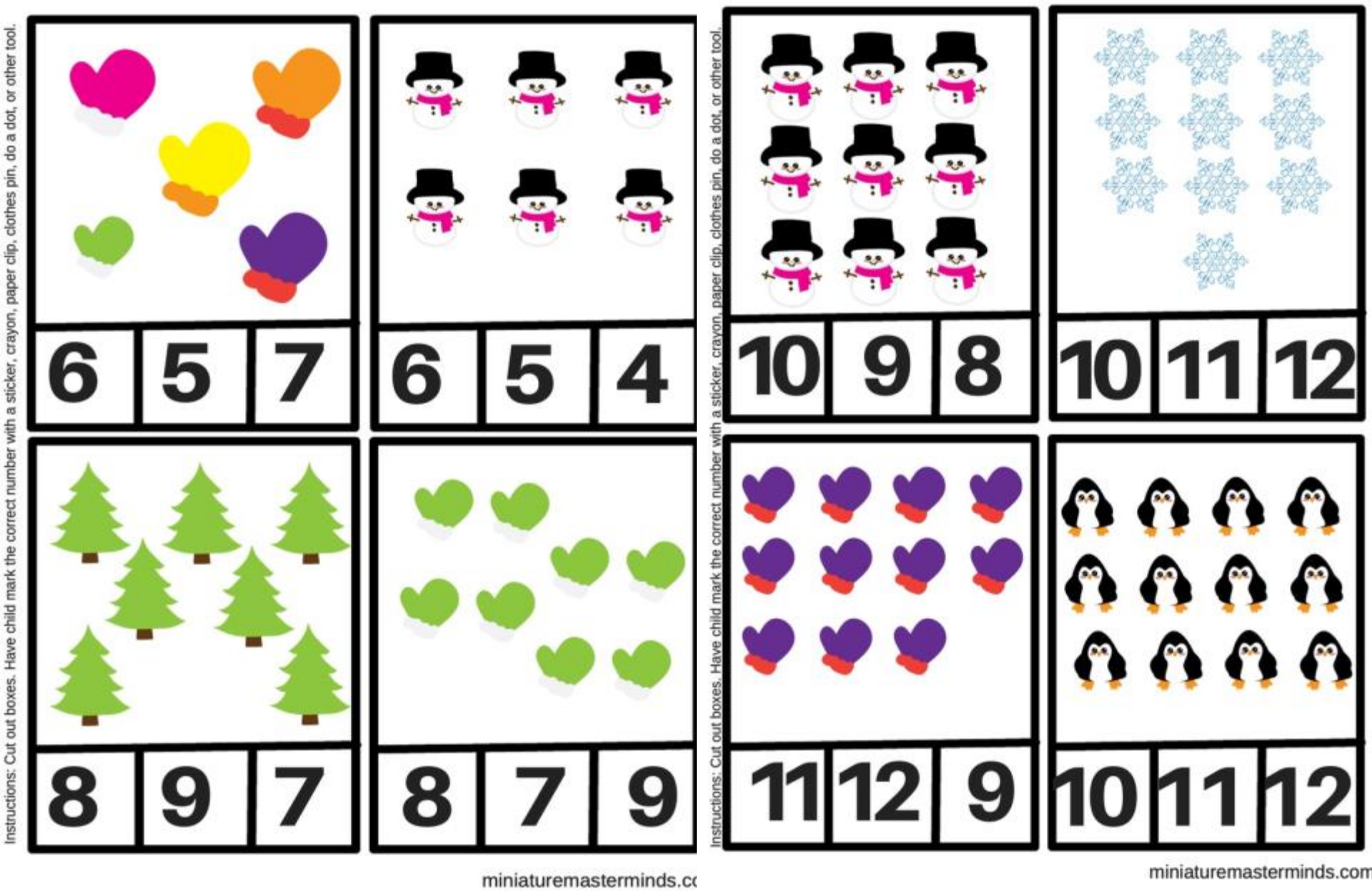

Нужно определить, кто из персонажей видит картинку с заданного вида.

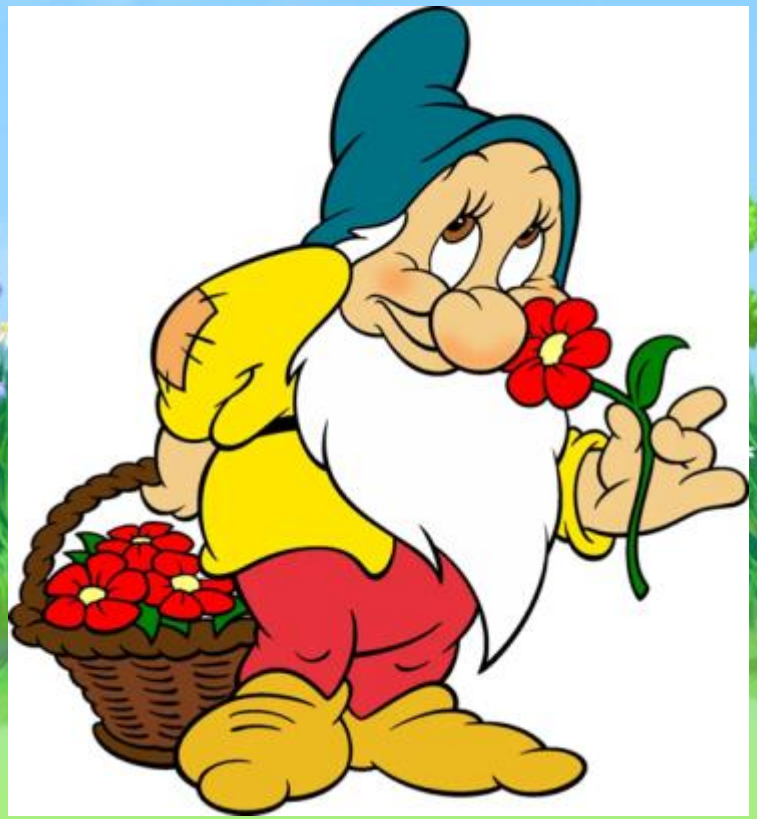

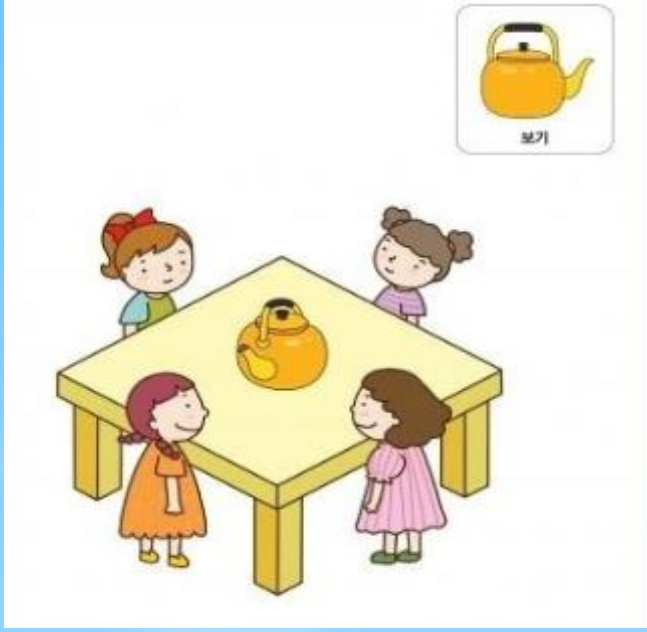
보기

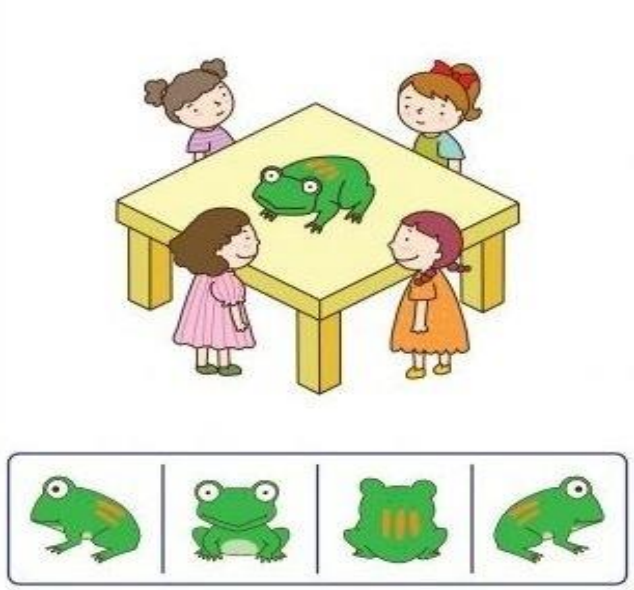

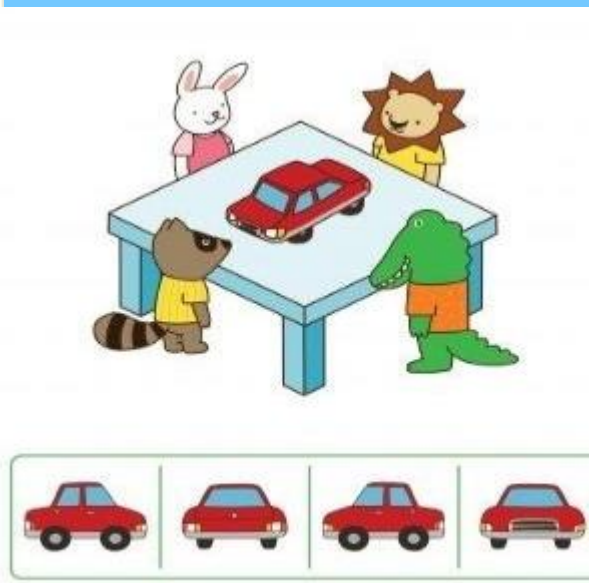

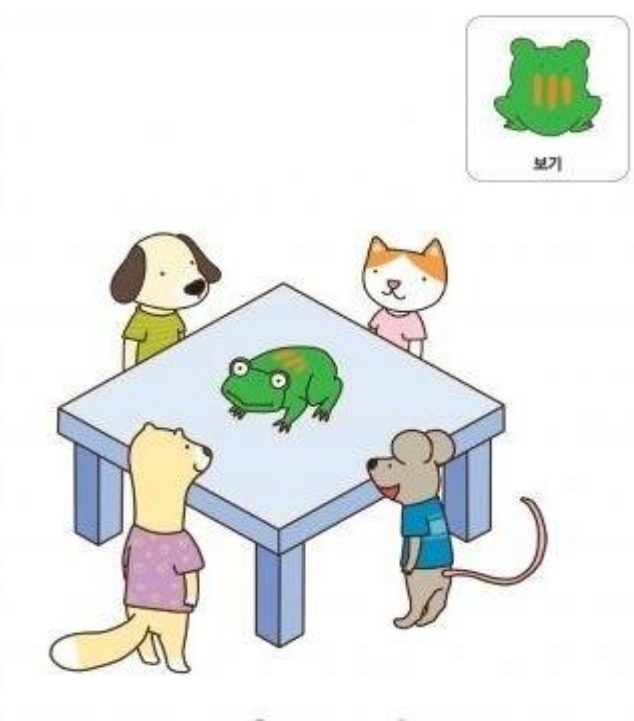
보기

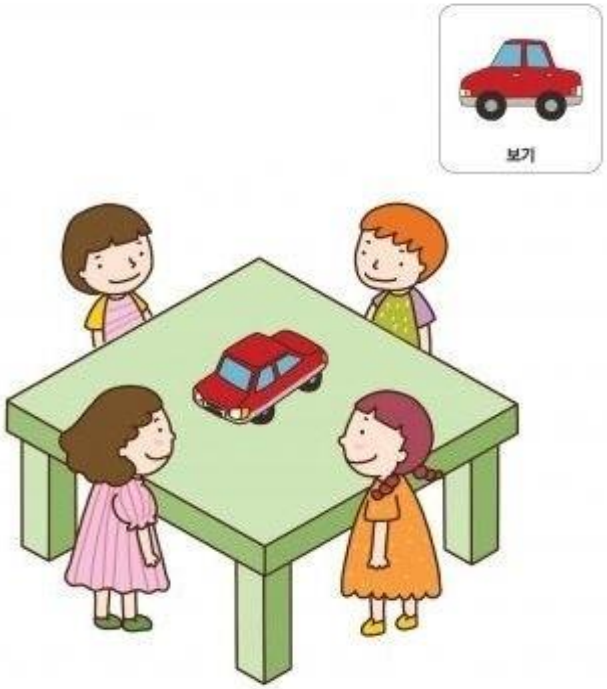
보기

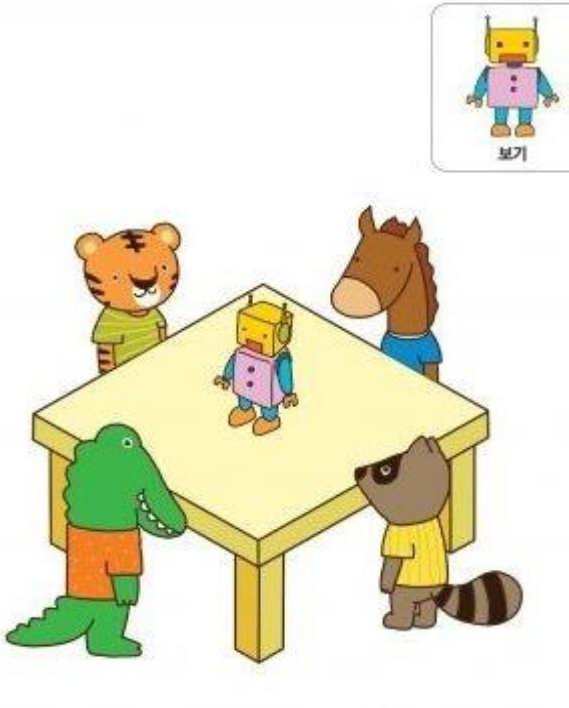
보기

Поставь правильный ответ

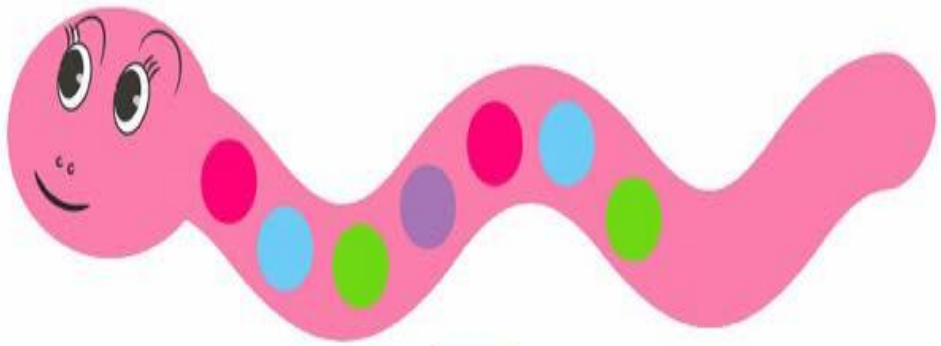

$7 + \square = 10$

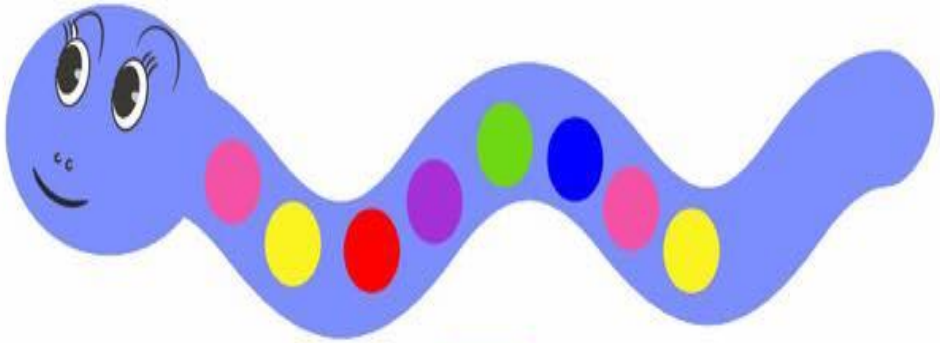

$8 + \square = 10$

3

2

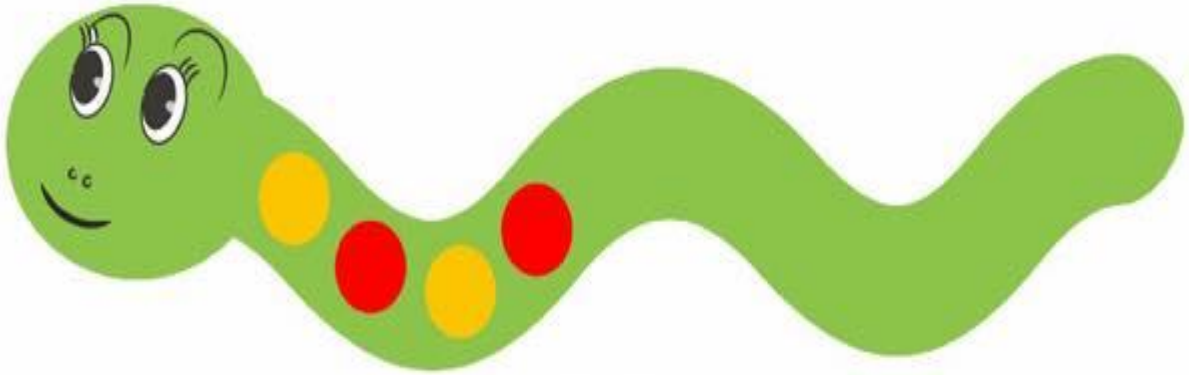

$$4 + \square = 9$$

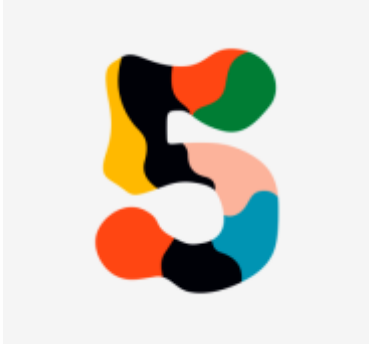

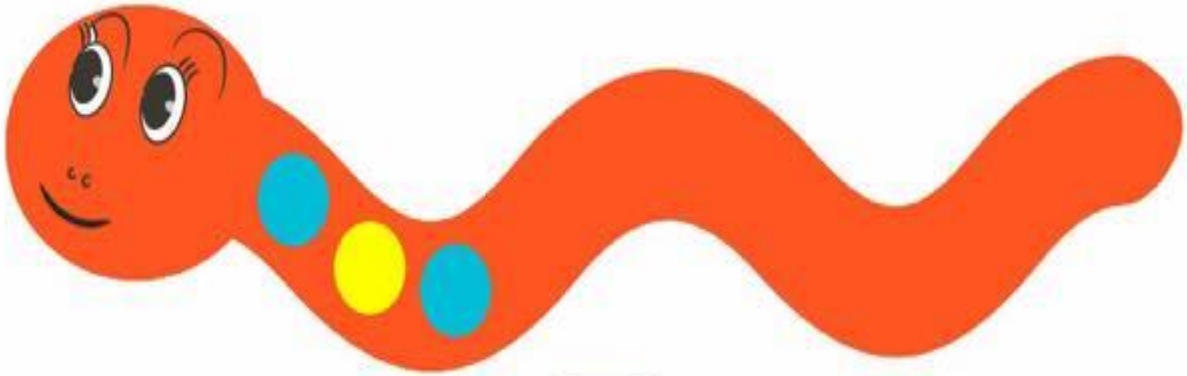

$$3 + \square = 7$$

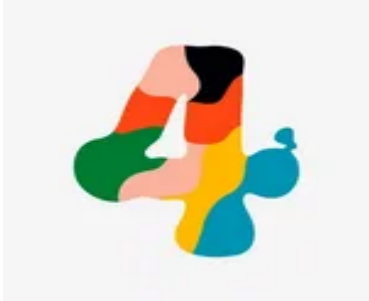

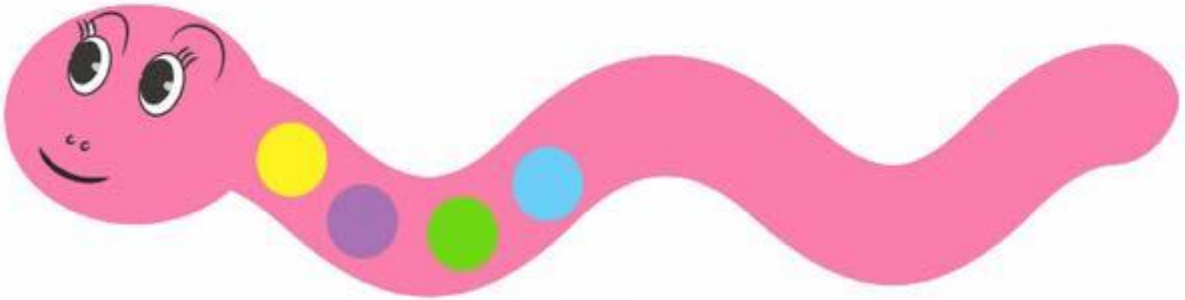

$4 + \square = 6$

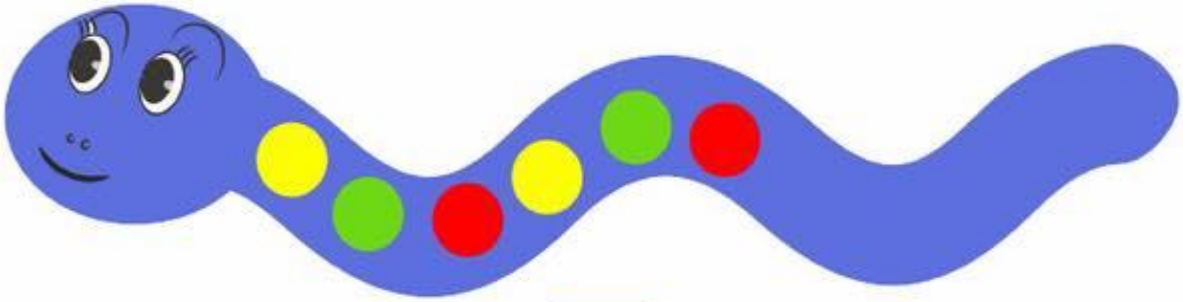

$6 + \square = 7$

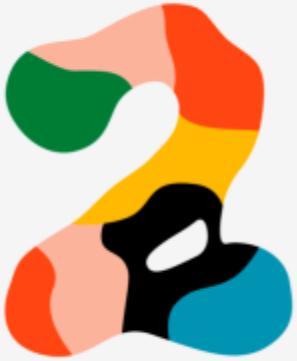

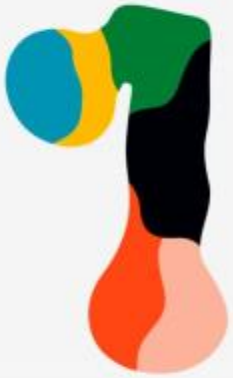

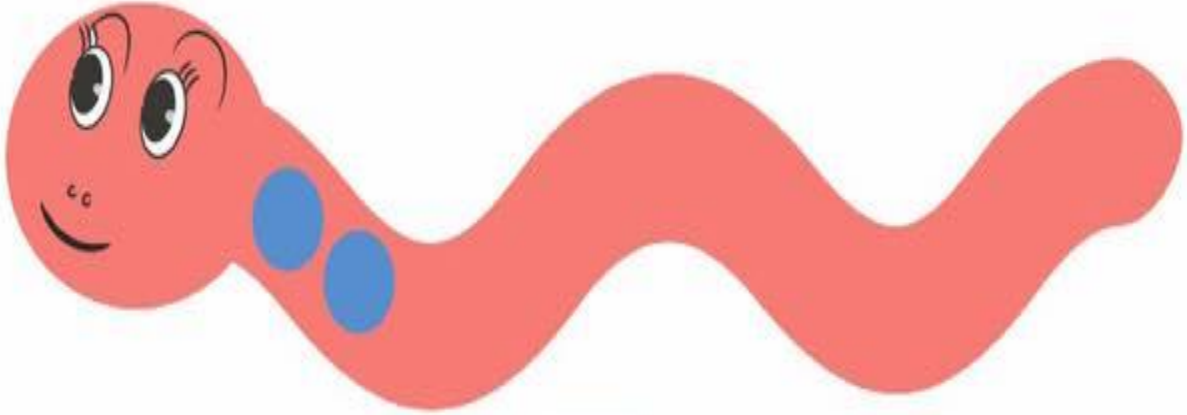

$$2 + \square = 8$$

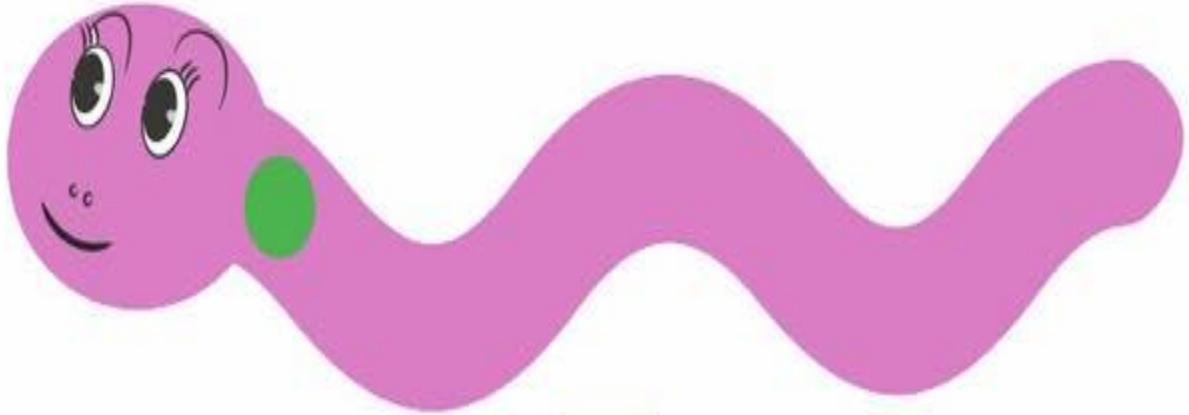

$$1 + \square = 6$$

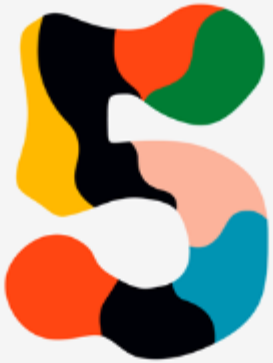

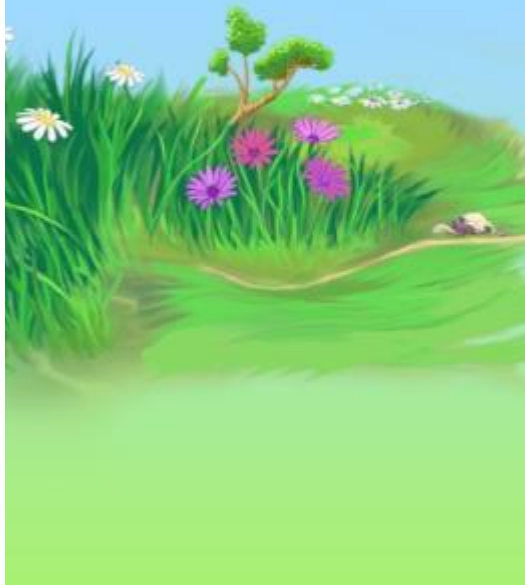

Реши задачу

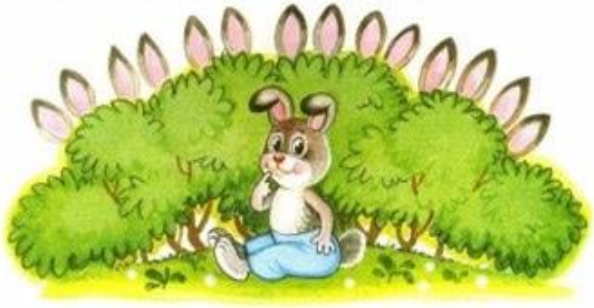

Сколько зайчиков спряталось за кустом?

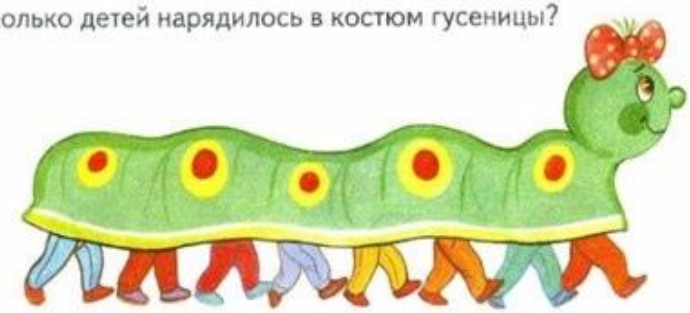

Сколько детей нарядилось в костюм гусеницы?

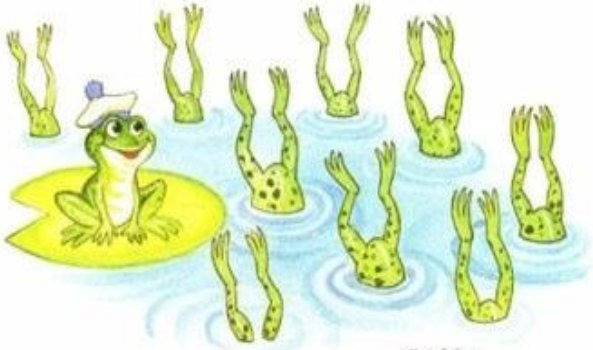

Сколько лягушек прыгнуло в воду?

671133

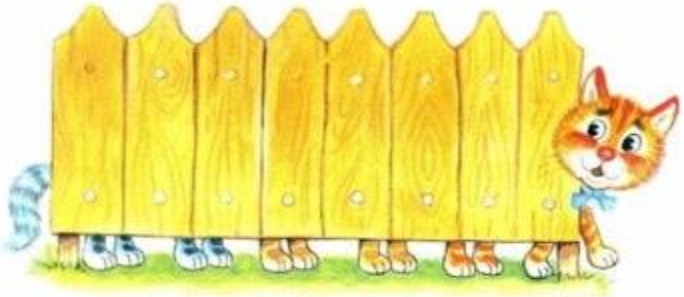

Сколько кошек за забором?

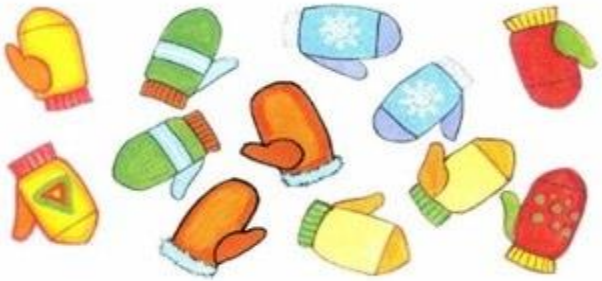

Сколько детей смогут надеть эти варежки?

Сколько Змеев Горынычей спряталось за горой?

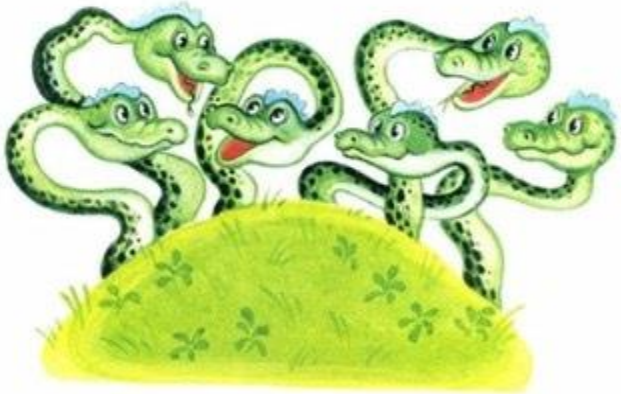

Среди этих чисел не хватает одного. Назови его.

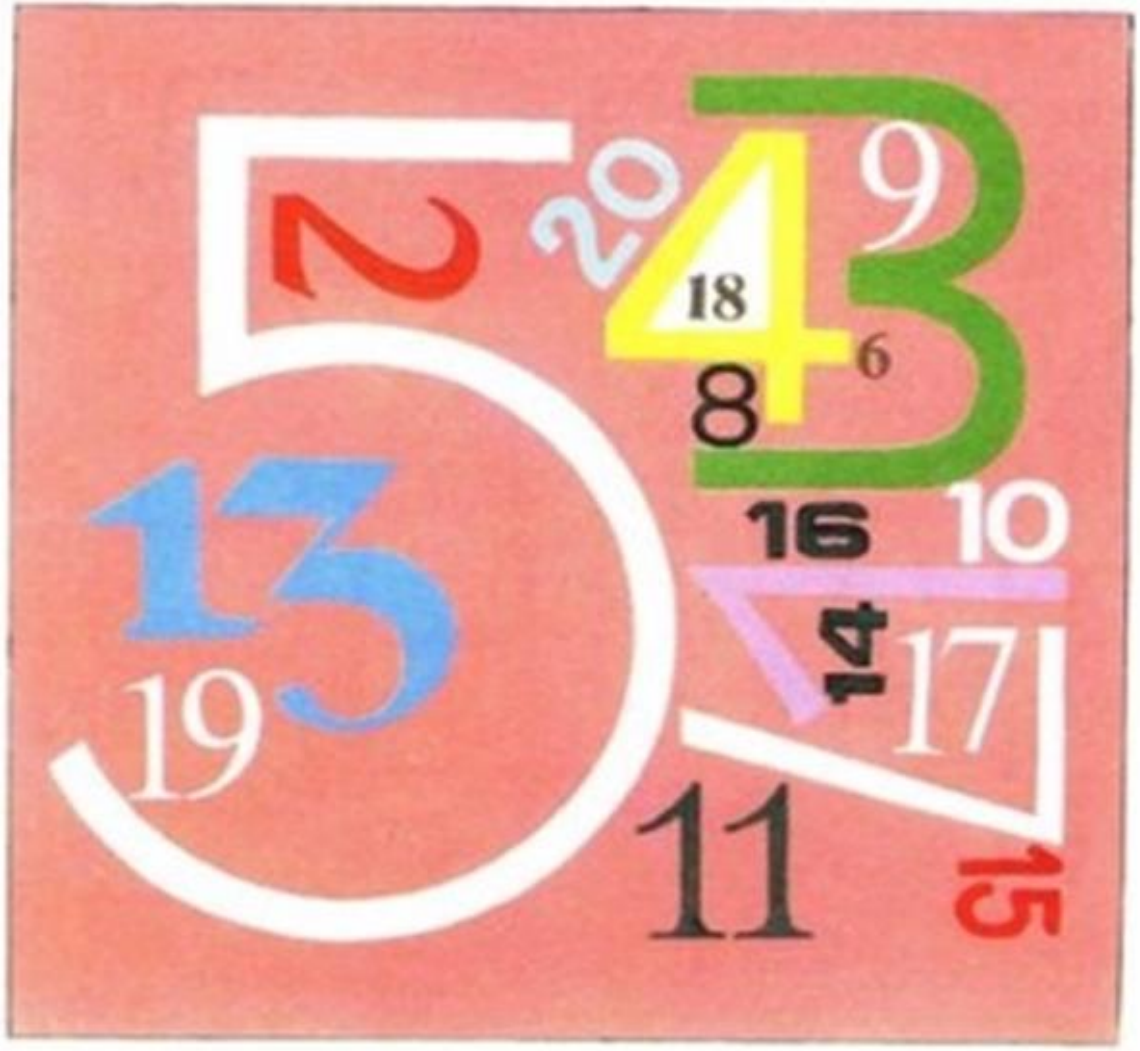

Помоги пирату добраться до сокровищ.

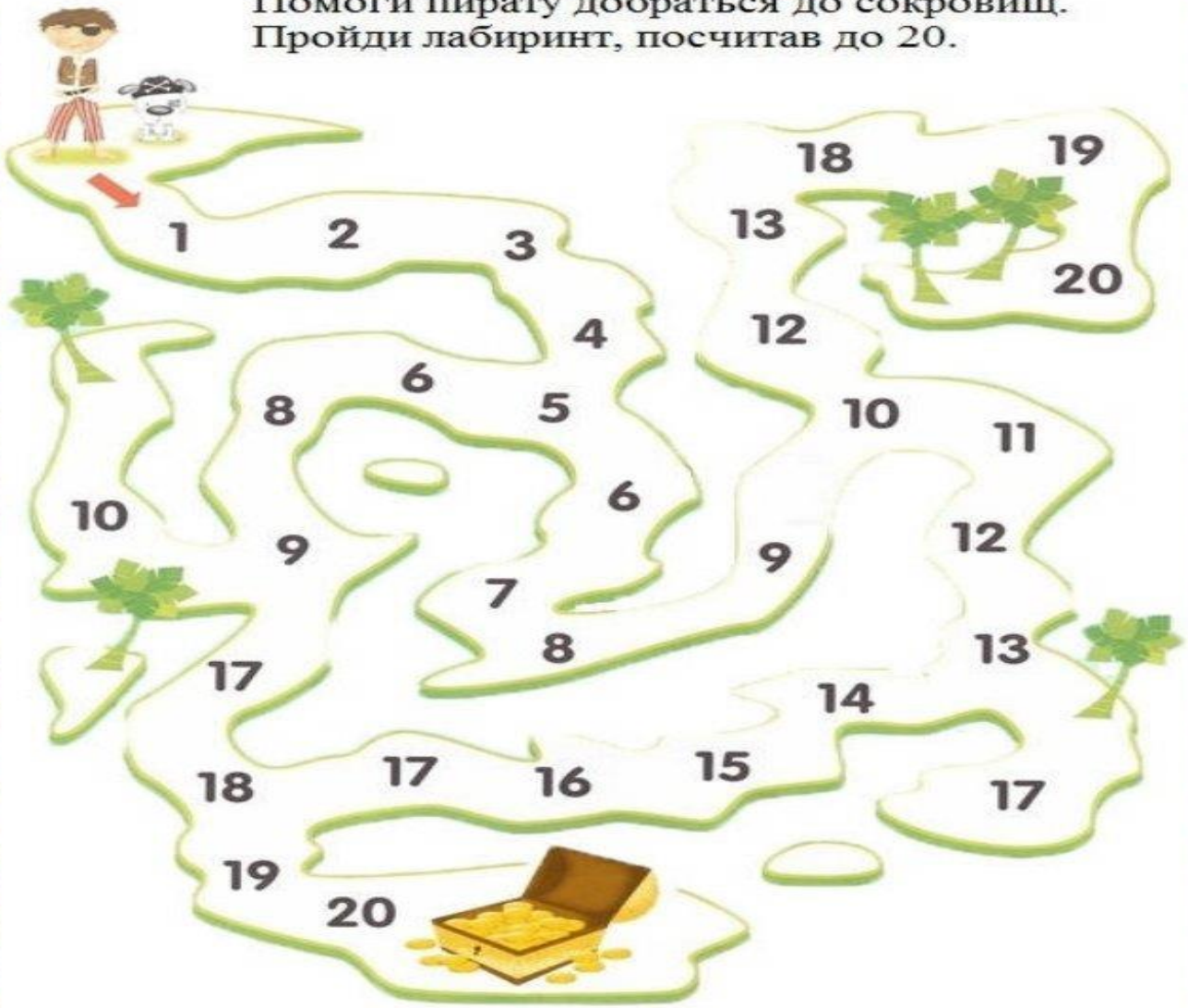

Пройди лабиринт, посчитав до 20.

Весёлые задачи

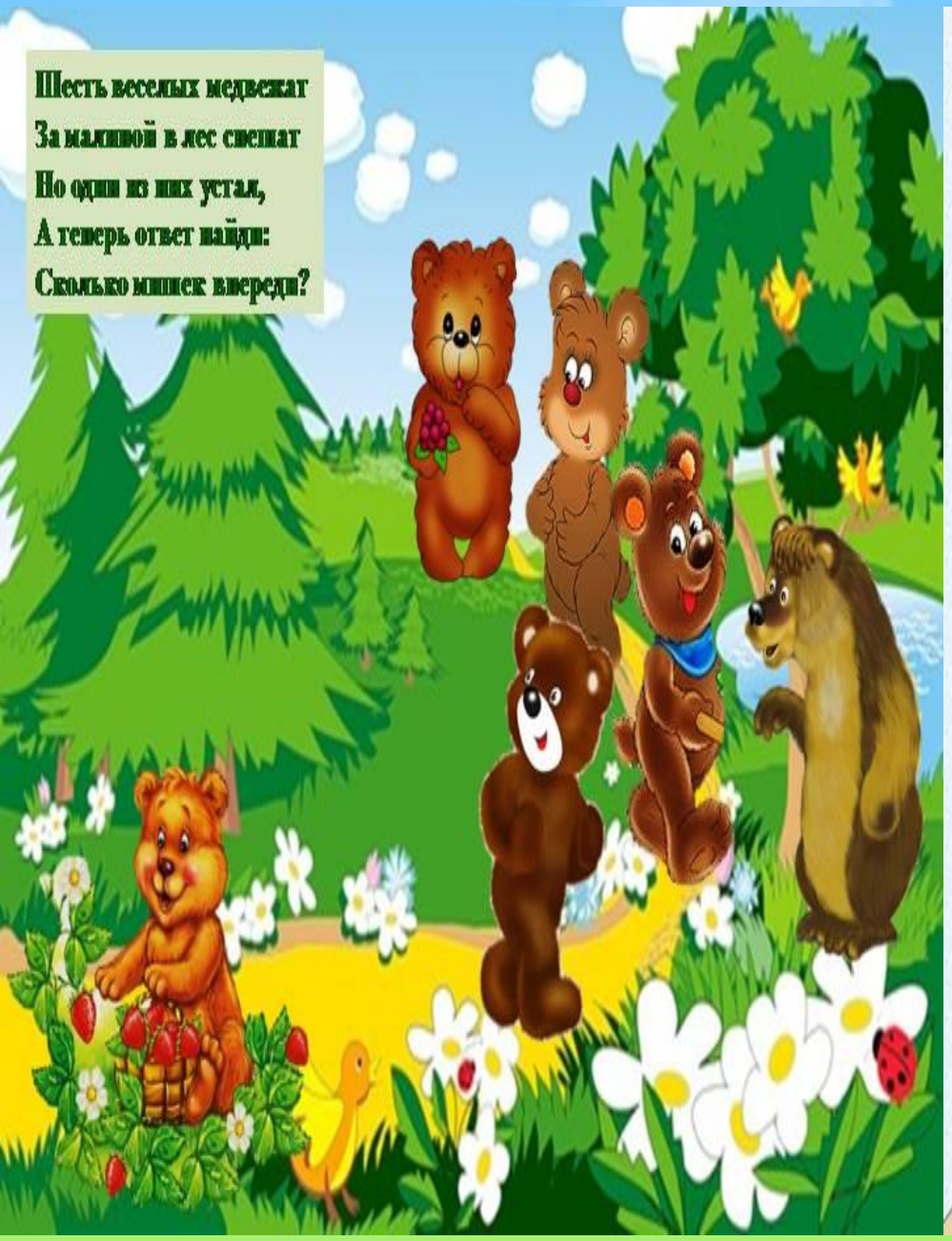

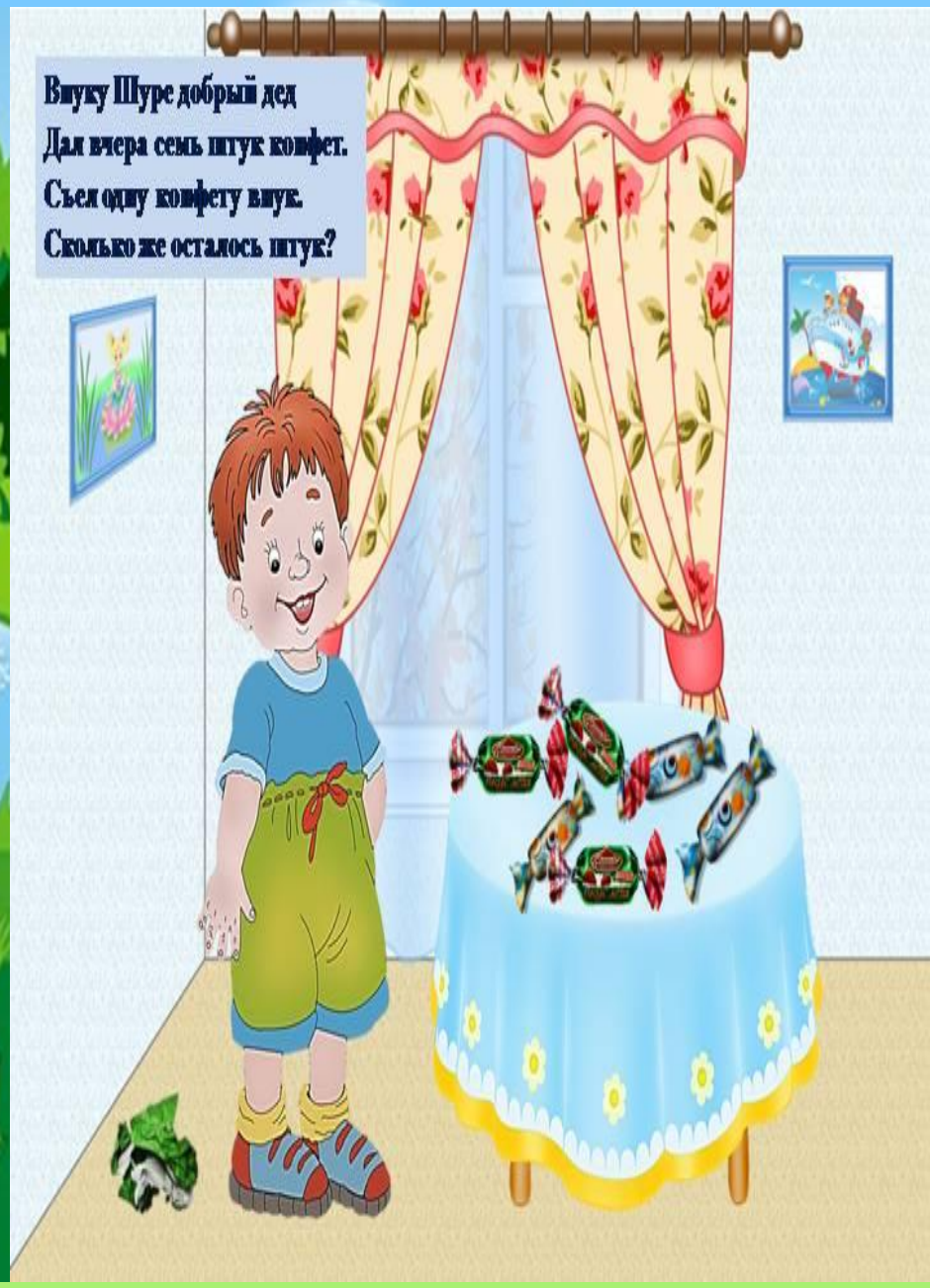

Сравни числа:

2	<	7	1	<	8
5	>	2	7	>	4
3	=	3	5	=	5
9	>	4	8	>	4
6	>	2	6	<	7

Лазарева Лилия Андреевна, учитель начальных классов, Рижская основная школа «ПАРДАУГАВА», Рига, 2008, e-mail:lazareva@rdps.lv

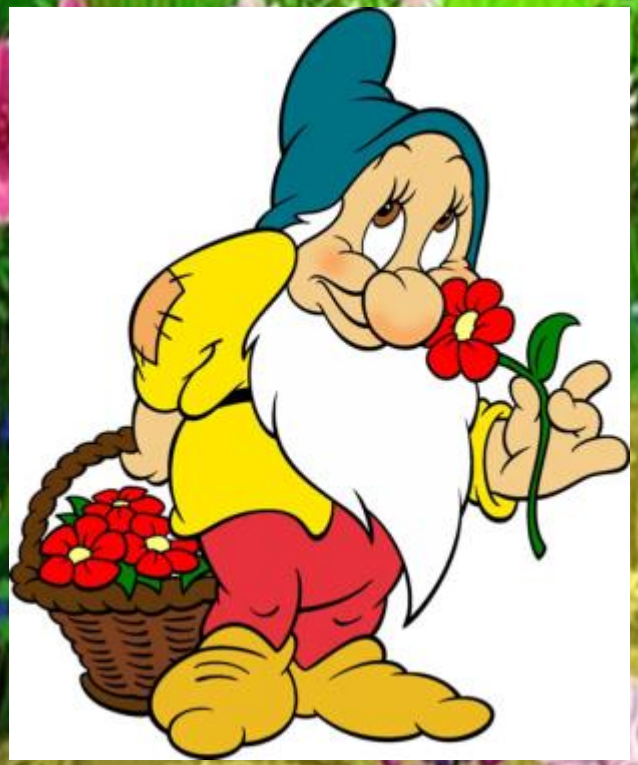

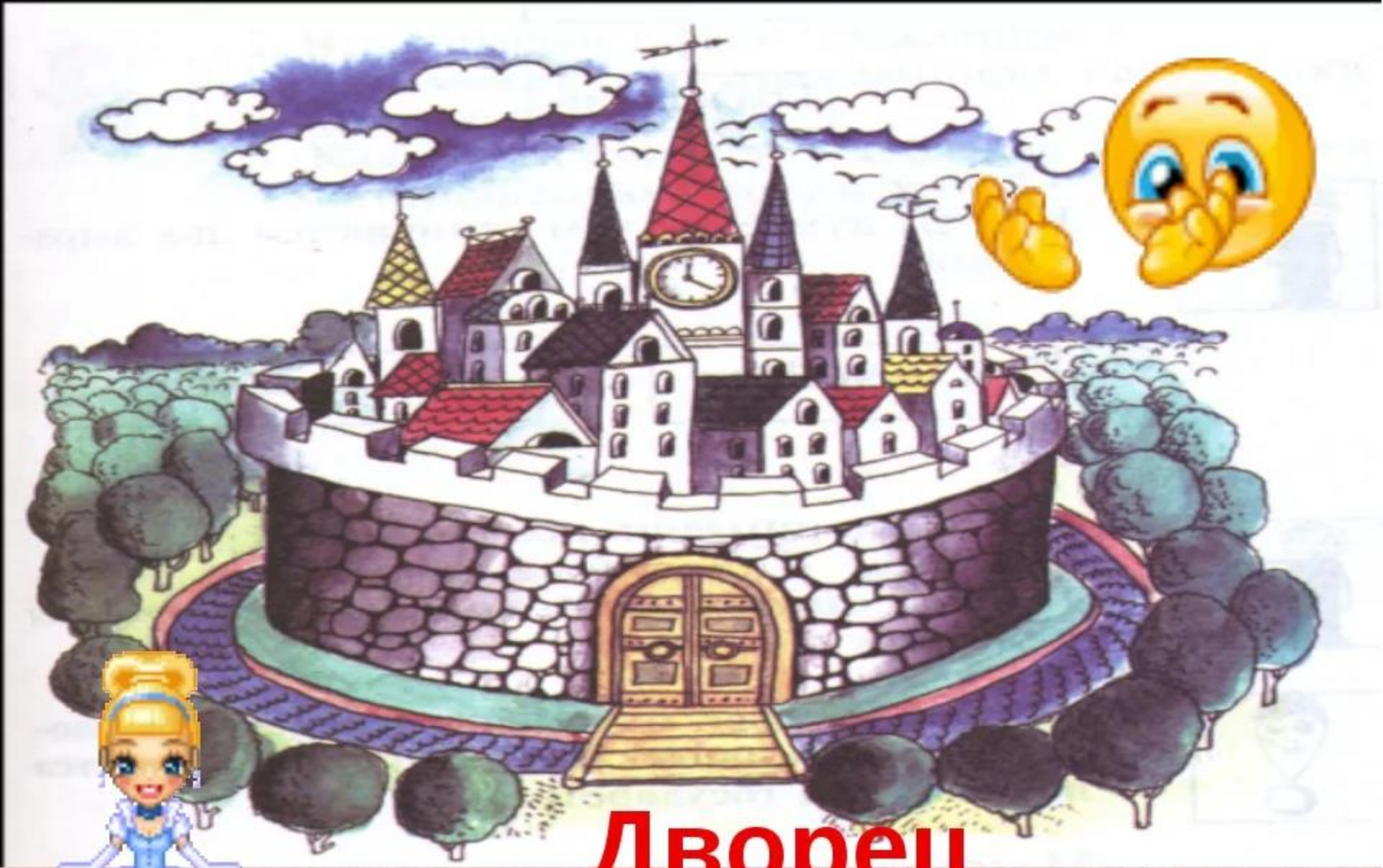

Дворец королевы математики