Чертеж фартука

Учитель технологии:
Бесолова Альбина
Александровна

Ассортимент фартуков с нагрудником

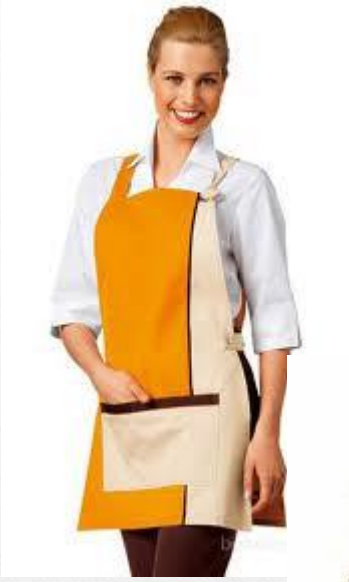

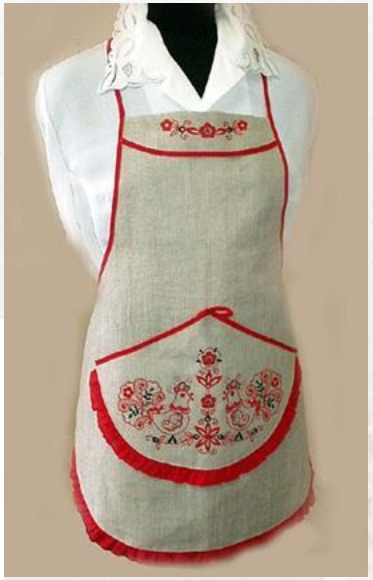

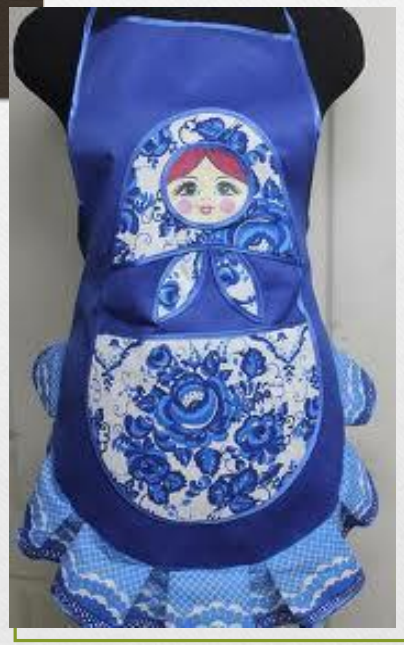

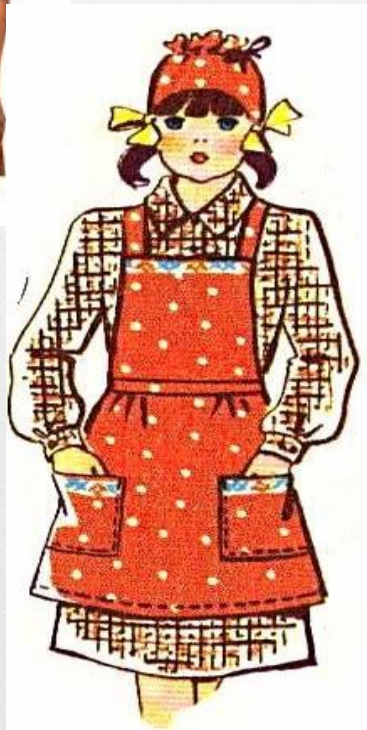

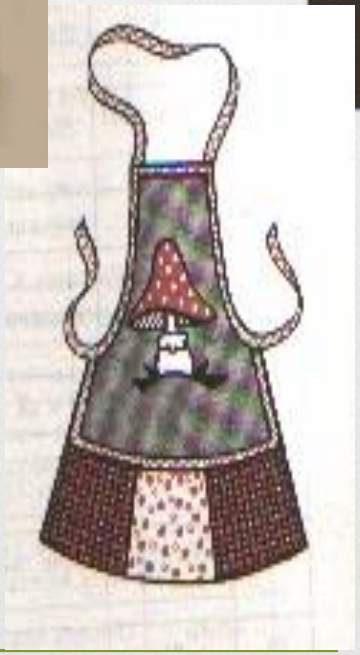

Название деталей фартука:

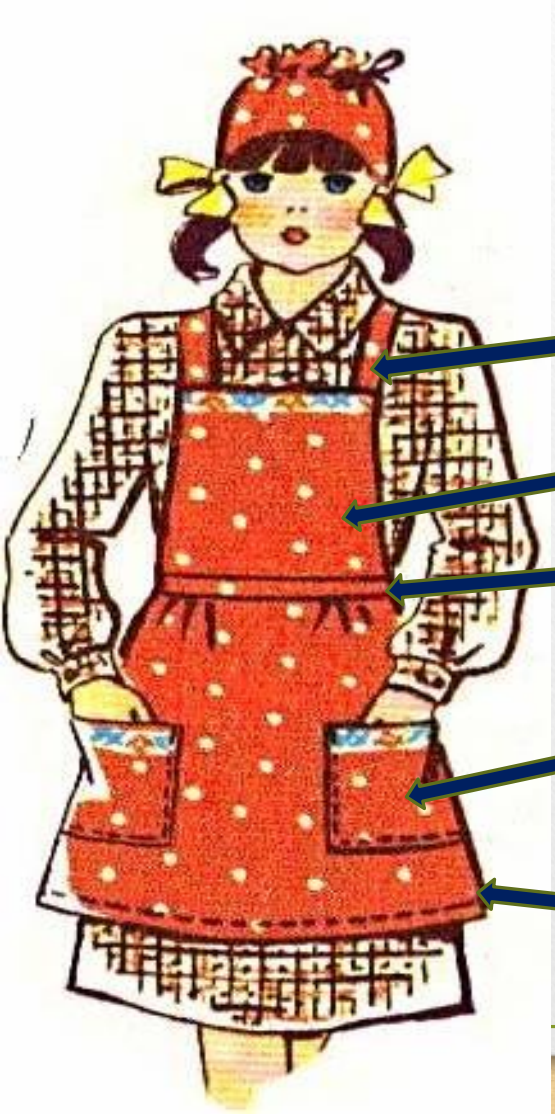

1. Бретели;
2. Нагрудник;
3. Пояс;
4. Накладные карманы:
5. Нижняя часть фартука;

Чертёж - это графическое изображение какого-либо предмета на бумаге в натуральную величину в уменьшенном или увеличенном виде.

Масштаб -указывает, во сколько раз настоящие размеры предмета меньше.

Масштаб записывают в виде отношения двух чисел, первое из которых относится к чертежу, а второе – к предмету.

Масштаб 1:4 означает уменьшение в 4 раза.

Чертёжные инструменты:

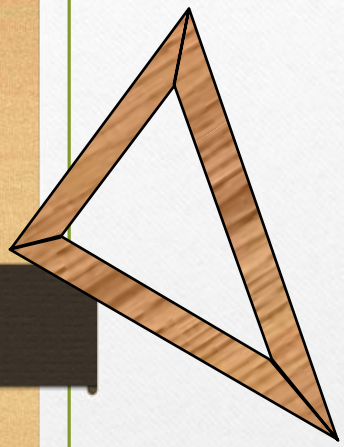

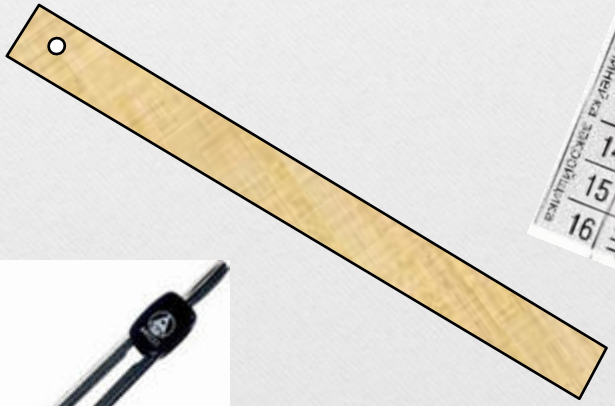

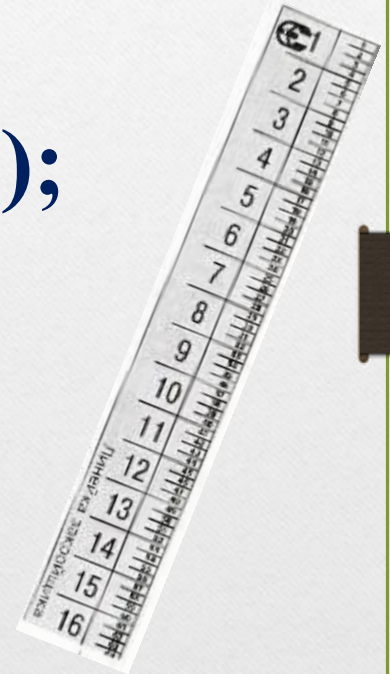

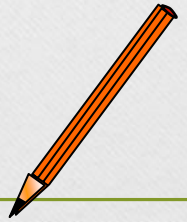

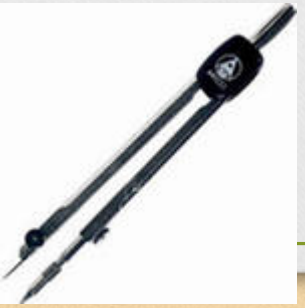

Масштабная линейка (линейка - закройщика);
Карандаш ТМ и М;
Угольник;
Ластик;
Циркуль.

Чертёжные линии

Наименование линий	Начертание линий	Применение
Сплошная основная		Обводка контуров основных деталей
Сплошная тонкая		Вспомогательные линии построения, выносные и размерные линии
Сплошная волнистая		Прерывание чертежа
Штриховая		Сгиб ткани, местоположение детали на выкройке
Штрихпунктирная		Оси симметрии детали или изображения

Применяемые знаки

Обозначения в формулах	Читаем
Строим ⇒ (·) А	Строим в левом углу прямой угол, получаем точку А
⇒	получаем
=	откладываем
↓ ОБ = ОТ + Дст : 2 =	Вниз от точки О до точки Б откладываем (например, 24 см)
п /в	Постоянная величина

Приёмы работы с линейкой и угольником

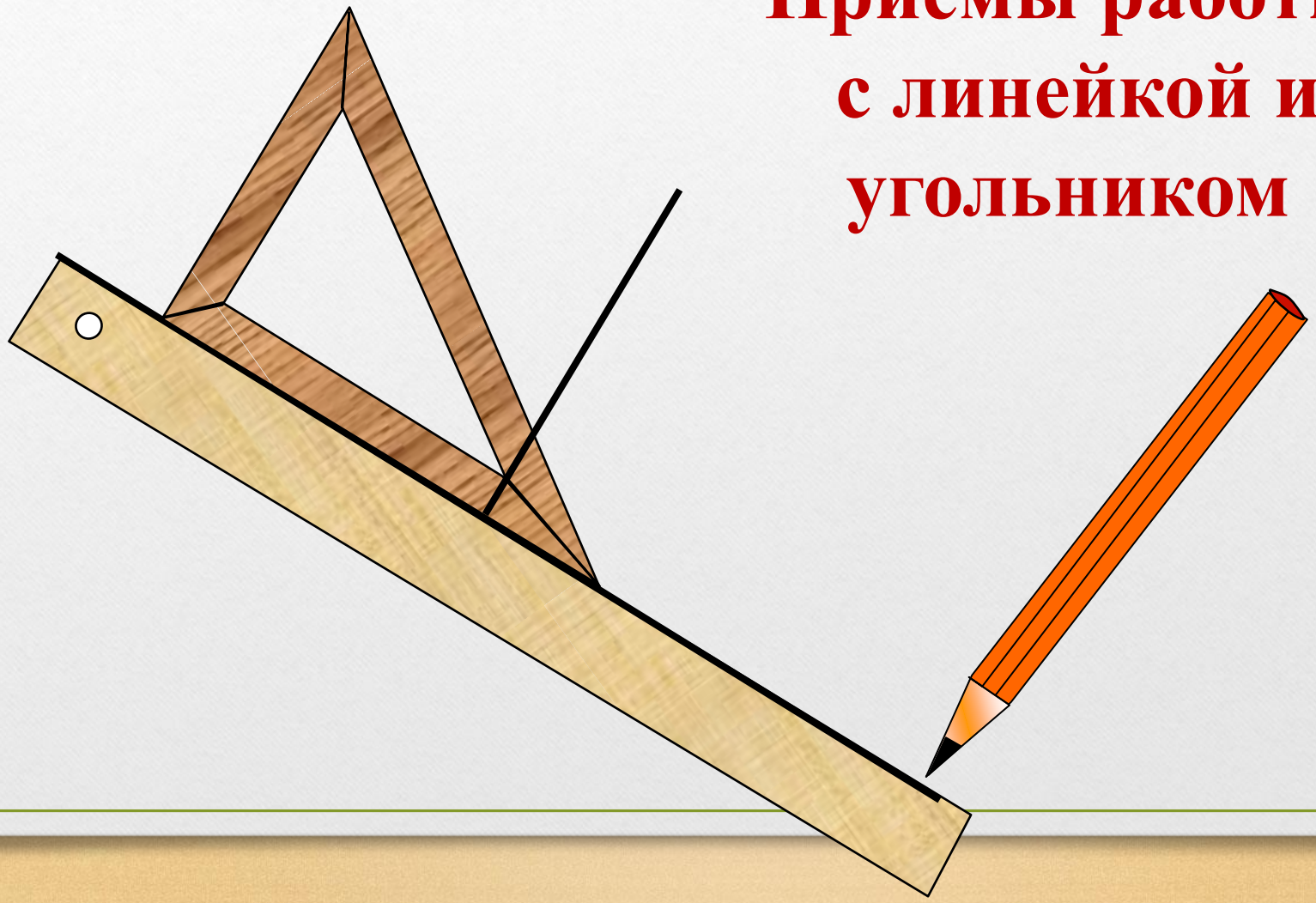

Мерки на типовую фигуру

Размер 134 - 36

Полуобхват талии Ст = 31см

Полуобхват бёдер Сб = 40см

Длина нагрудника Дн = 15см

Длина нижней части Днч = 35см

Построение базисной сетки

Базисная сетка **- совокупность вертикальных и горизонтальных линий, определяющих длину и ширину участков чертежа и всего изделия в целом.**

A

1.Строим ⇒ (·) A

А **А1= (Сб:2)+6**

1.Строим ⇒ (·) А

***2.**

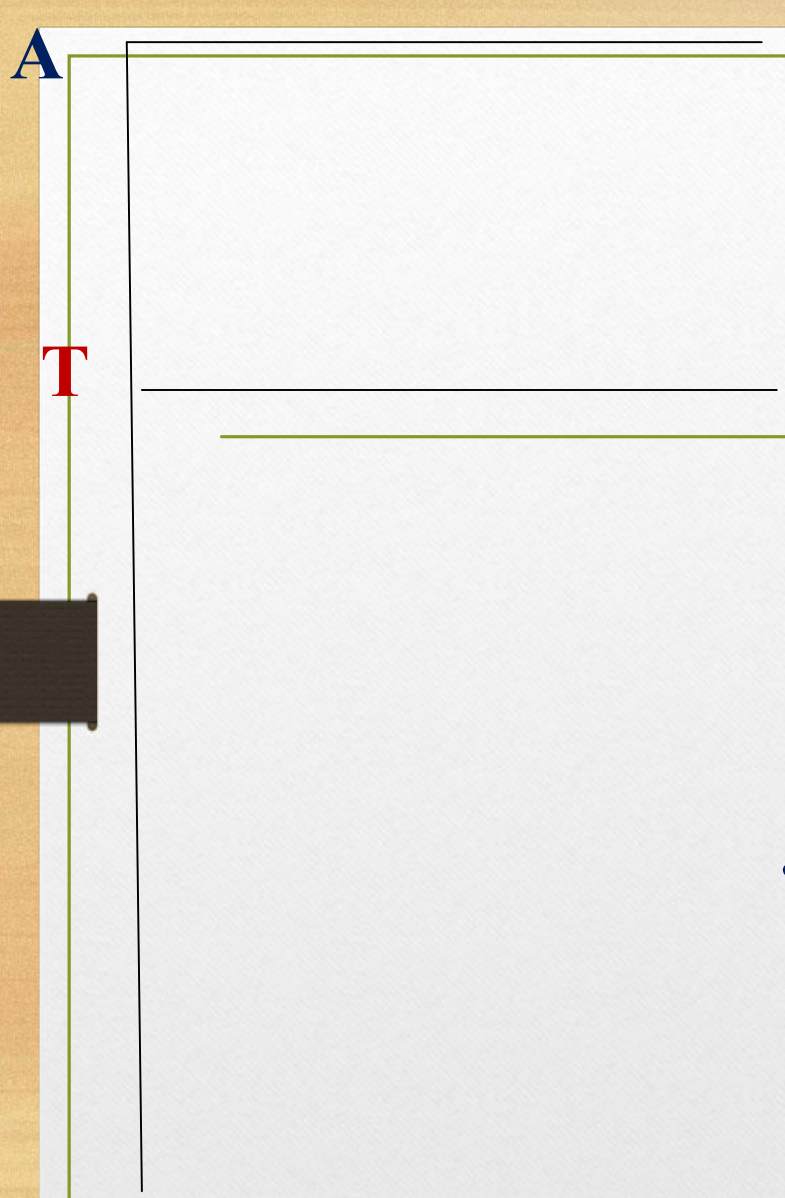

Ширина фартука*

АА1=(Сб:2)+6

2.*Ширина фартука*

↓ **АА1=(Сб:2)+6**

3.

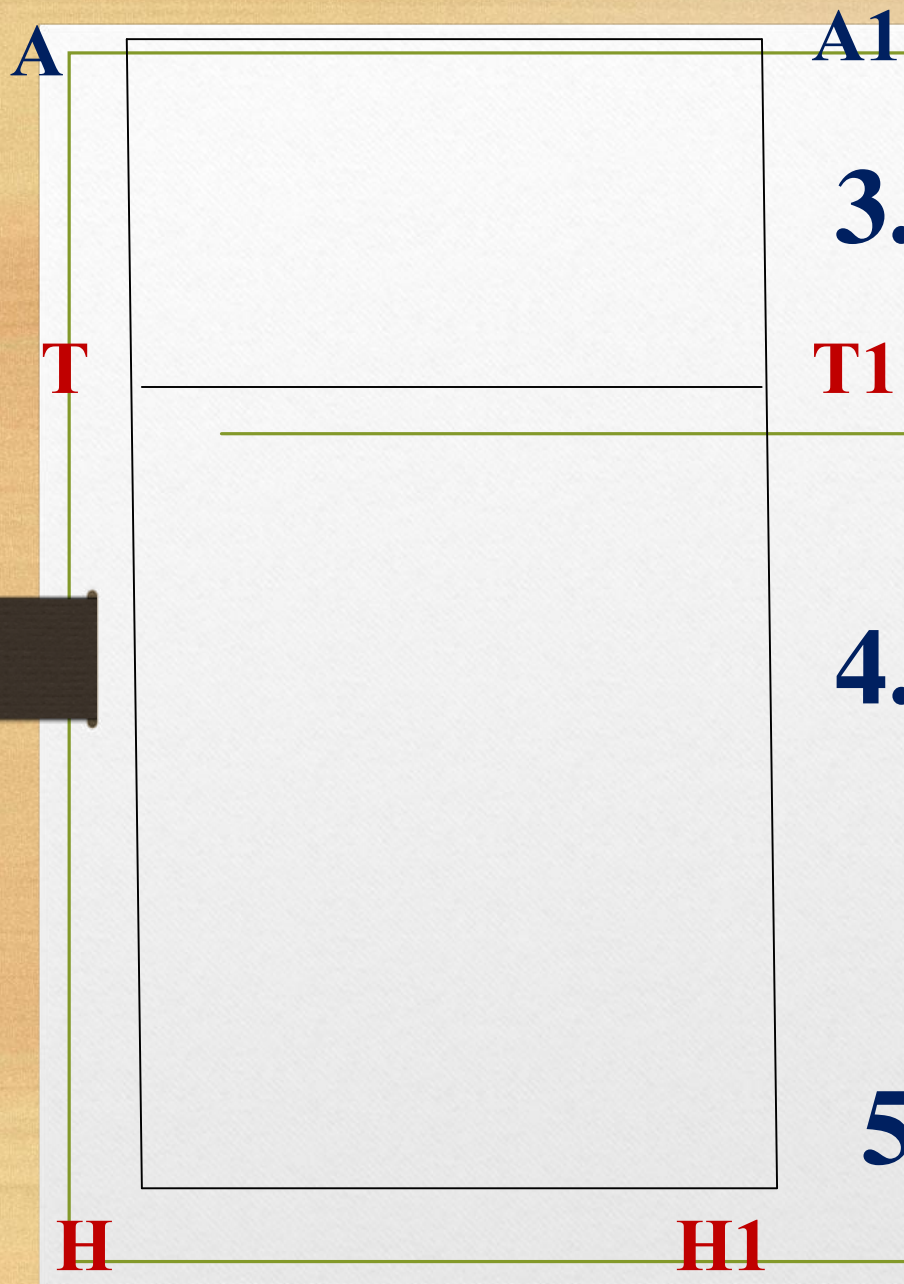

Длина нагрудника

↓ **Дн = 15 см**

⇒ (•)Т

3. Длина нагрудника

↓ **Дн = 15 см.**

⇒ (·) Т

4. Длина фартука

↓ **Днч = 35 см.**

⇒ (·) Н

5.

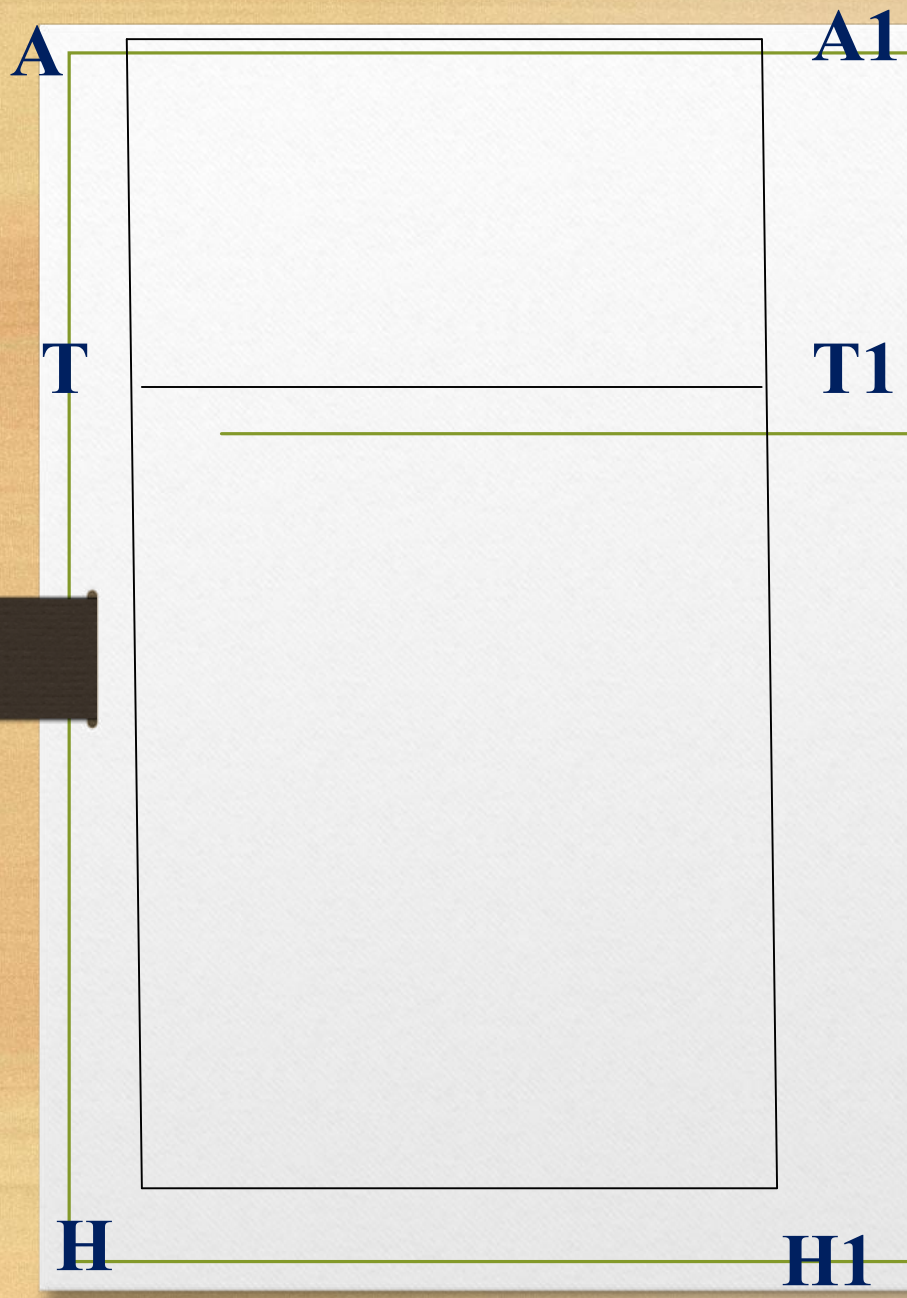

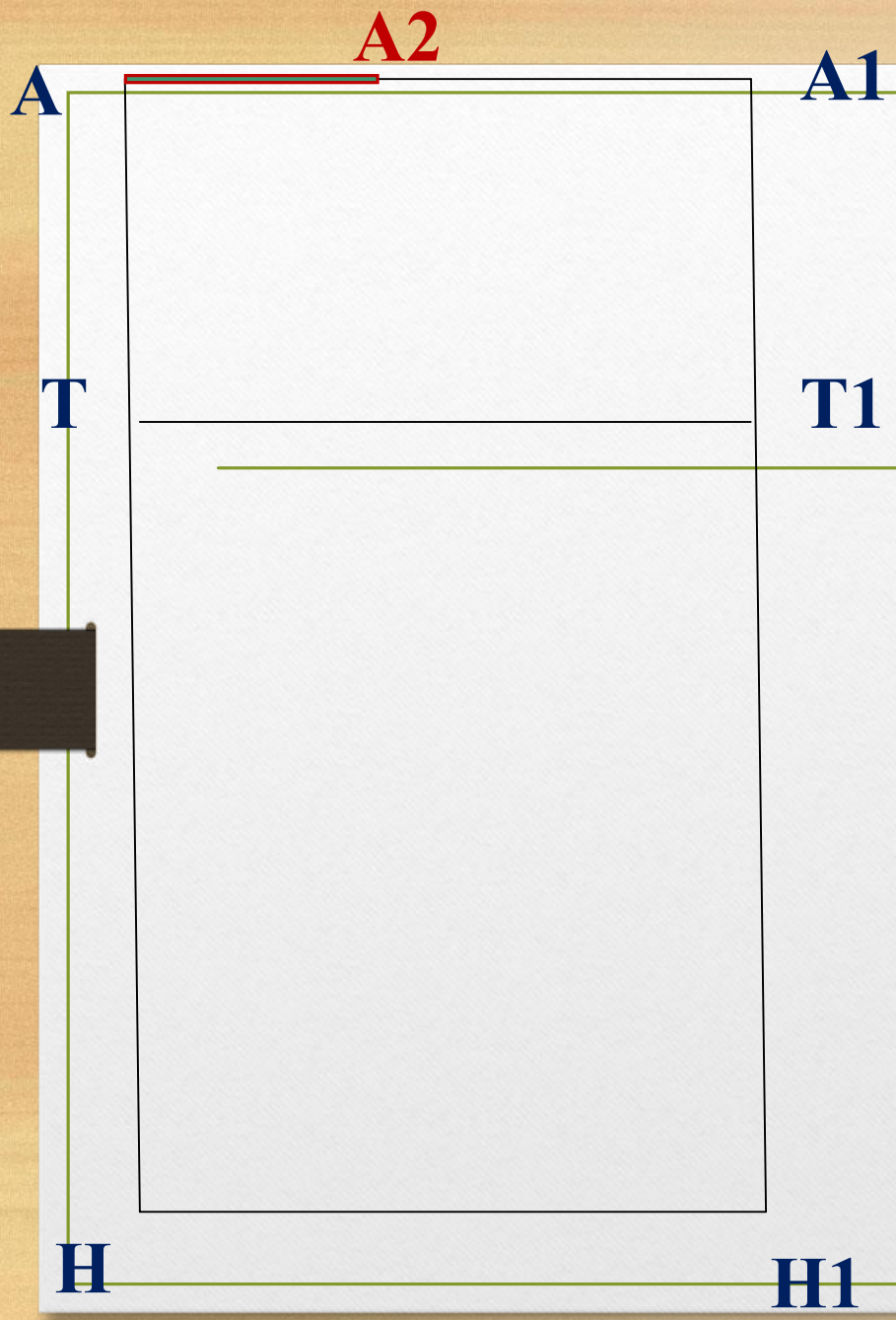

Достроить прямоугольник.

Линия нагрудника

Линия талии

Базисная сетка

Линия низа

6.

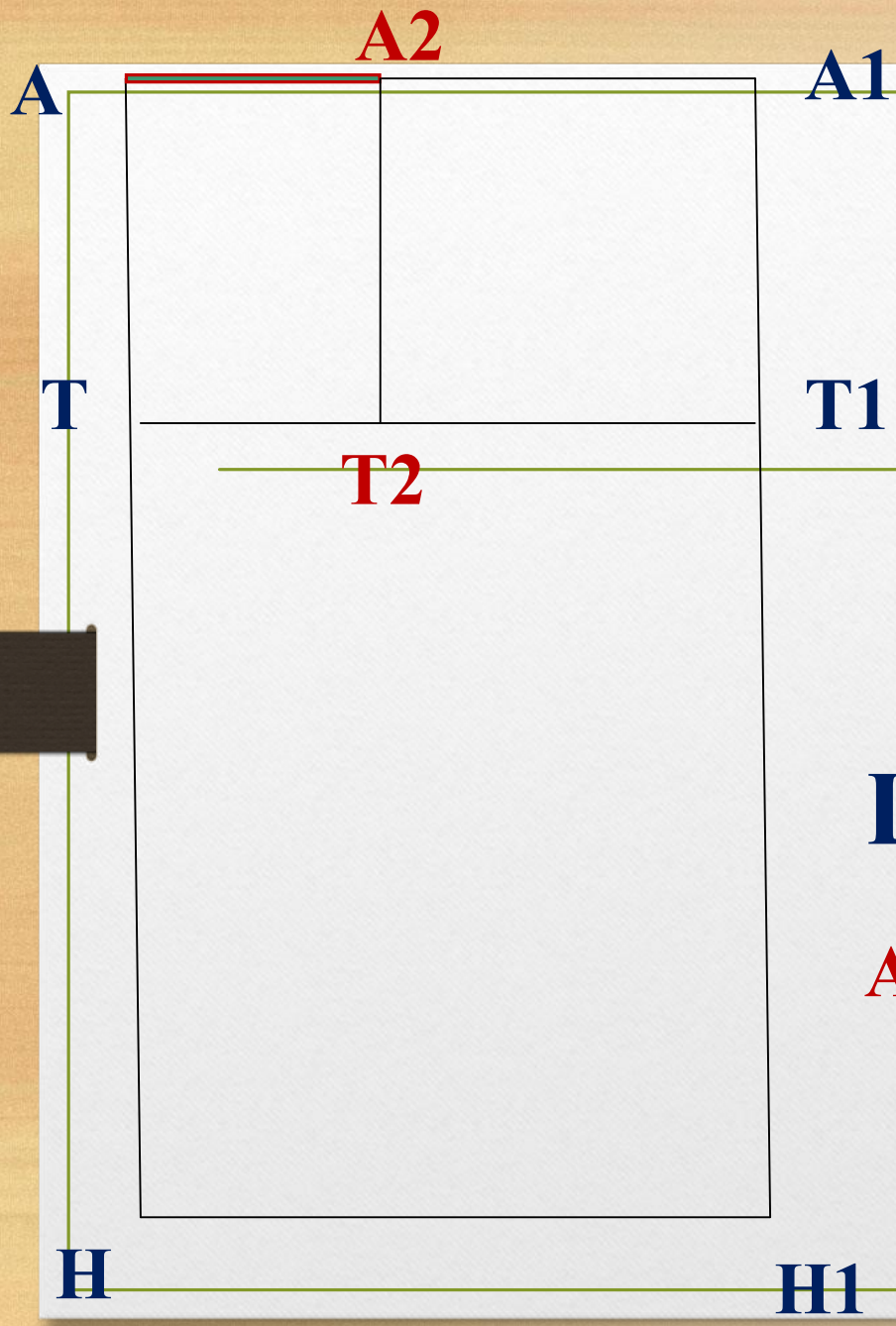

Ширина нагрудника вверху

Шн = АА2 = 10 см.

6.

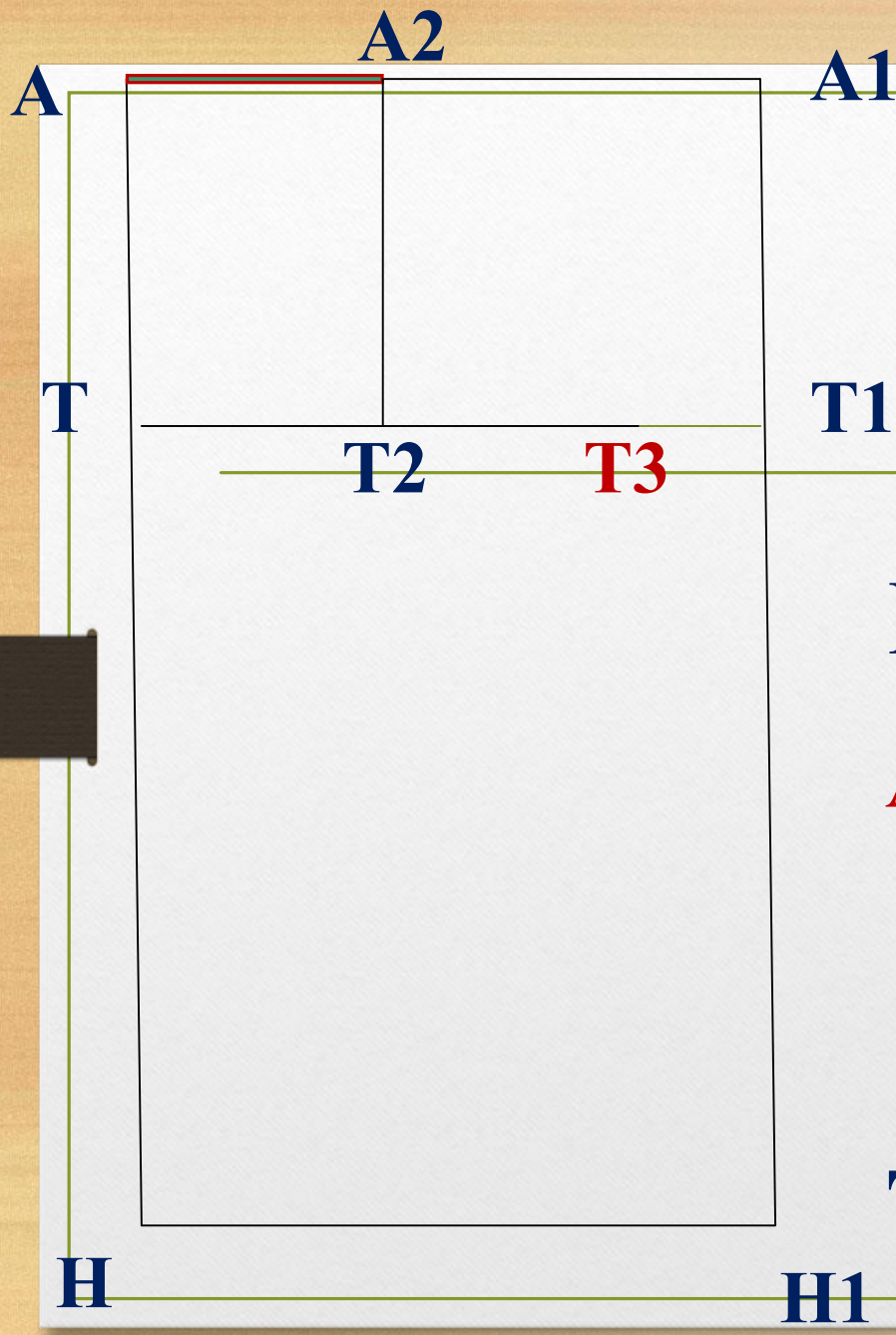

Ширина нагрудника вверху

Шн = АА2 = 10 см.

А2 вертикаль ⇒ (·) Т2

6. Ширина нагрудника вверху

Шн = АА2 = 10 см.

А2↓ вертикаль ⇒ (·) Т2

7.

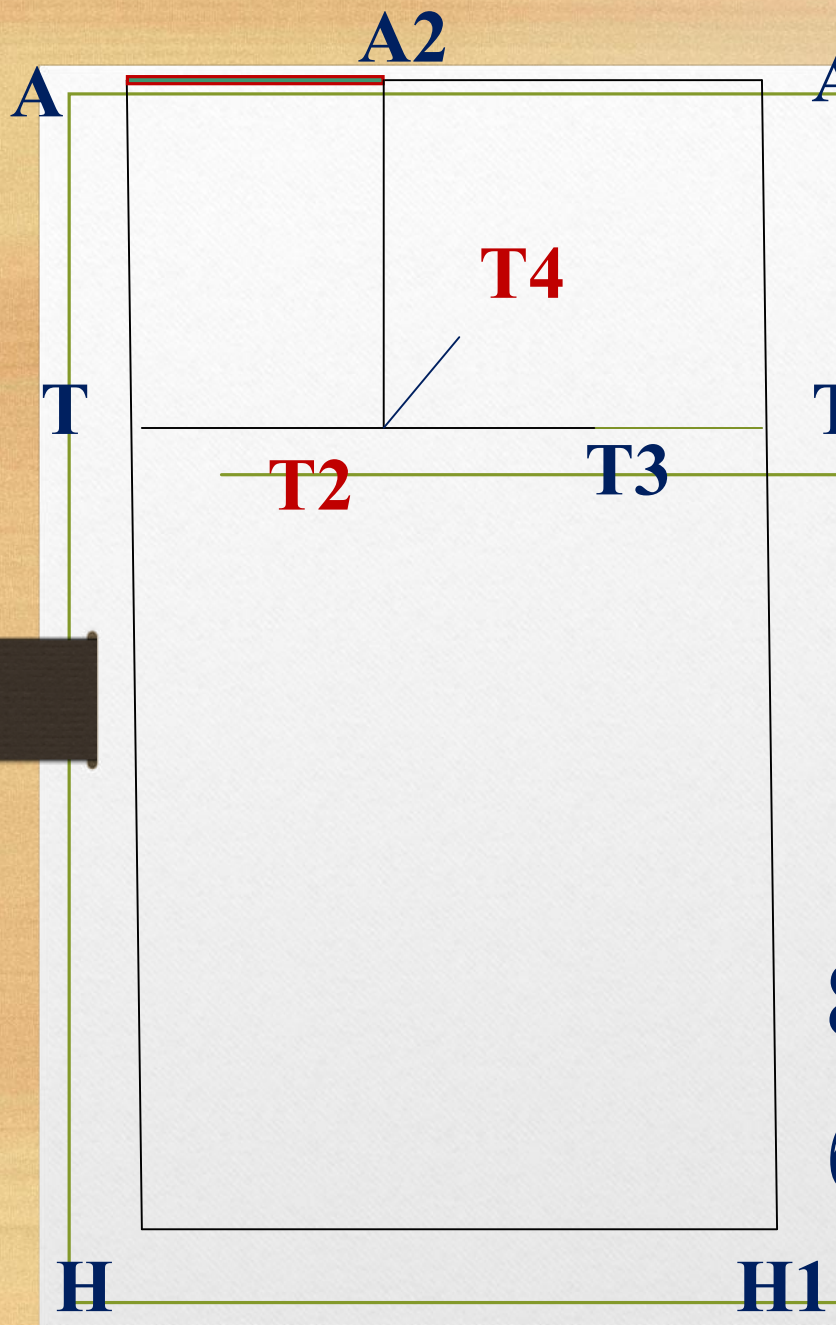

Вспомогательная точка

Т1Т3= 6 см. ←

7.Вспомогательные точки

T1T3= 6 см.

8.

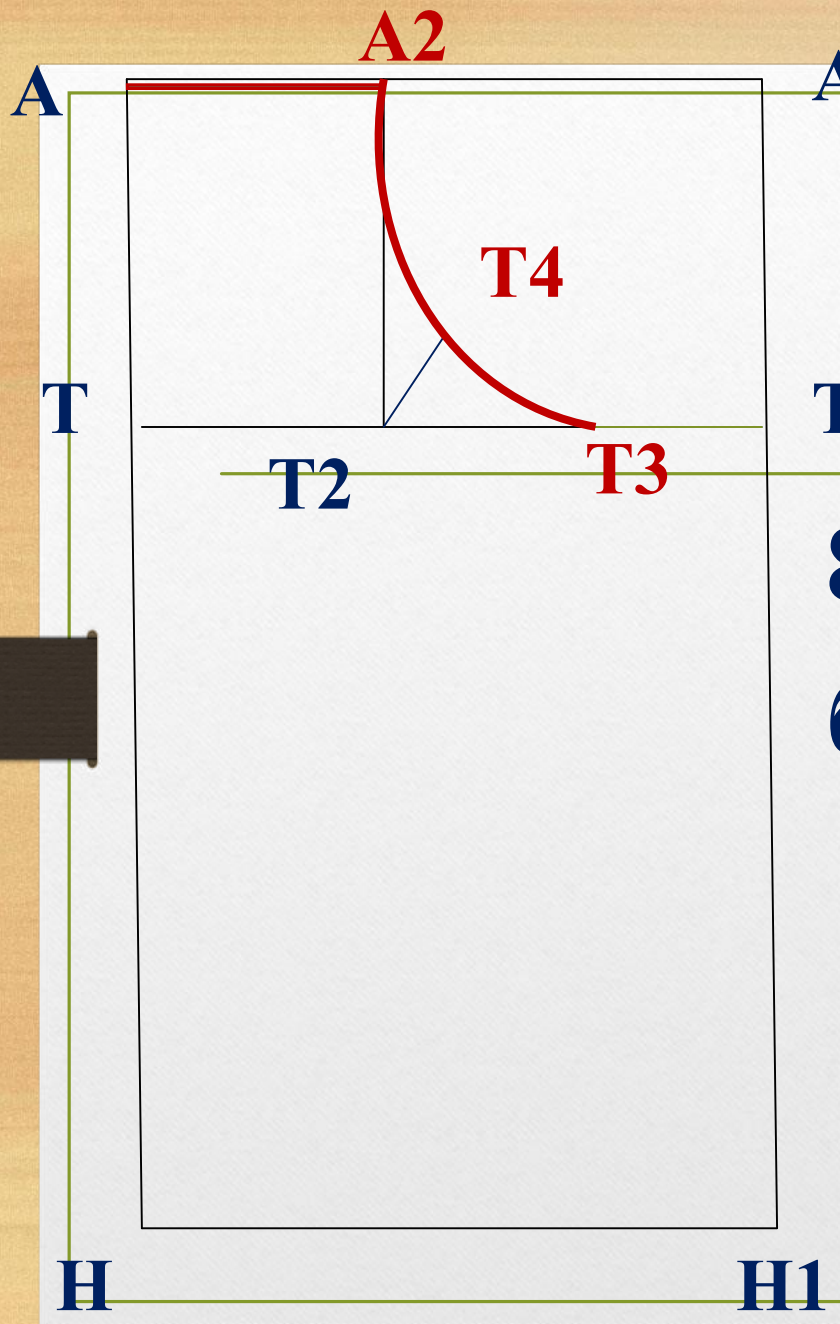

Из (·) T2 проводим биссектрису = 5 см.

(·) T4

8. Из (·) T2 проводим биссектрису = 4 см.

⇒ (·) T4

9.

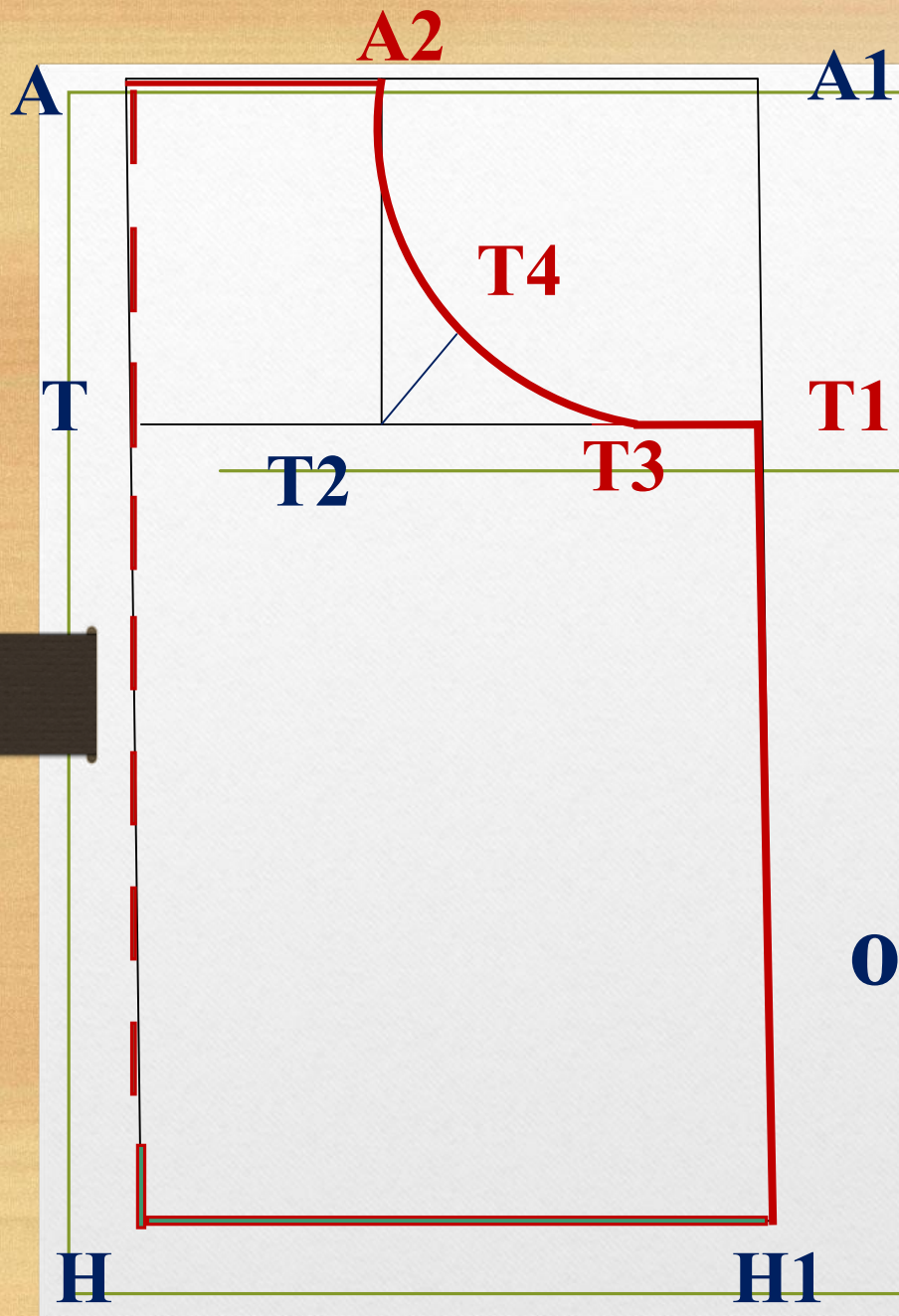

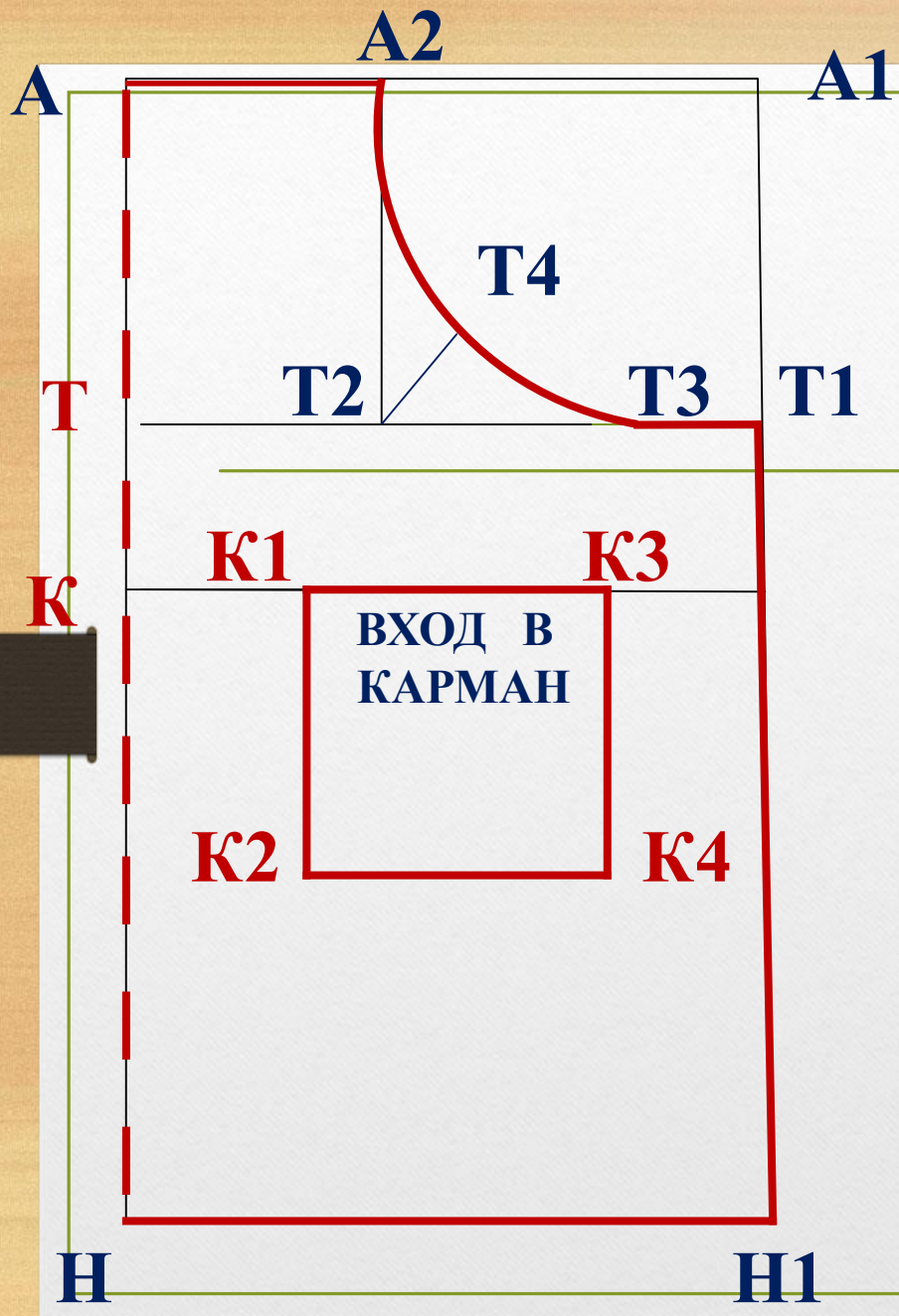

Оформляем нагрудник по (·) A2,T4, T3.

9.Оформляем нагрудник по (·) A2,T4, T3,T1; и обводим фартук по точкам A,T,H,H1,T1,T3;

10. Построение кармана:

↓ Т К = 7 см.

К К1 = 7см. →

К1К2=К1К3=

=К3К4=15 см.

Построение пояса и бретелей.

1. Ширина пояса . ПП1 =7см.
2.

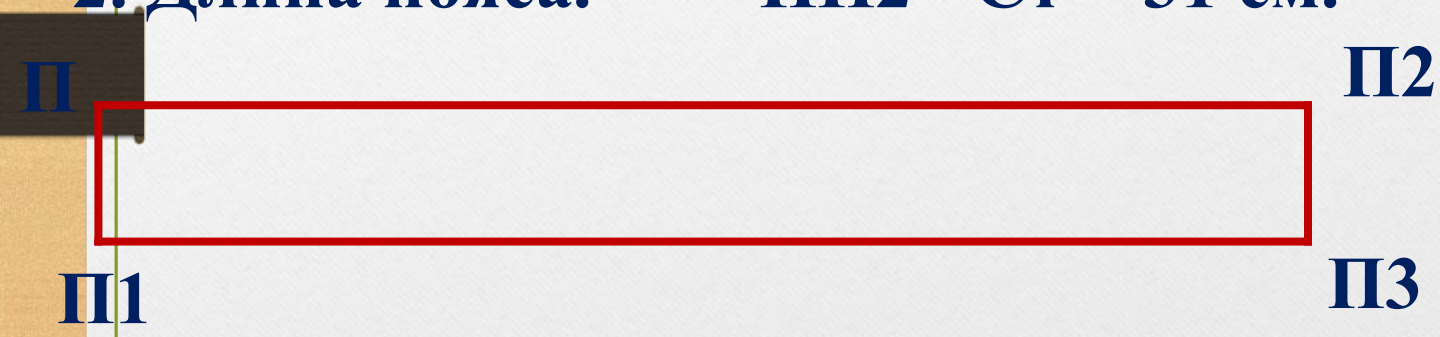

Длина пояса. ПП2= Ст = 31 см.

3. Ширина бретели. ББ1 = 7см.
4.

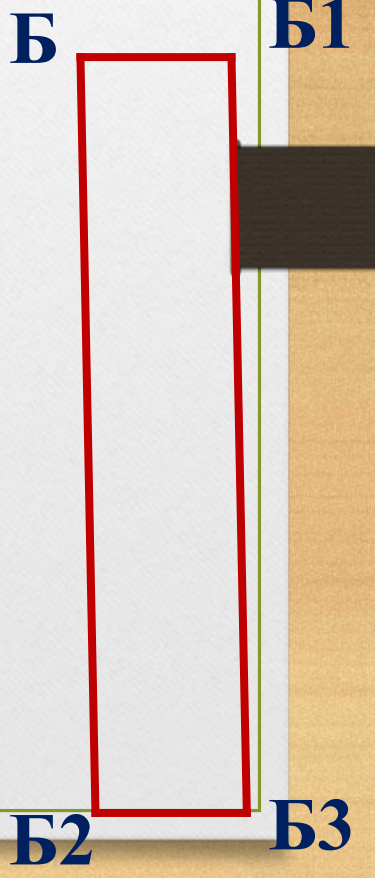

Длина бретели. Б1Б2 = 50 см.

Рефлексия

было интересно…
было трудно…
теперь я могу…
я научилась…
меня удивило…
мне захотелось…

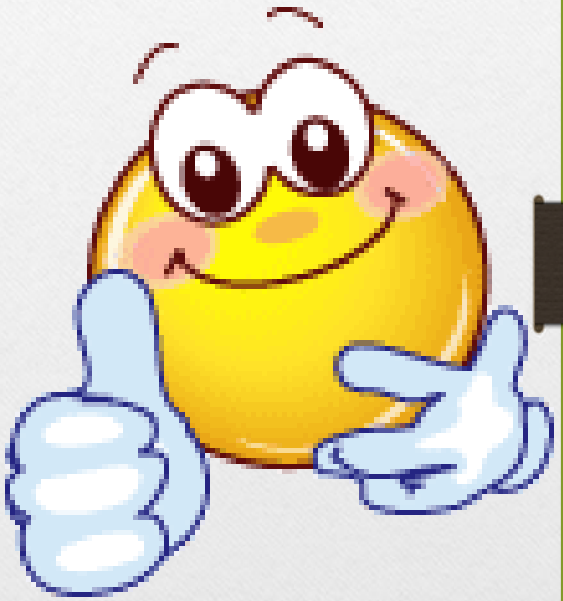