Развитие психических процессов у детей с ЗПР

Учитель – логопед
МАДОУ "ДС №5 «Крепыш»
Костылева О.Н.

Чего не хватает на каждой картинке?

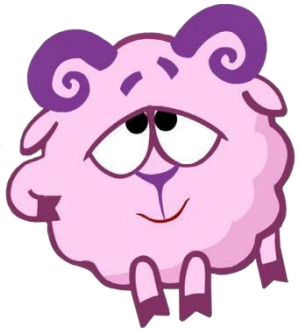

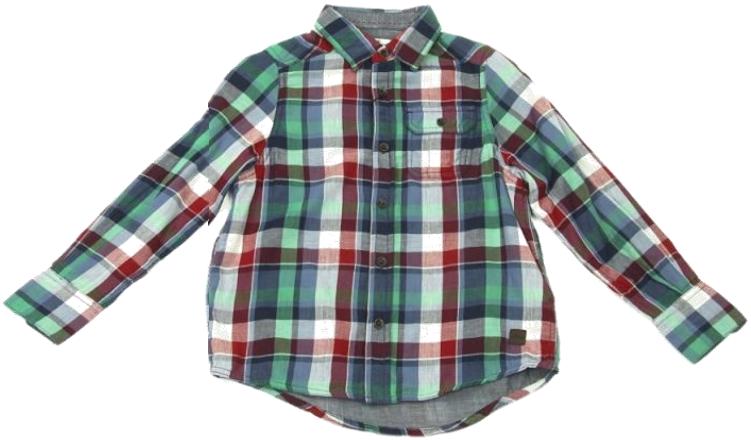

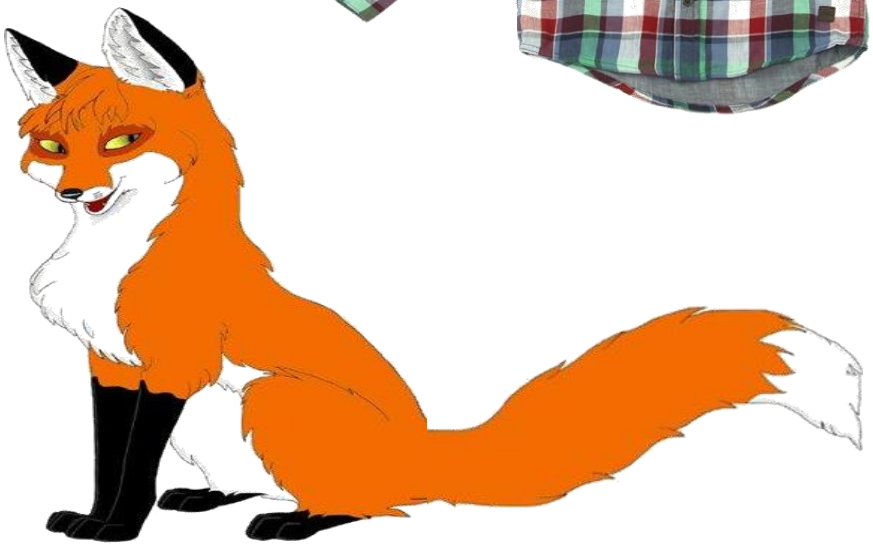

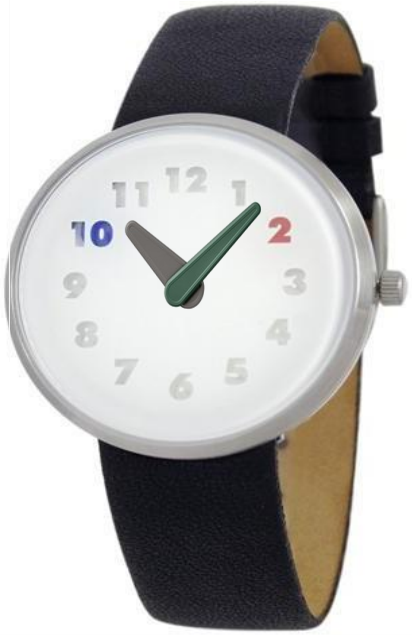

Помоги белочке вспомнить, что она упаковала?

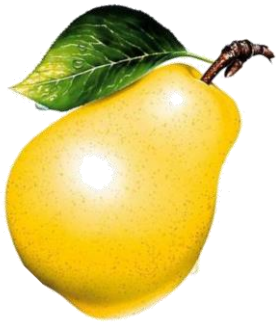

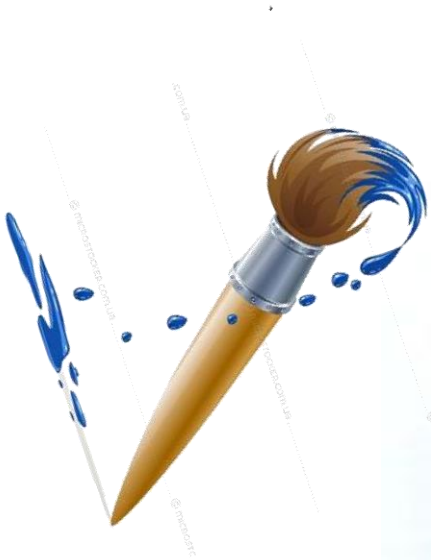

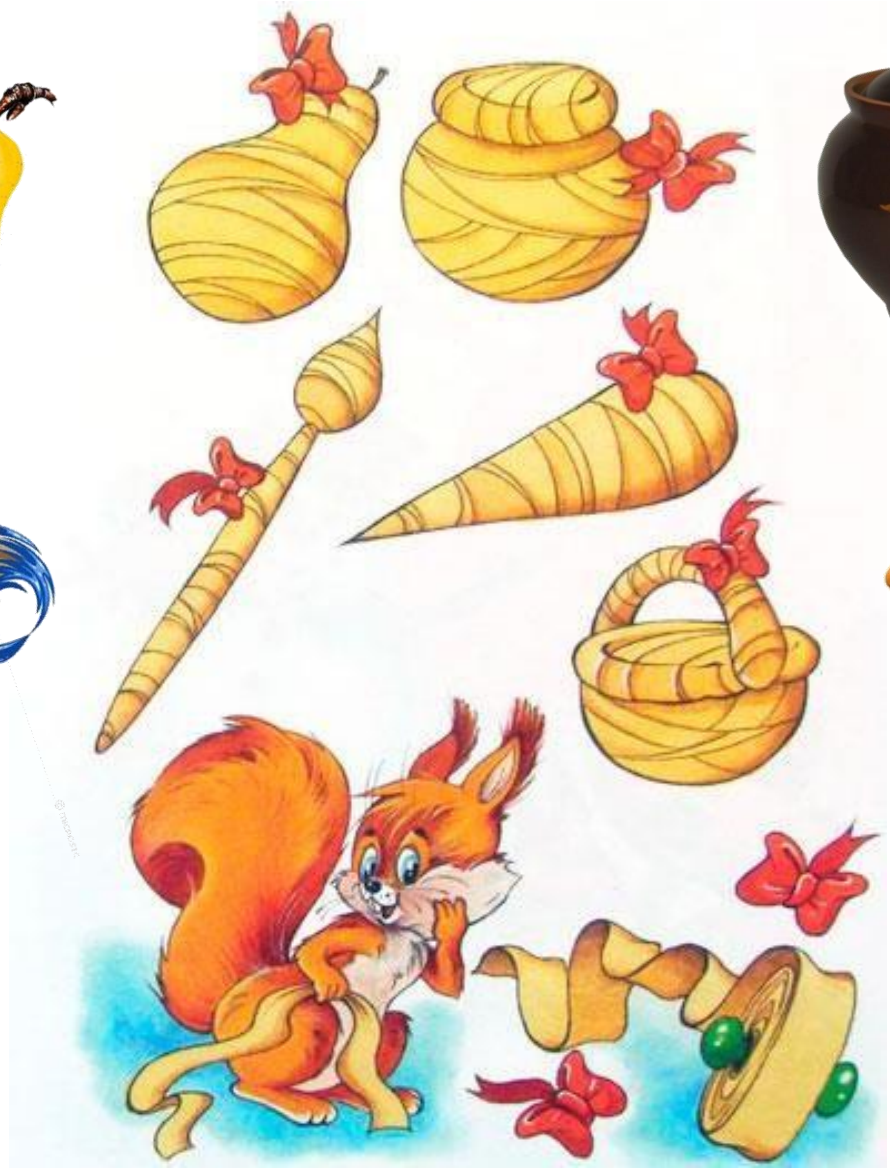

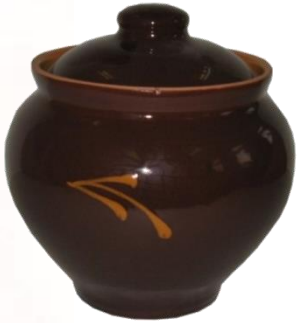

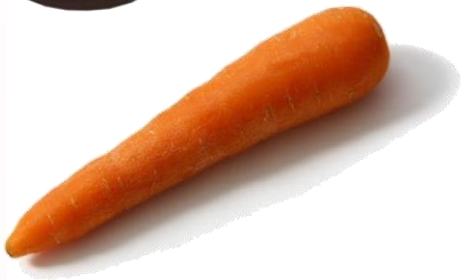

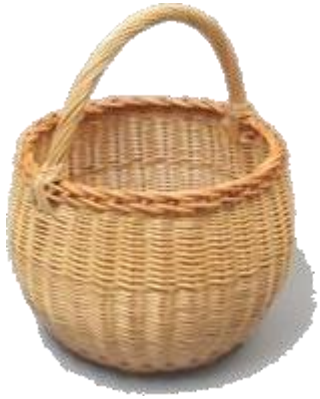

Подбери заплатки к геометрическим фигурам

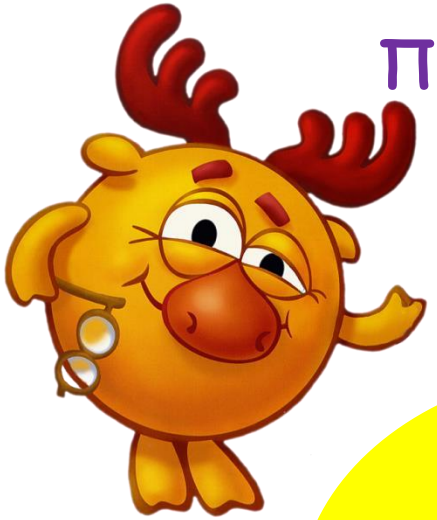

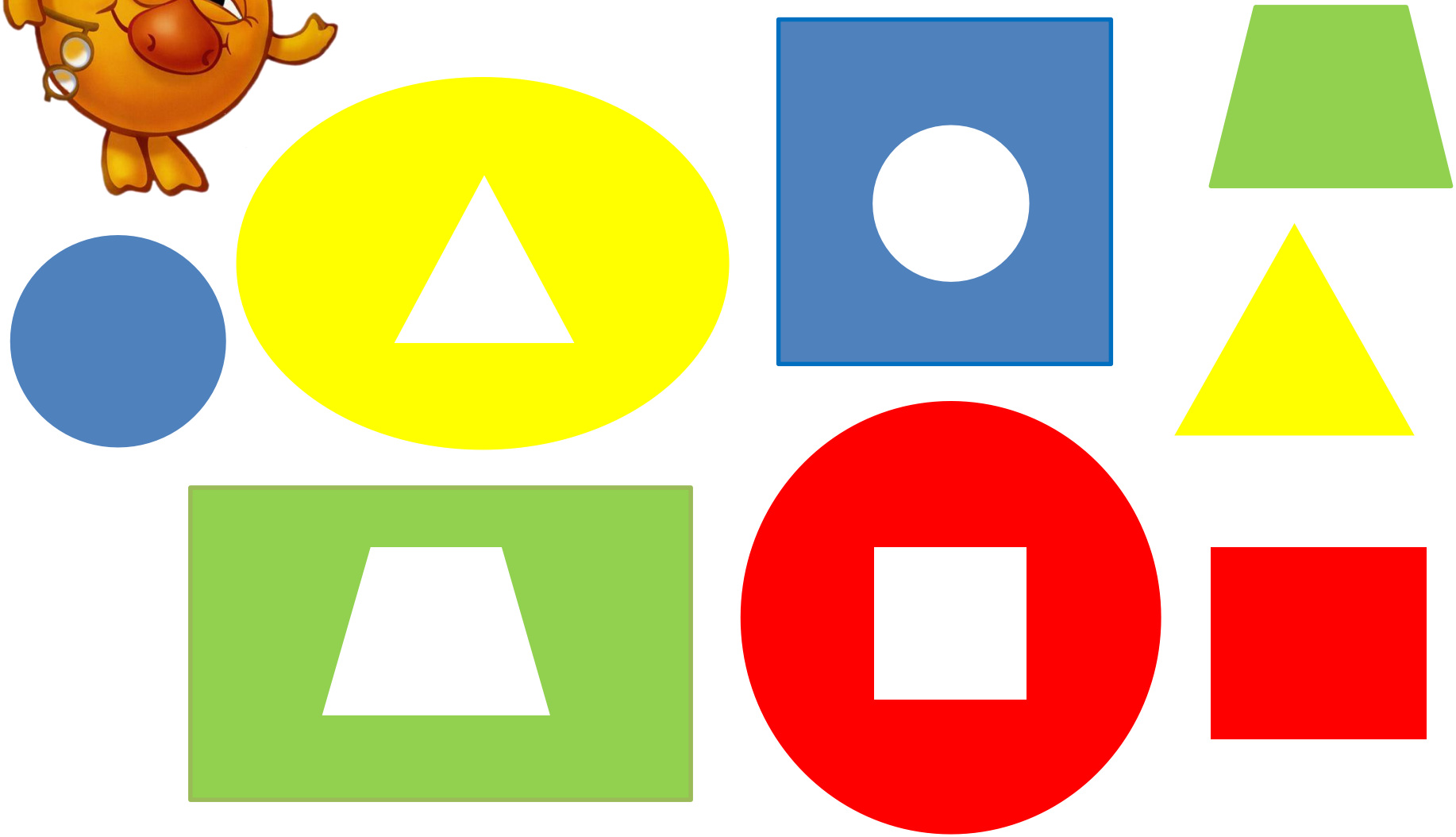

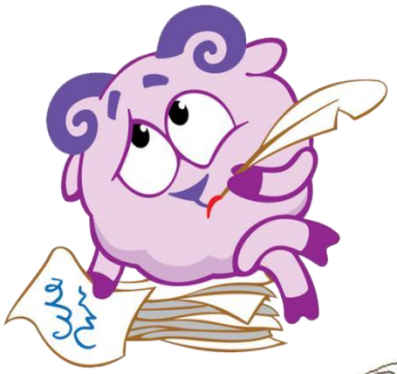

Для каждого рисунка найди пару. Расскажи что было сначала, а что – потом?

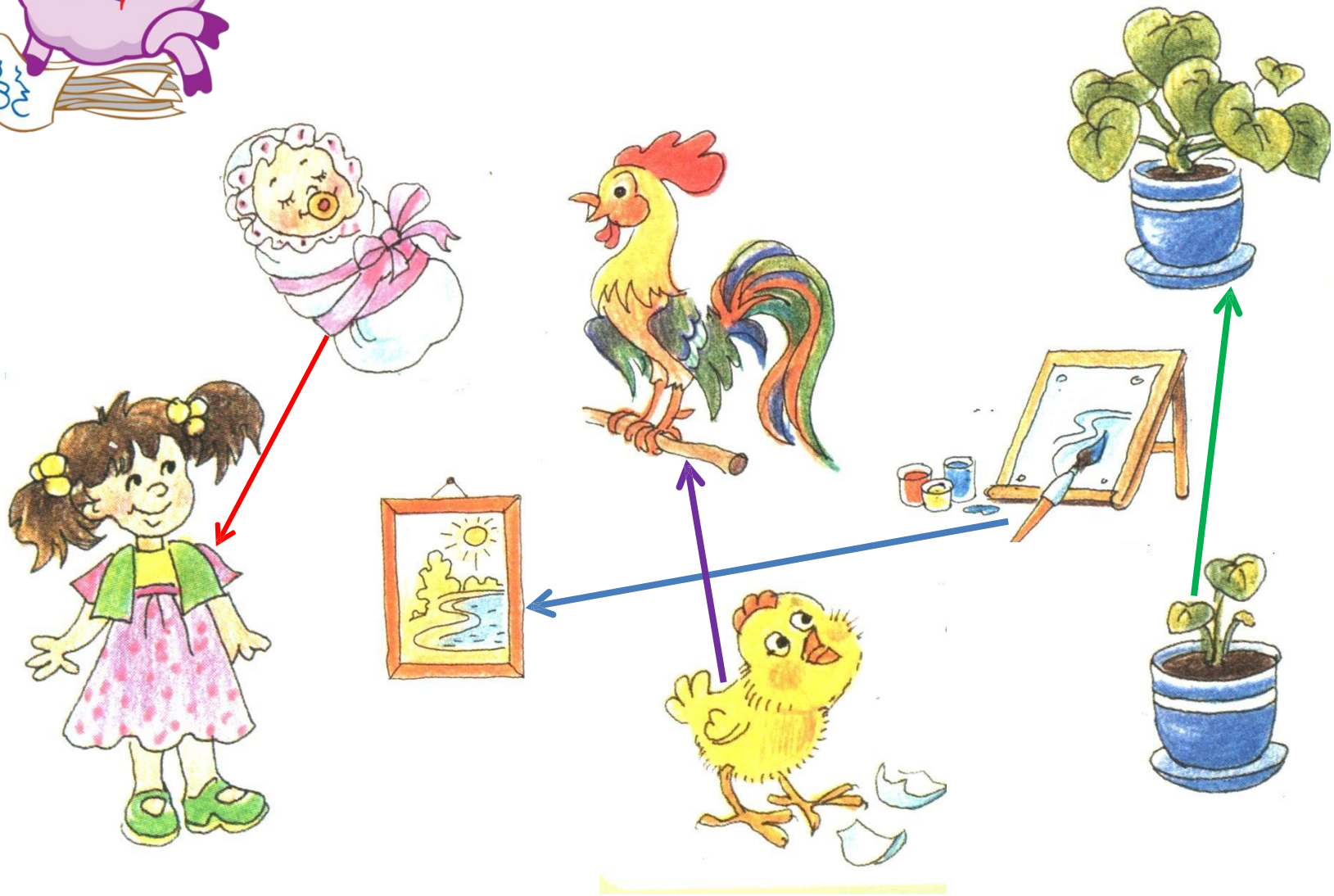

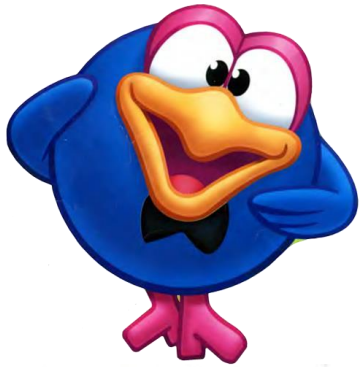

Какой гриб надо повесить следующим?

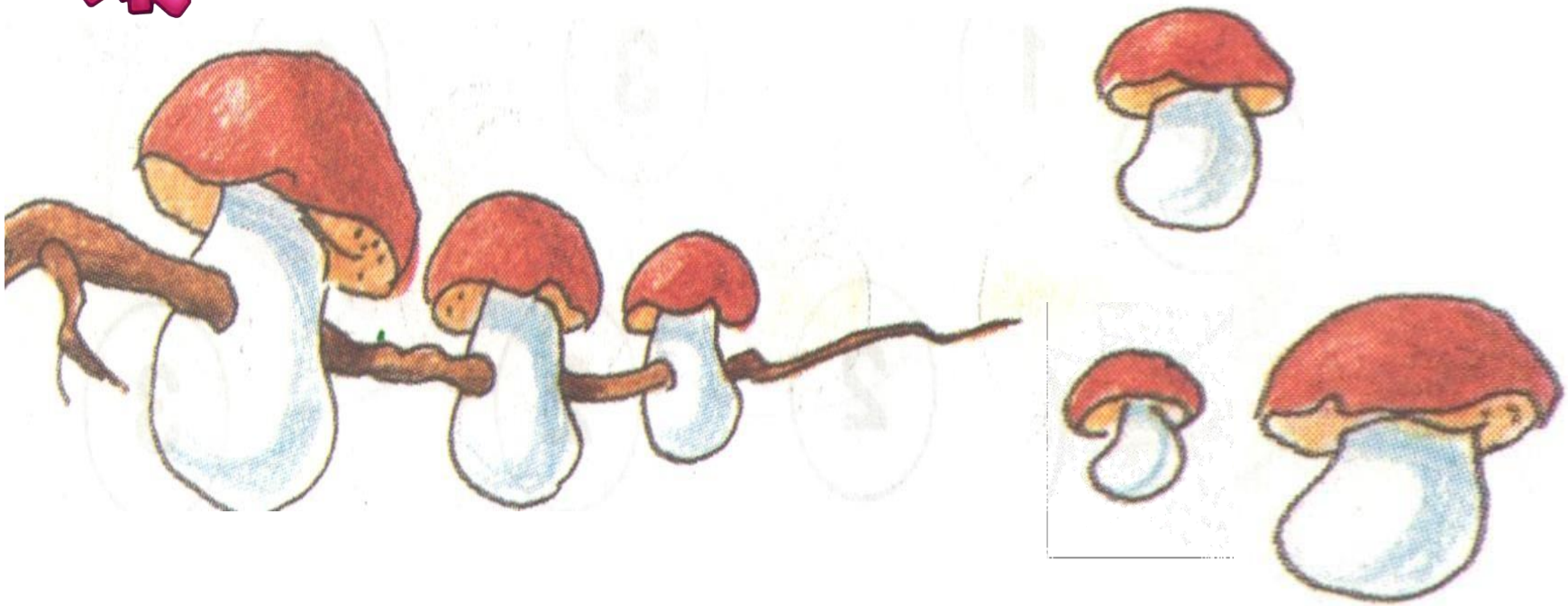

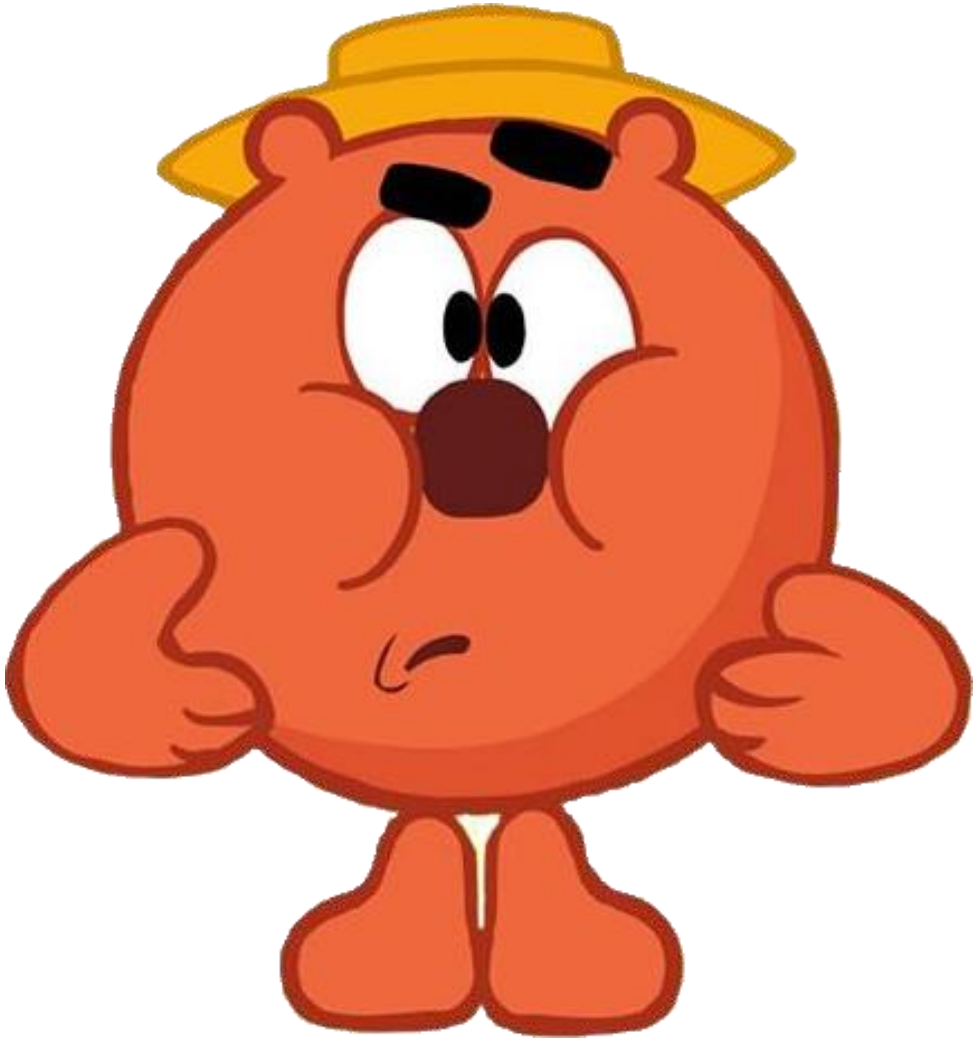

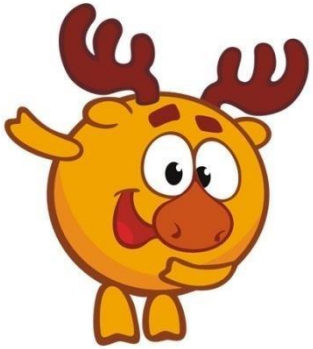

Соедини животных с цифрой, соответствующей количеству ног

0

4

2

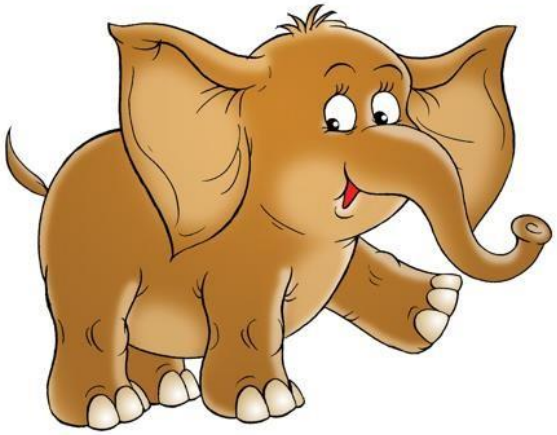

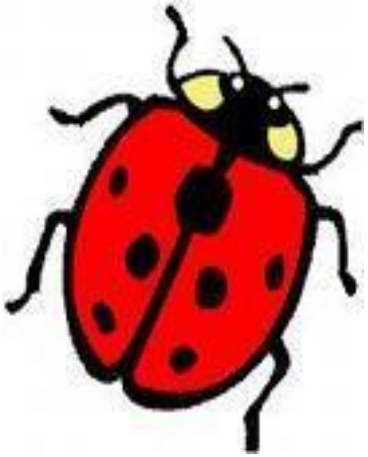

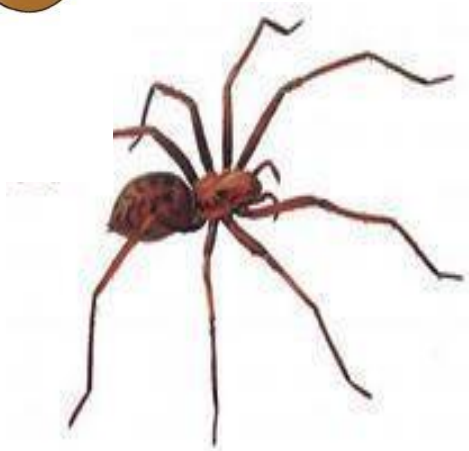

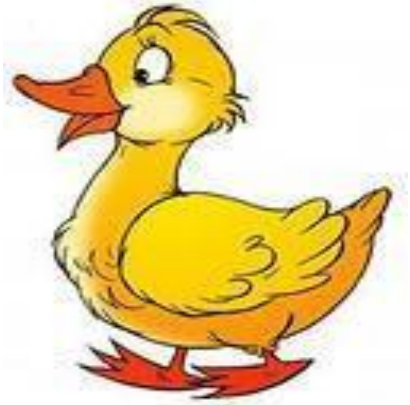

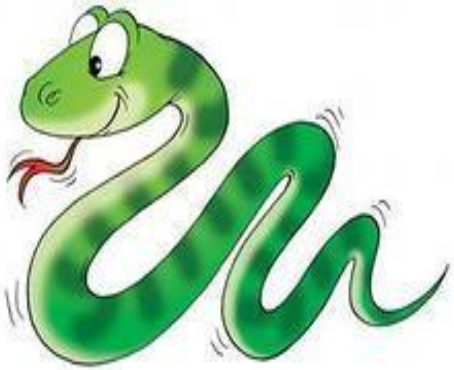

6

8

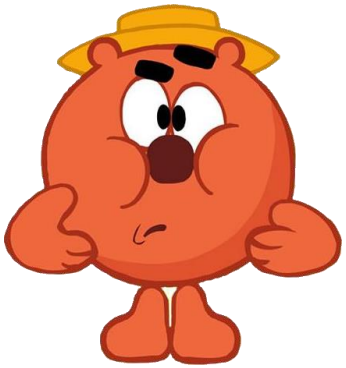

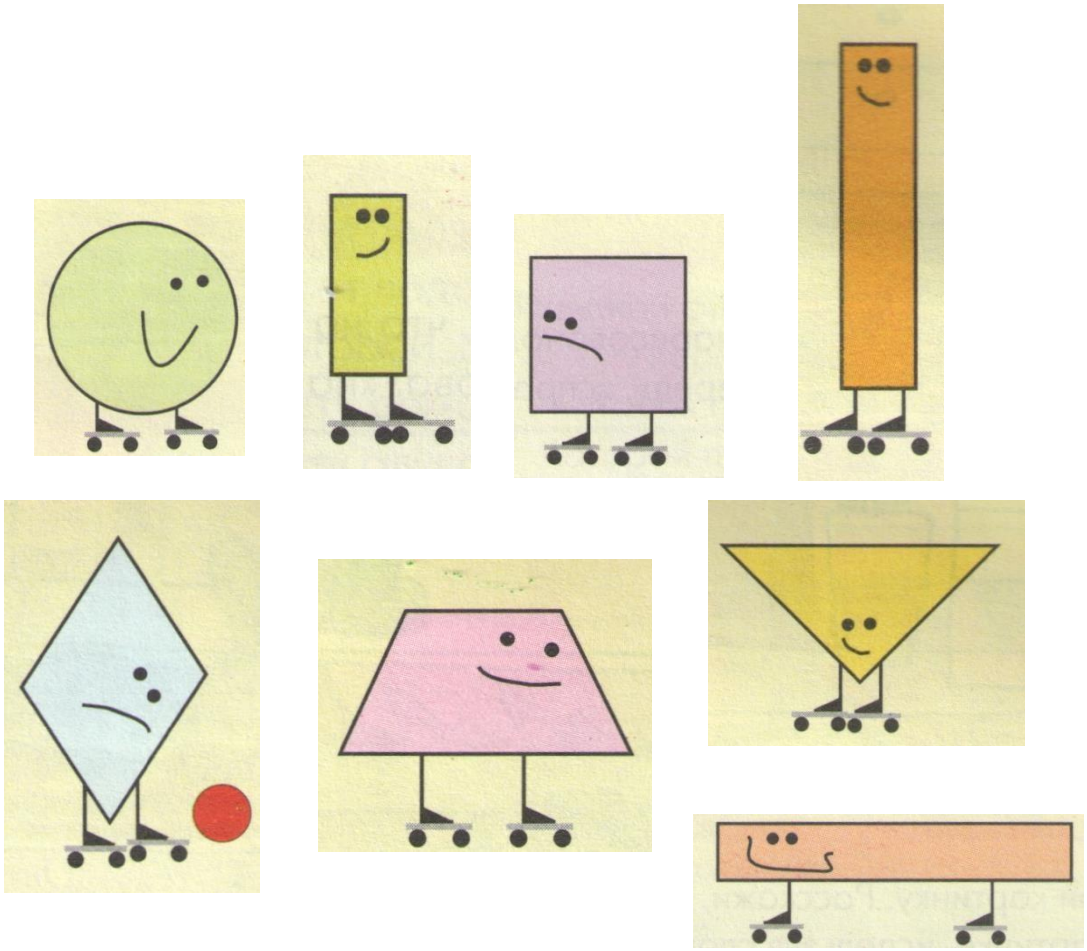

Назови фигуры которые катятся влево.
Назови фигуры , которые катятся вправо.

Проводи машину в свой гараж

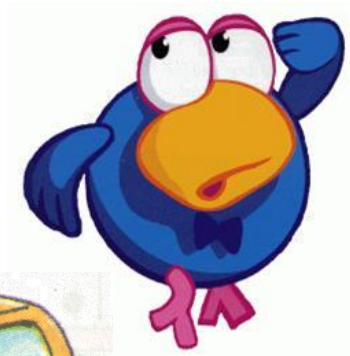

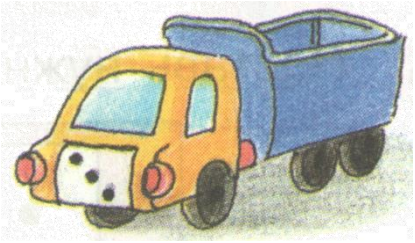

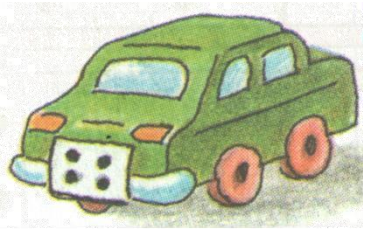

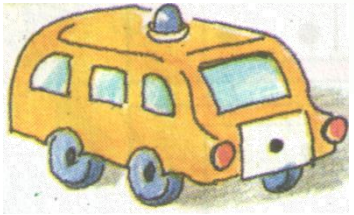

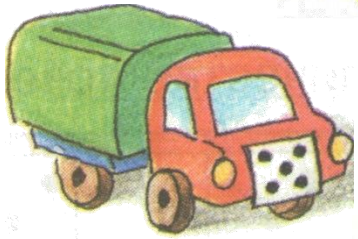

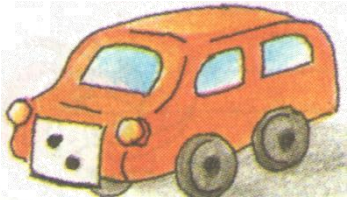

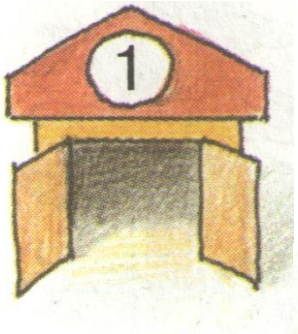

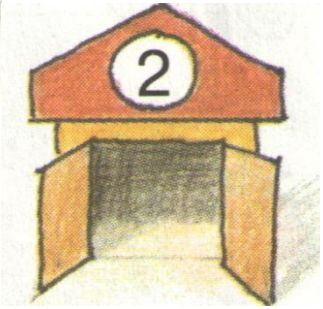

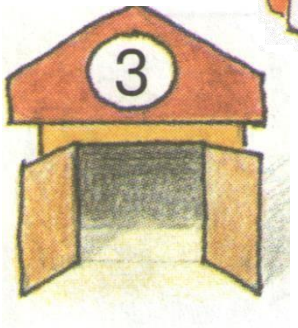

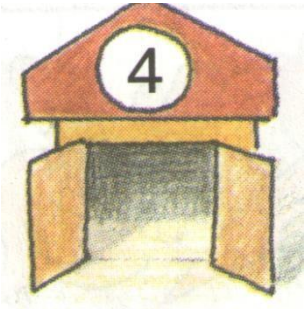

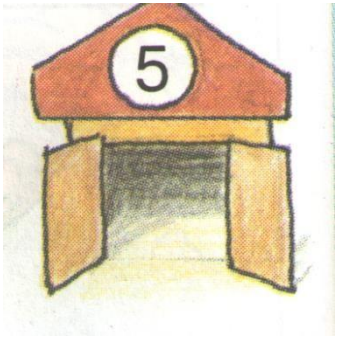

Кто, где живет?

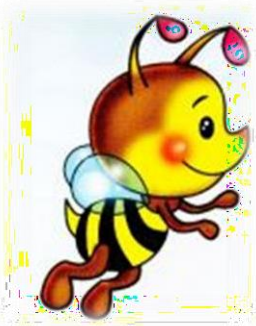

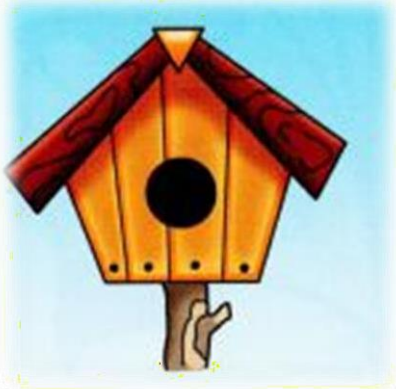

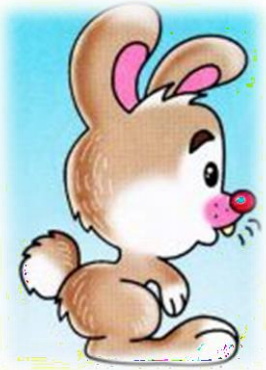

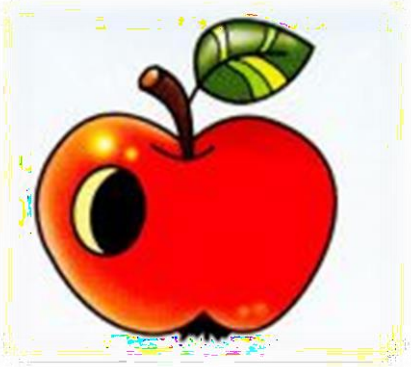

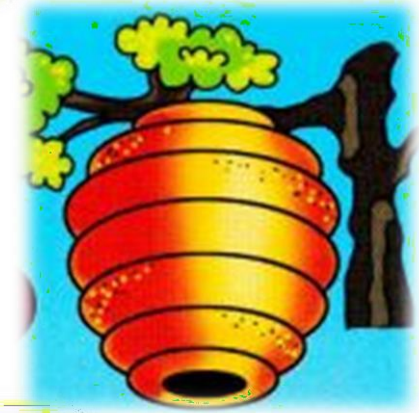

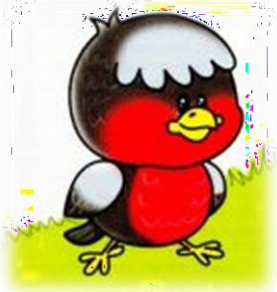

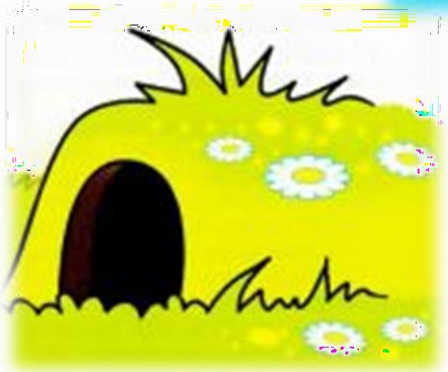

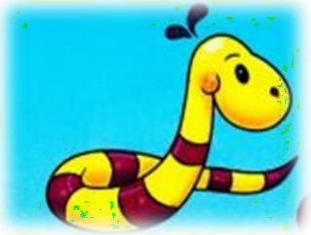

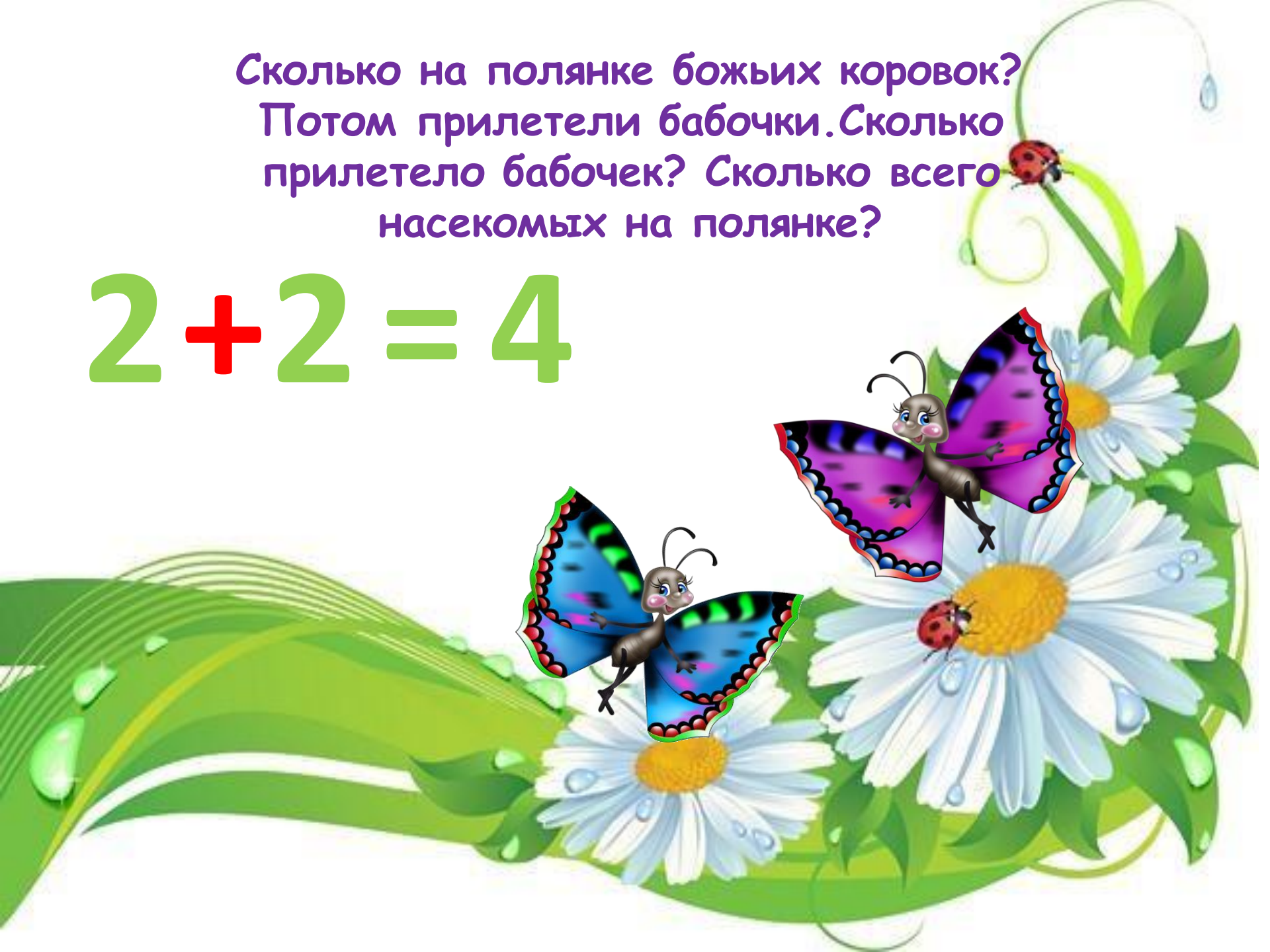

Сколько на полянке божьих коровок? Потом прилетели бабочки.Сколько прилетело бабочек? Сколько всего насекомых на полянке?

2+2=4

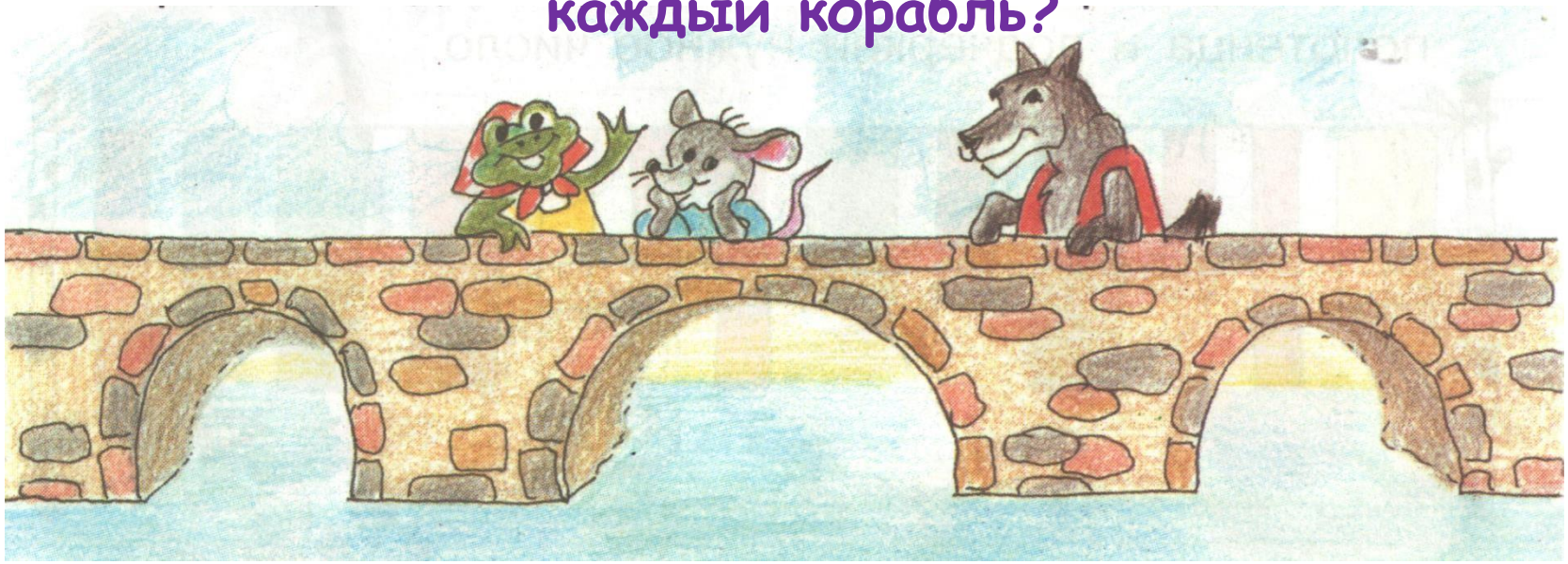

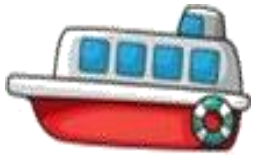

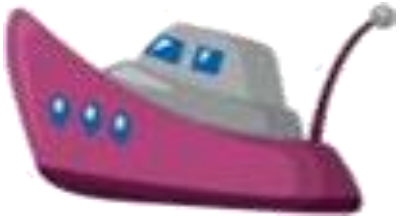

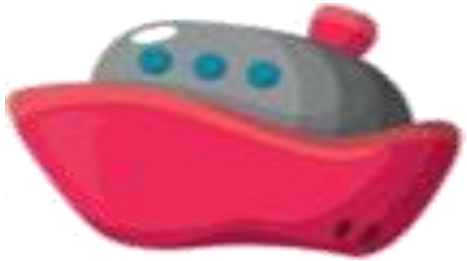

3 корабля отправляются одновременно в путь. Подумай, под какой аркой сможет проплыть каждый корабль?

Найди лишнюю картинку в каждом ряду

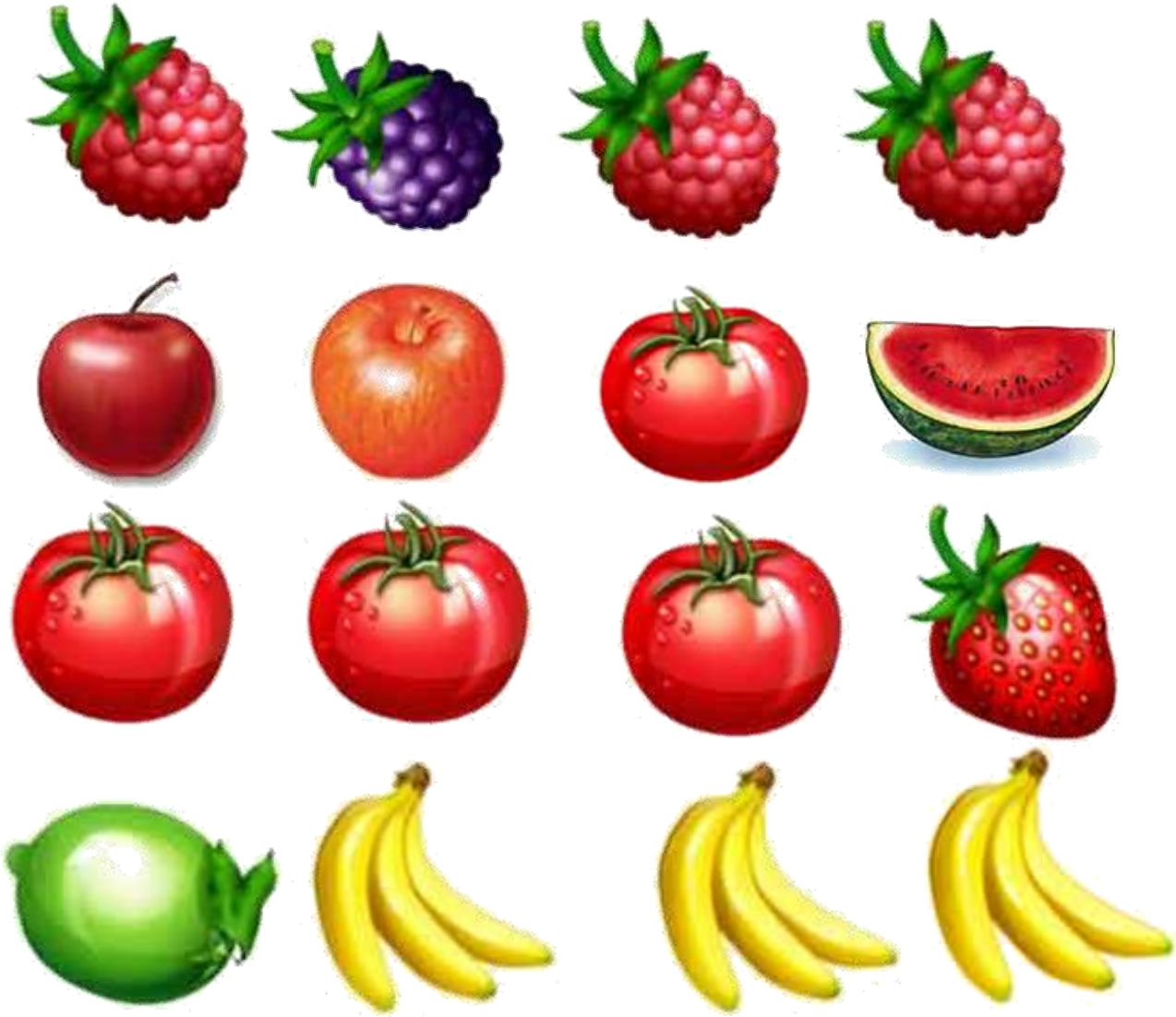

Молодцы!