Группа «Крохи» в теремке, не выходя из дома

Развитие элементарных математических представлений: «Число и цифра 3»

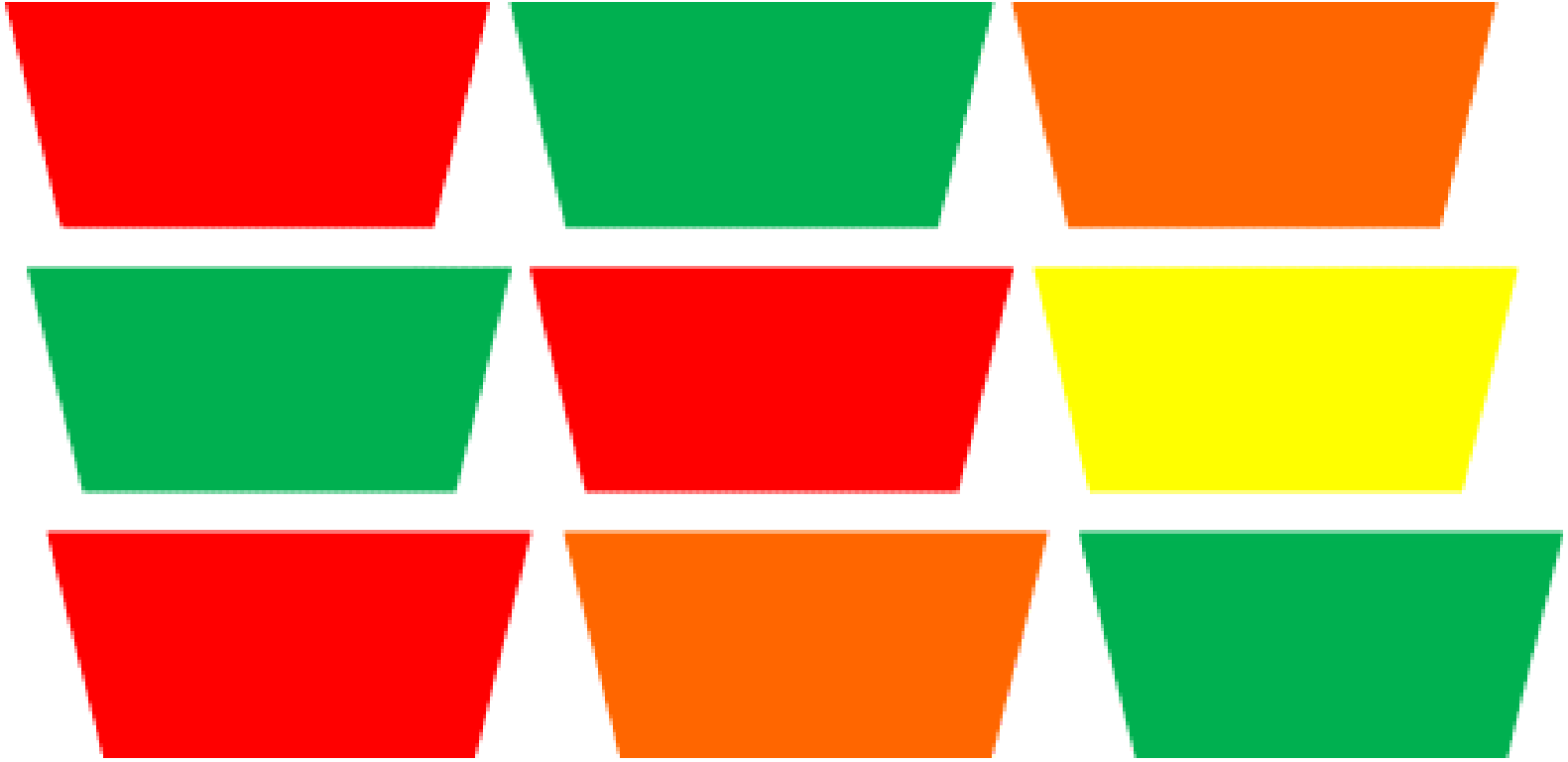

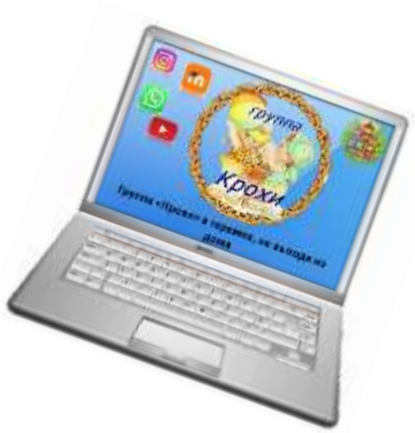

Сколько лодок зелёного цвета?

Сколько лодок красного цвета?

2 лодки какого цвета изображены на картинке?

1 лодка какого цвета изображена на данной картинке?

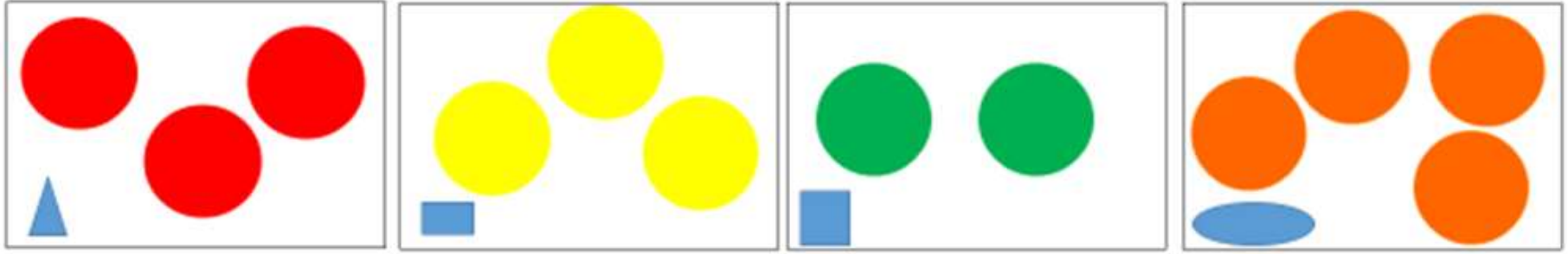

-Выберите карточку, на которой изображено 2 зелёных мяча, и назови фигуру этой карточки.

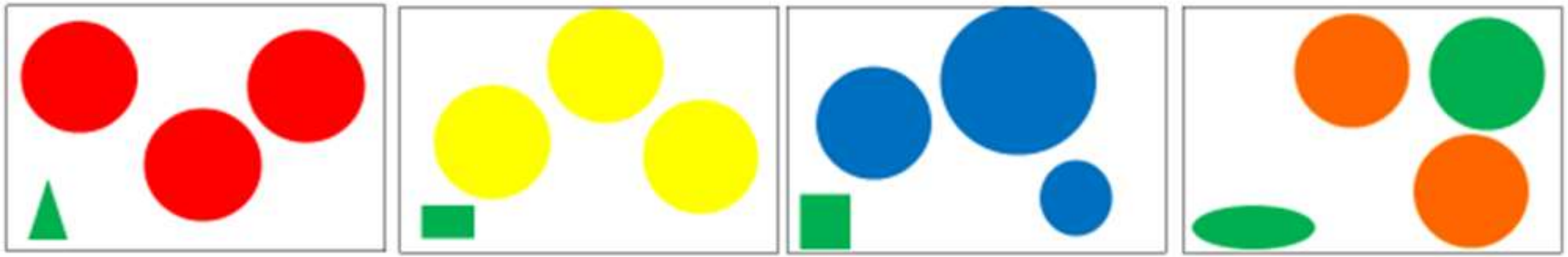

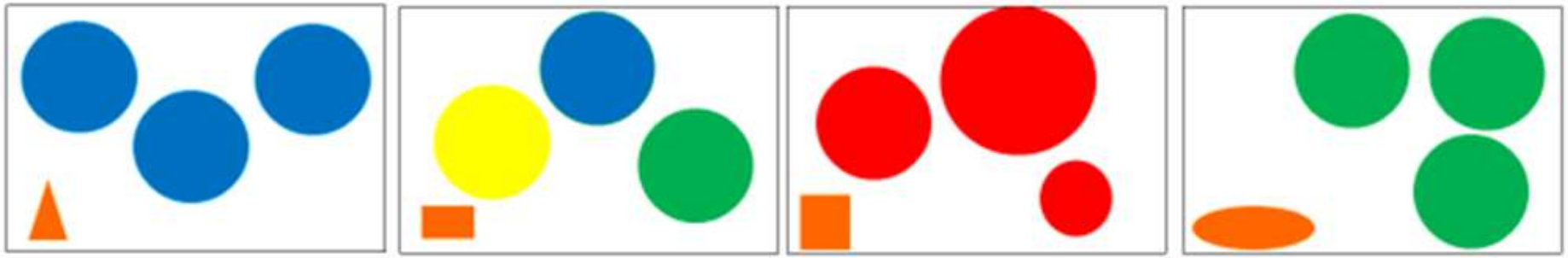

-Выберите карточку, на которой изображено три мяча, разные по размеру, и назовите фигуру этой карточки.

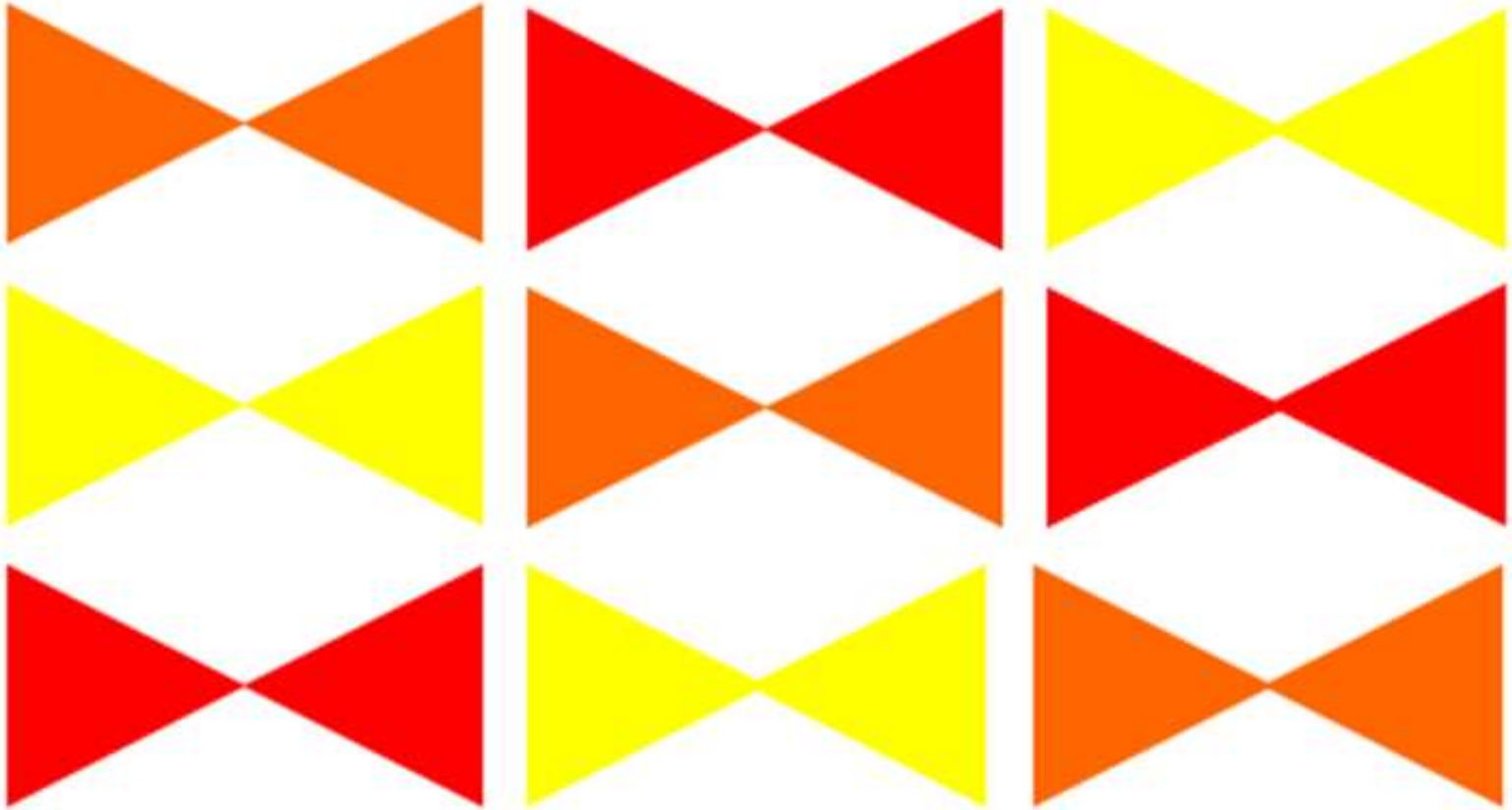

-Выберите карточку, на которой изображено три мяча, разные по цвету, и назовите фигуру этой карточки.

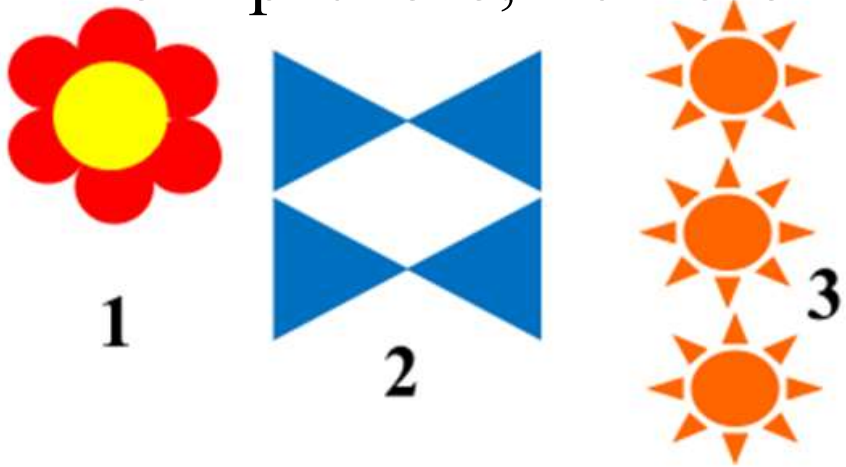

Сколько бантиков красного, жёлтого и оранжевого цвета?

Проверь, правильно ли подобраны цифры?