УРОК МАТЕМАТИКИ
2 КЛАСС

- Учитель начальных классов
Густова Ольга Николаевна

УРОК МАТЕМАТИКИ МЫ НАЧИНАЕМ,

ЕЩЕ ОДНУ ТАЙНУ СЕГОДНЯ УЗНАЕМ.

НЕ ОТВЛЕКАЙСЯ, ВНИМАТЕЛЕН БУДЬ,

ЗА НОВЫМИ ЗНАНИЯМИ ОТПРАВИМСЯ В

ПУТЬ!

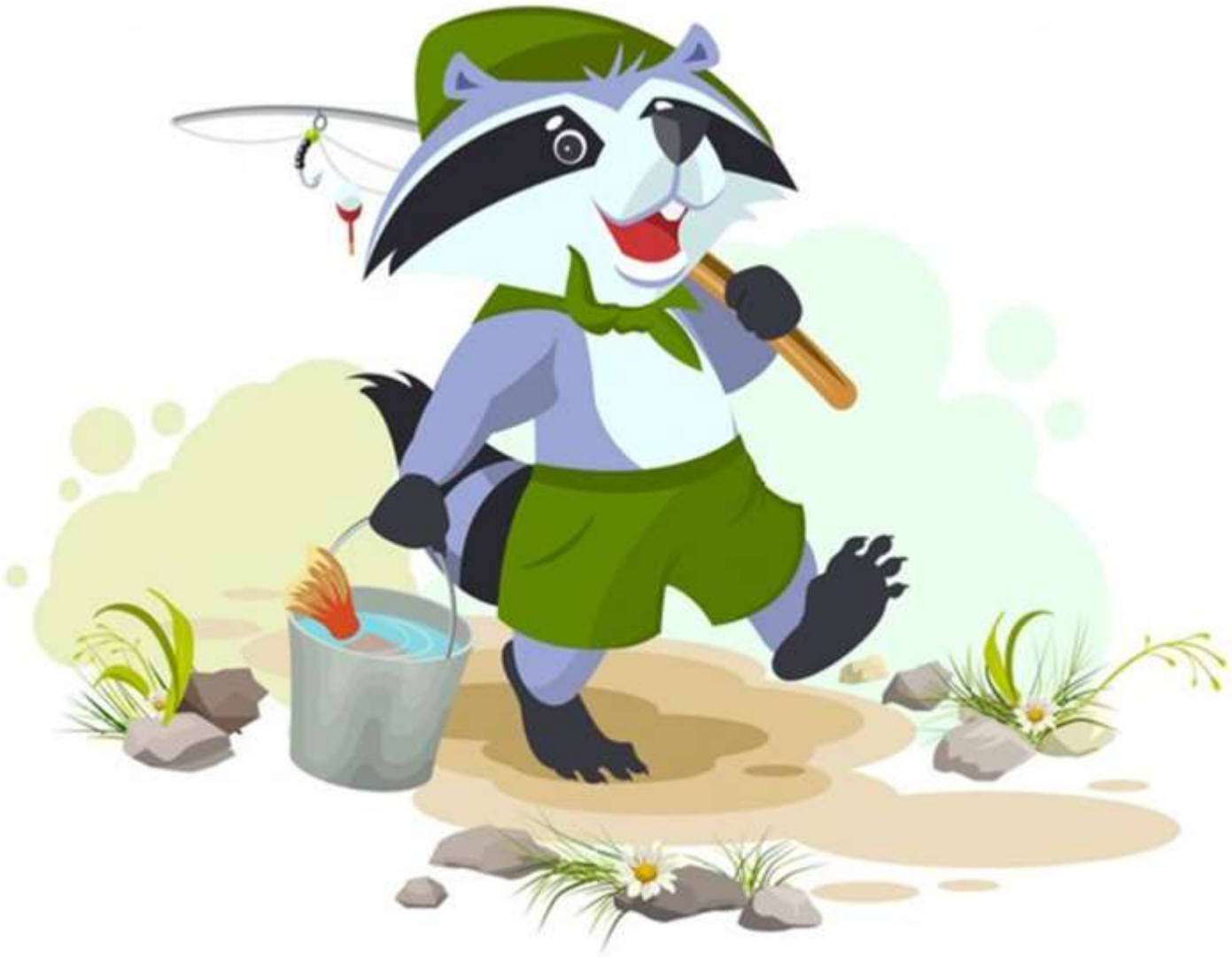

Енот поймал 14 рыбок. По дороге домой он выронил 5 рыбок и у него осталось 9 рыбок. Сколько рыбок выронил енот?

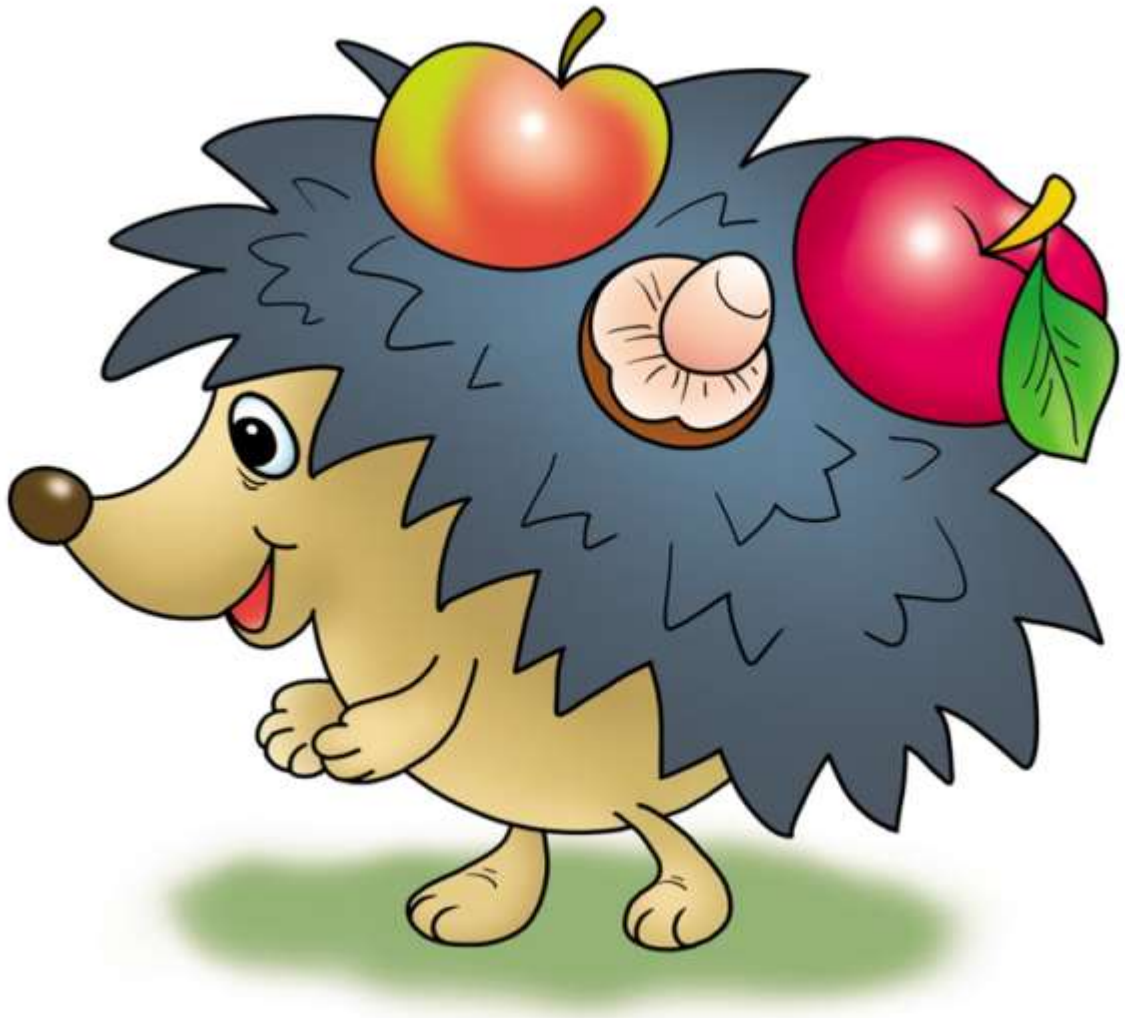

Белка подарила ежу 14 маленьких гриба, 3 больших гриба и 3 яблока. Сколько грибов подарила белка?

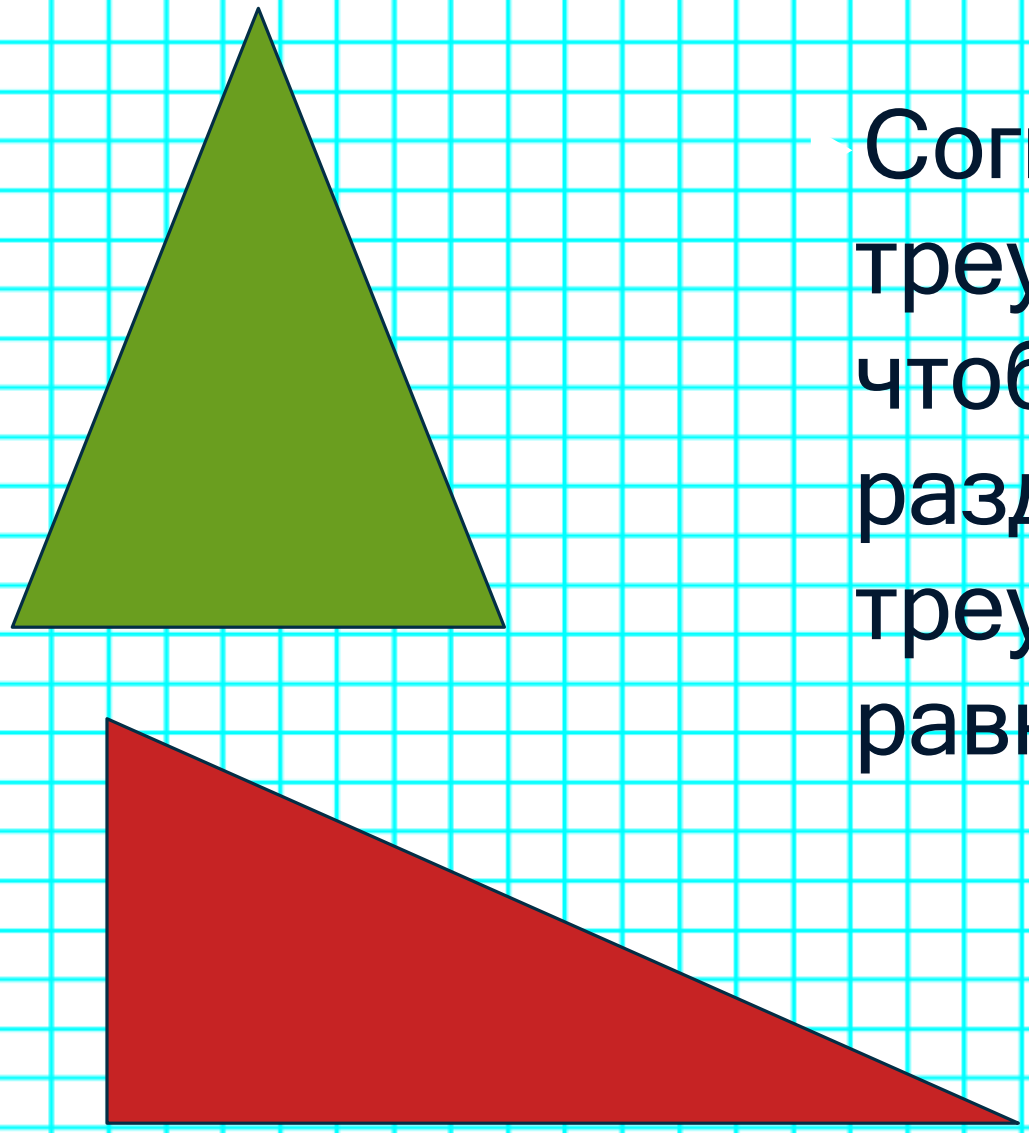

Согните треугольники так, чтобы линия сгиба разделила каждый треугольник на две равные части.

ЗАДАЧИ УРОКА:

- Узнать, что такое симметрия;
- Учиться распознавать симметричные фигуры;
- Учиться изображать симметричные фигуры.

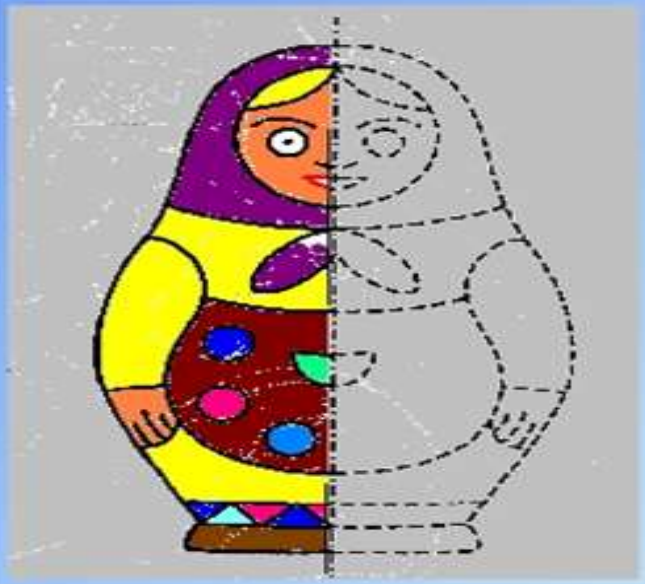

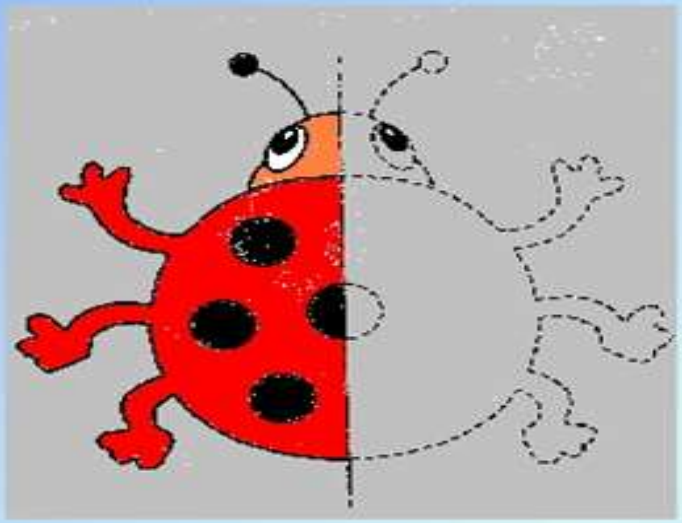

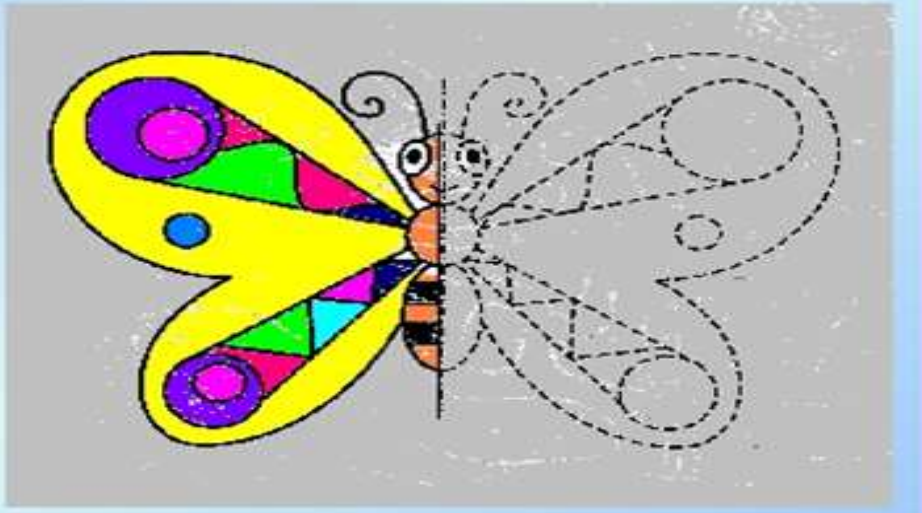

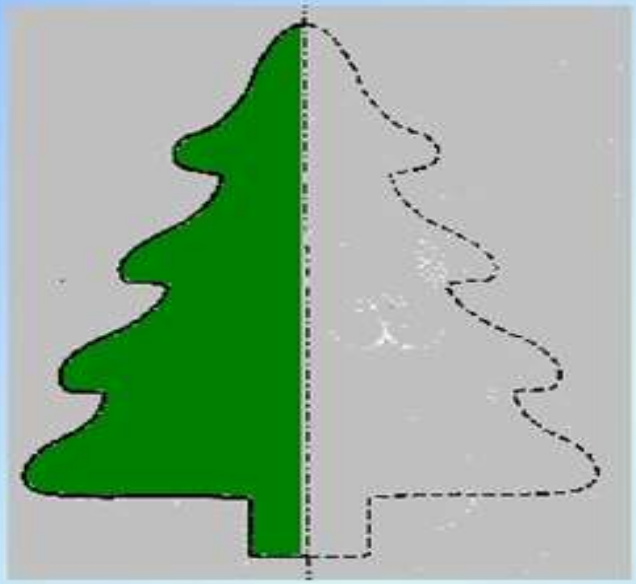

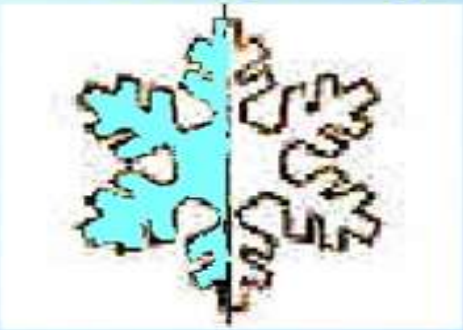

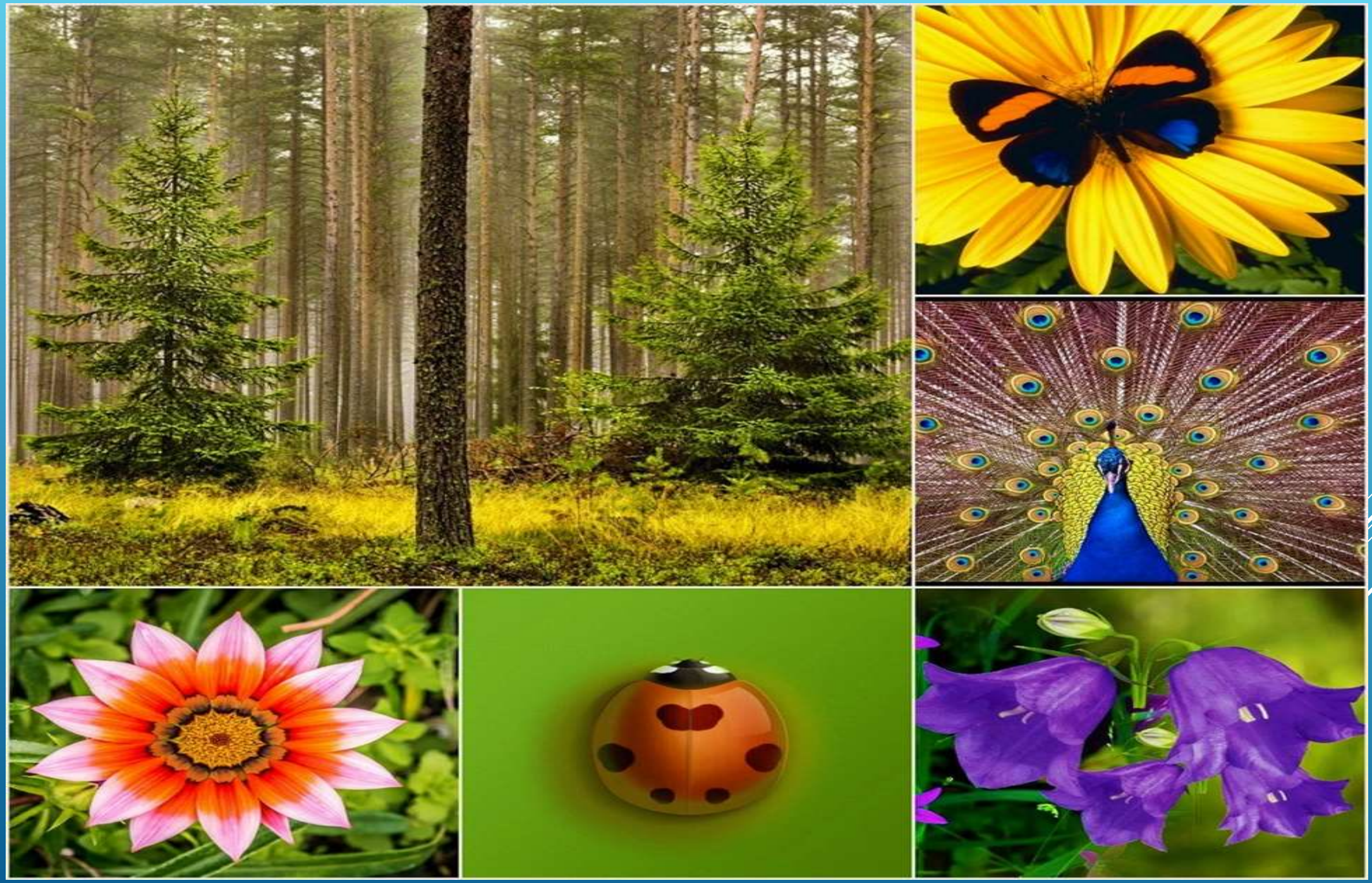

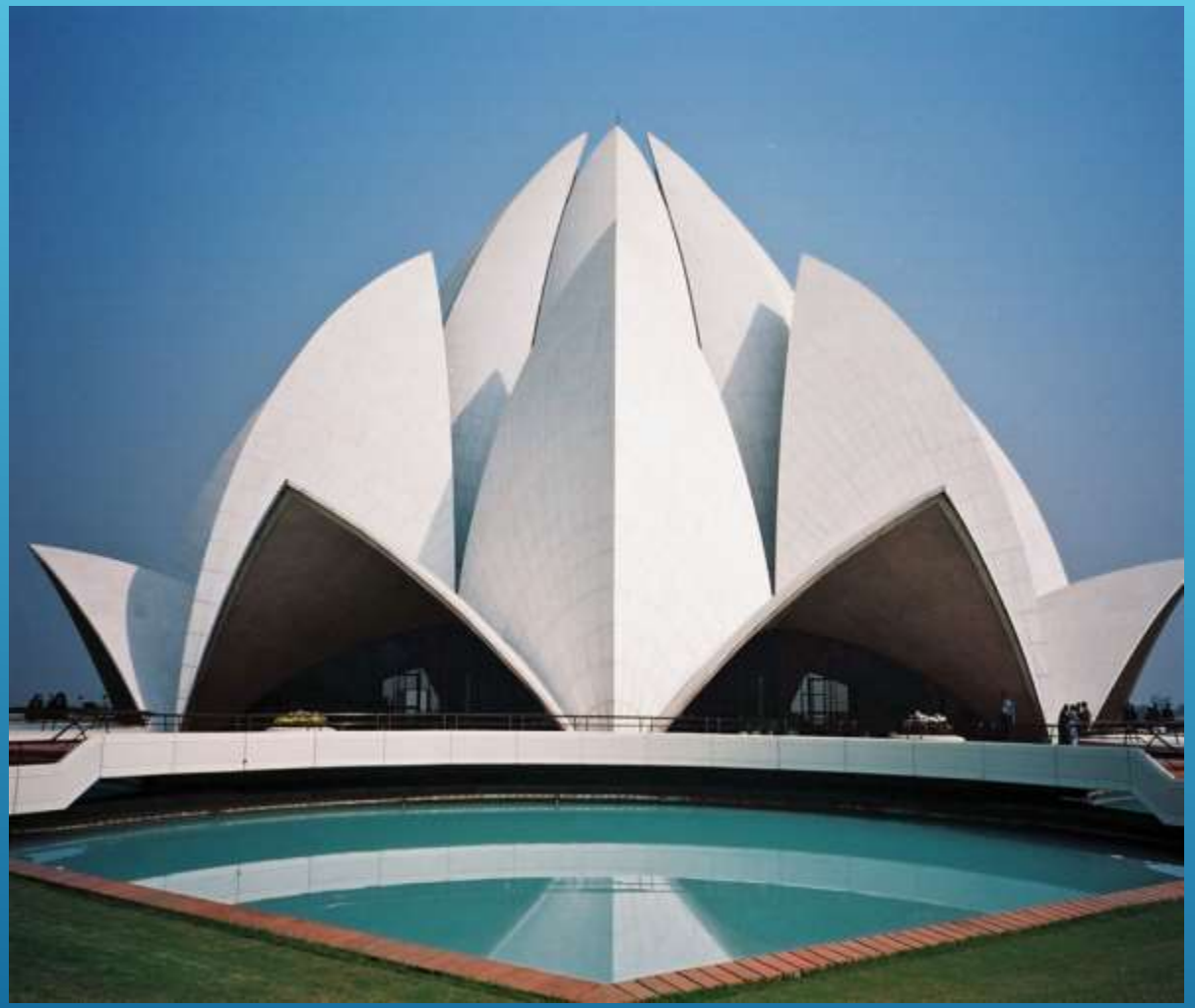

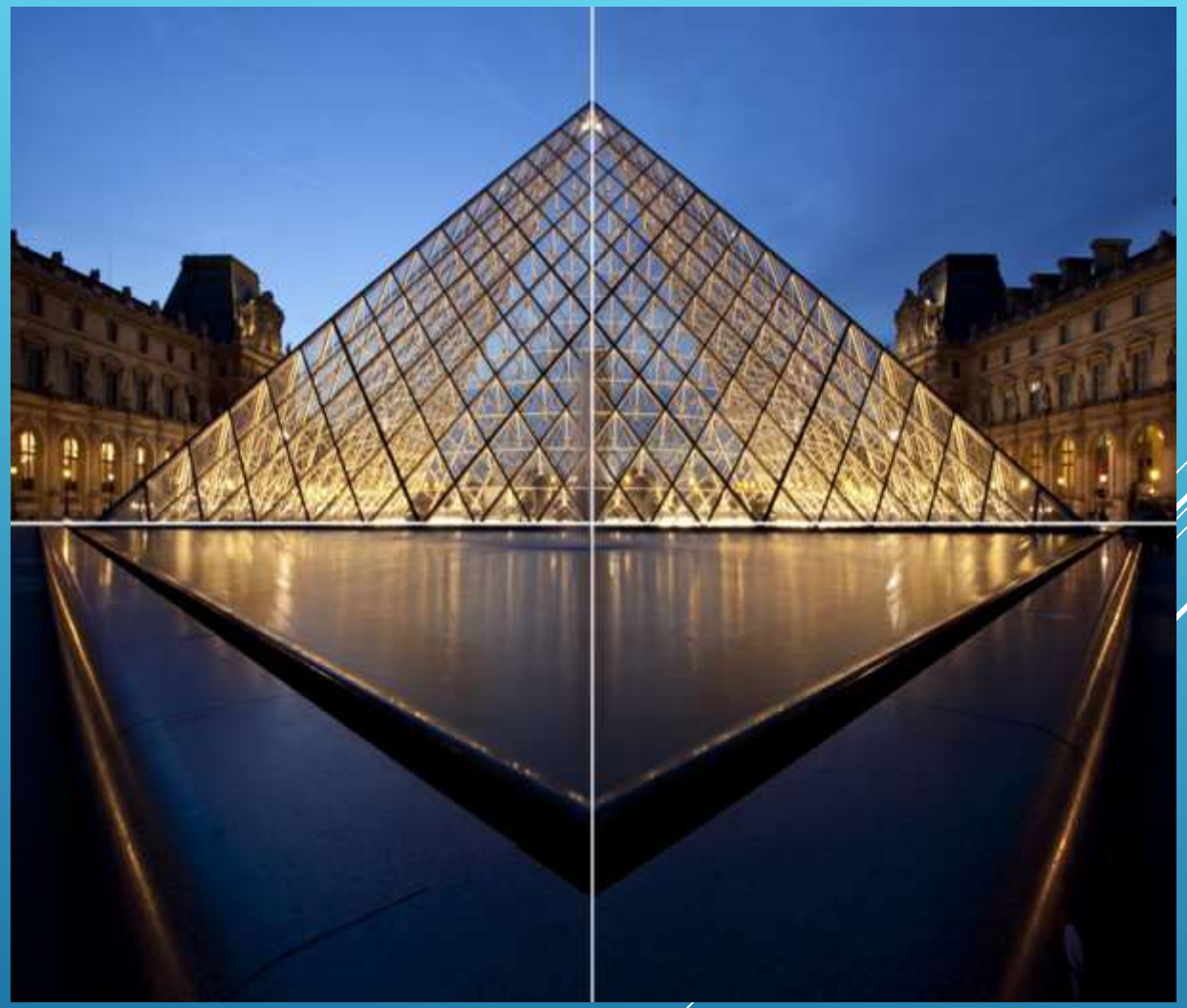

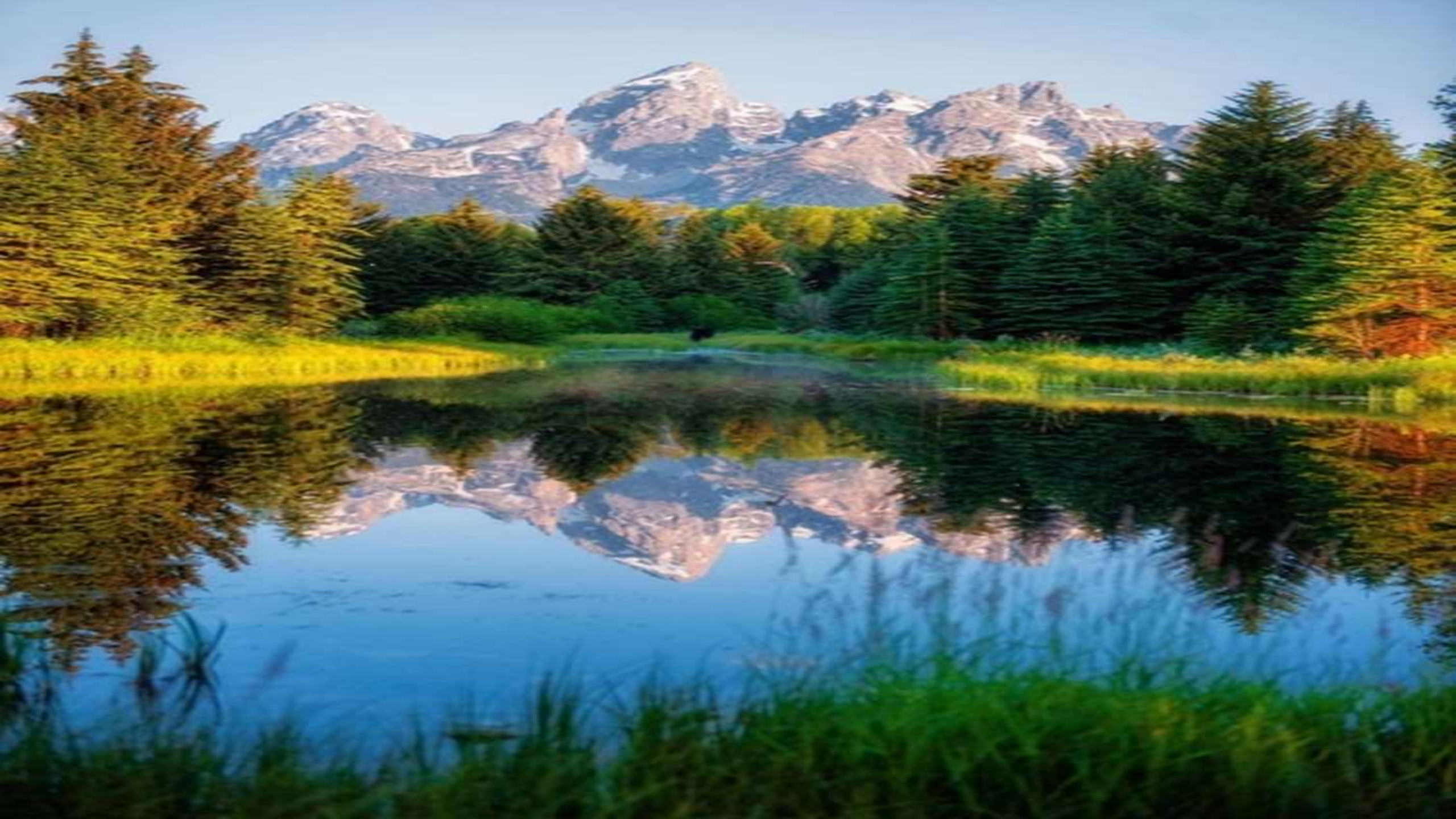

Эти фигуры называют
симметричными
относительно прямой линии,
а прямую линию называют
осью симметрии.

РАБОТА В ГРУППАХ

- Определить, симметричны ли фигуры;
- Определить сколько осей симметрии в каждой фигуре;
- Разбить фигуры на группы с учетом темы.

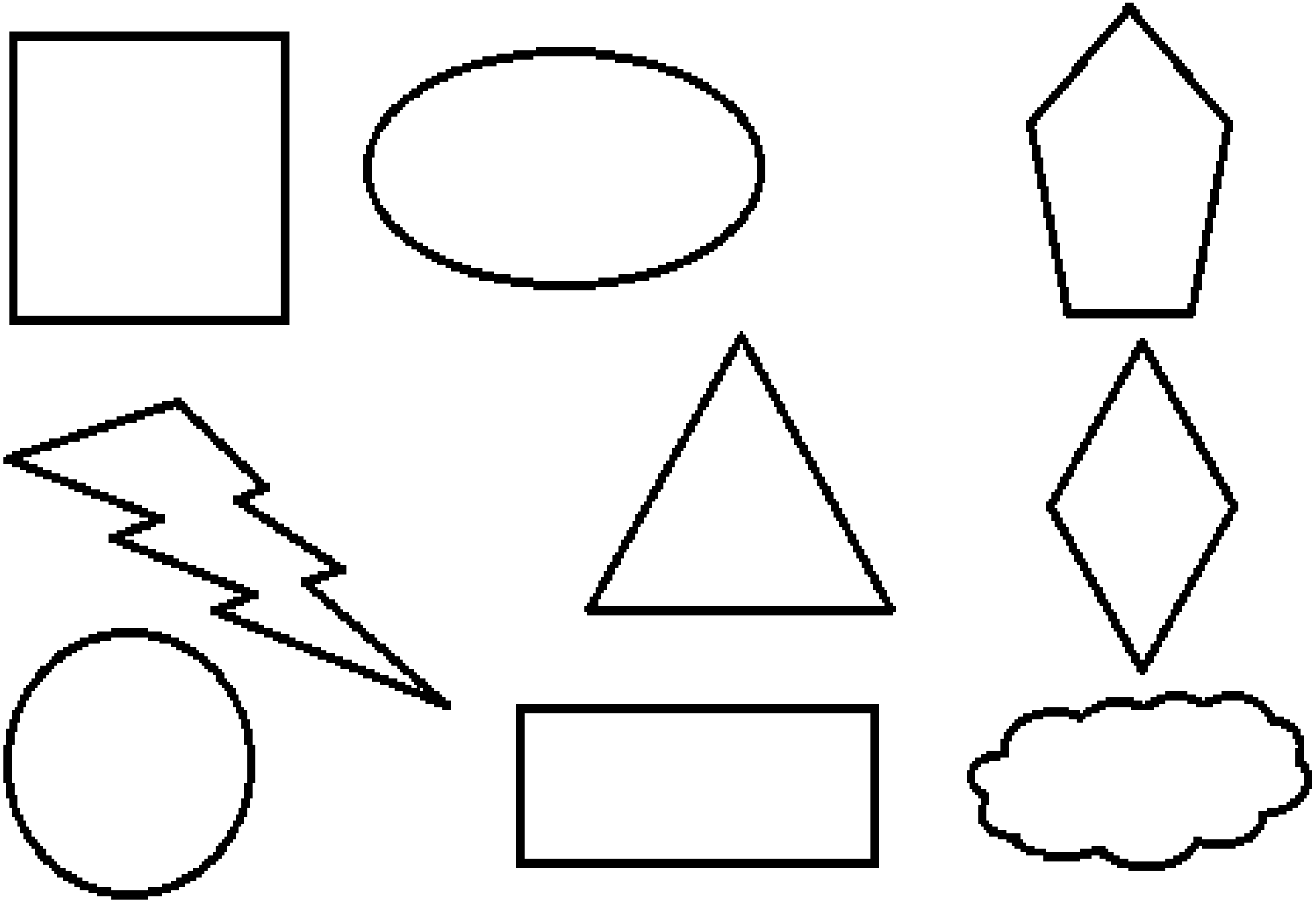

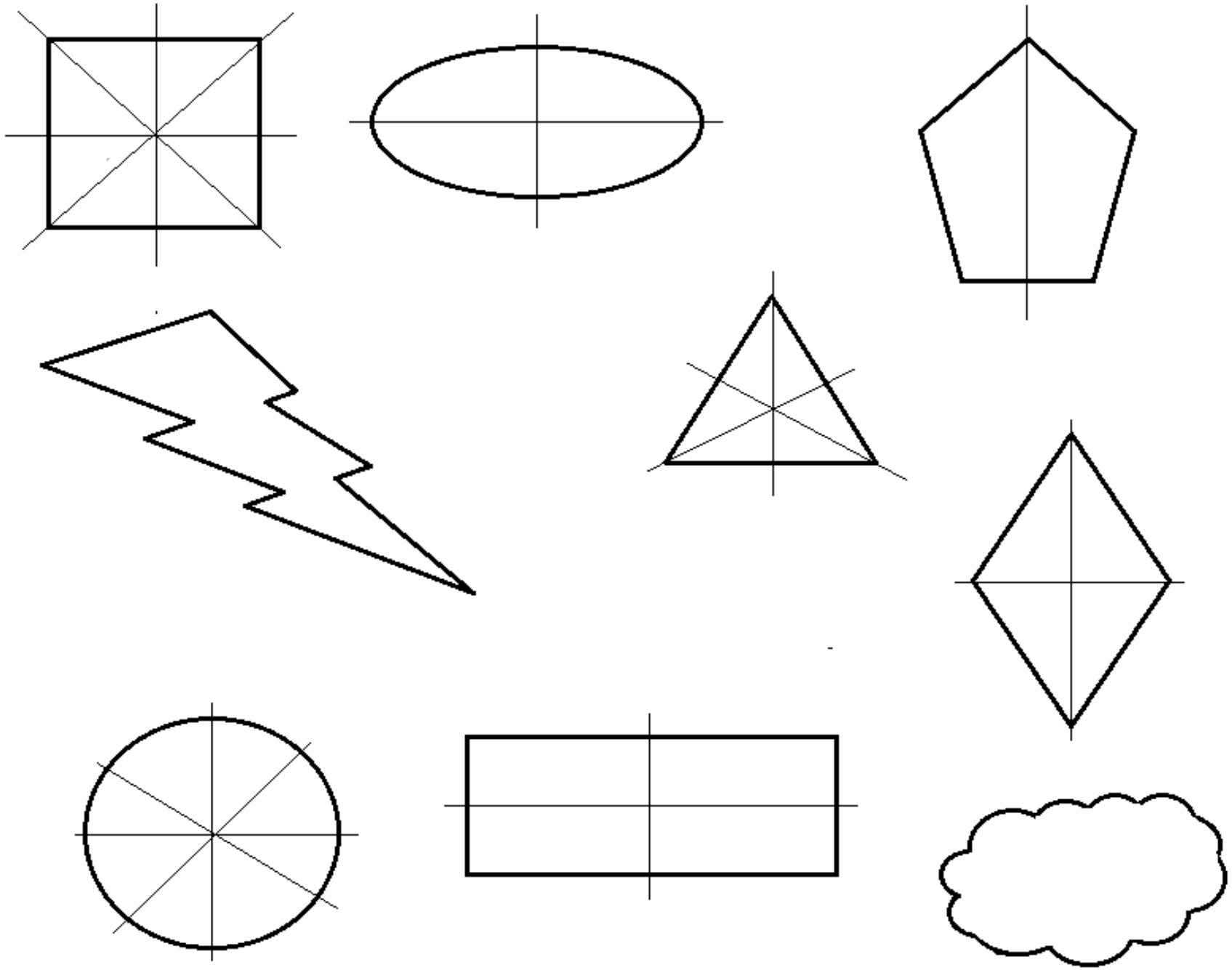

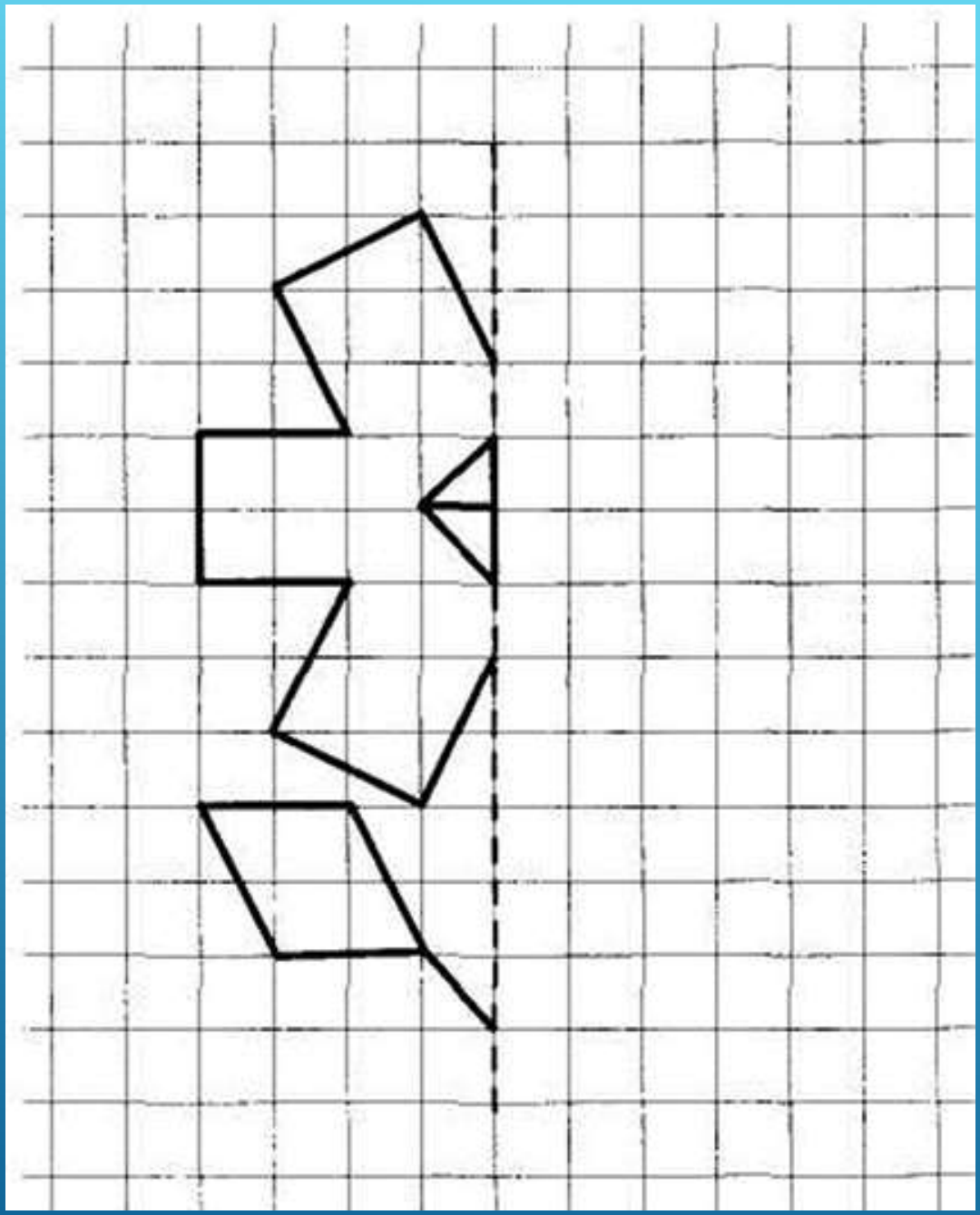

10 Никита с книгой в руках подошёл к зеркалу и увидел в отражении название книги,

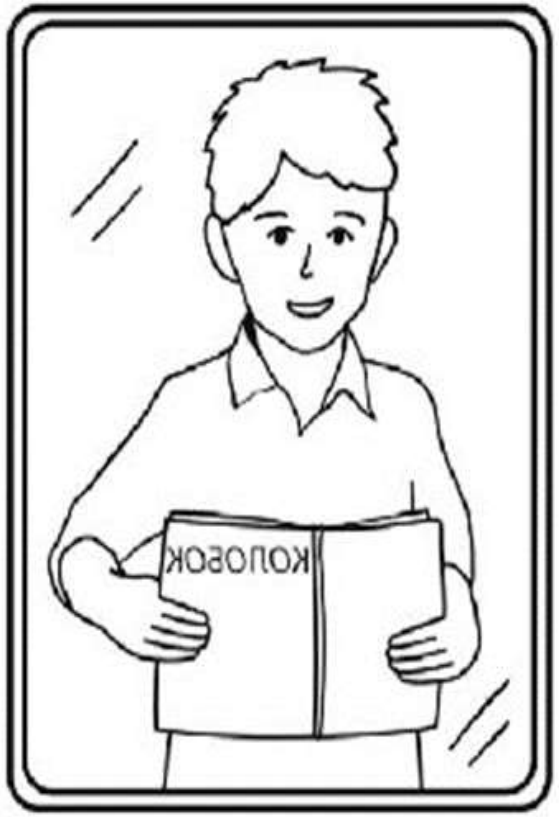

Как называется книга?

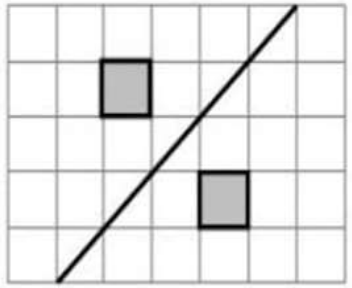

Рис.1

На рис. 1 на клетчатой бумаге изображены фигуры, симметричные относительно изображённой прямой. Нарисуйте на рис. 2 фигуру, симметричную заштрихованной фигуре относительно данной прямой.

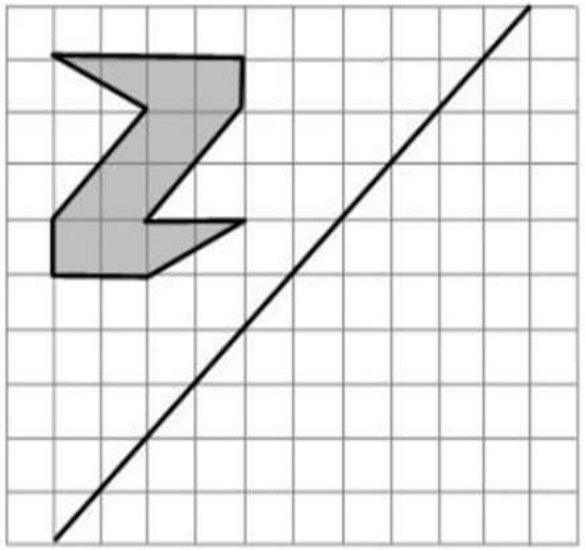

Рис. 2

ЗАДАНИЯ ВПР