Рабочая тетрадь

по основам финансовой грамотности для детей дошкольного возраста

Аннотация

Рабочая тетрадь предназначена для введения дошкольников в мир финансовой грамотности. В процессе развивающих занятий педагоги-воспитатели могут использовать эту тетрадь для закрепления у детей основ финансовой грамотности в доступной и интересной форме, в соответствии с возрастными особенностями детской аудитории.

Посчитай и закрась столько конфет, сколько у тебя получится монет.

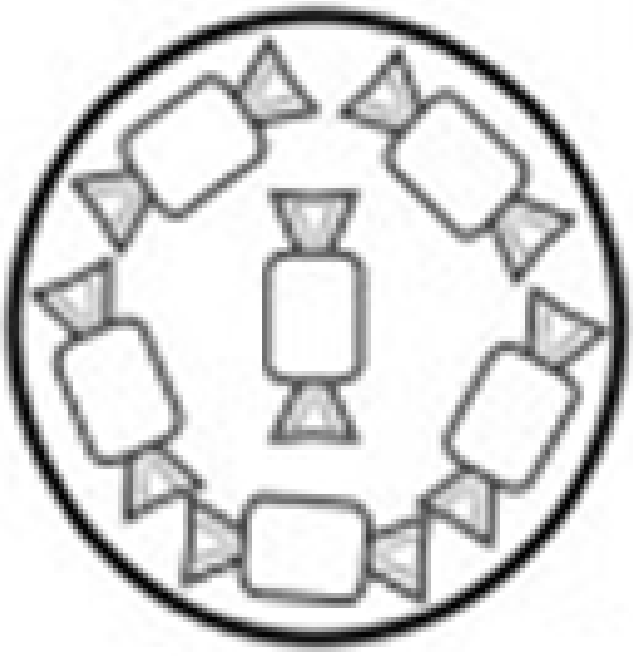

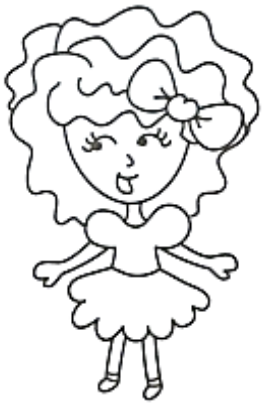

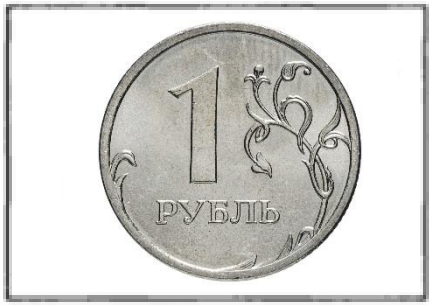

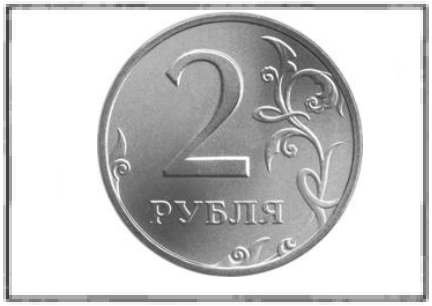

Обведи по точкам

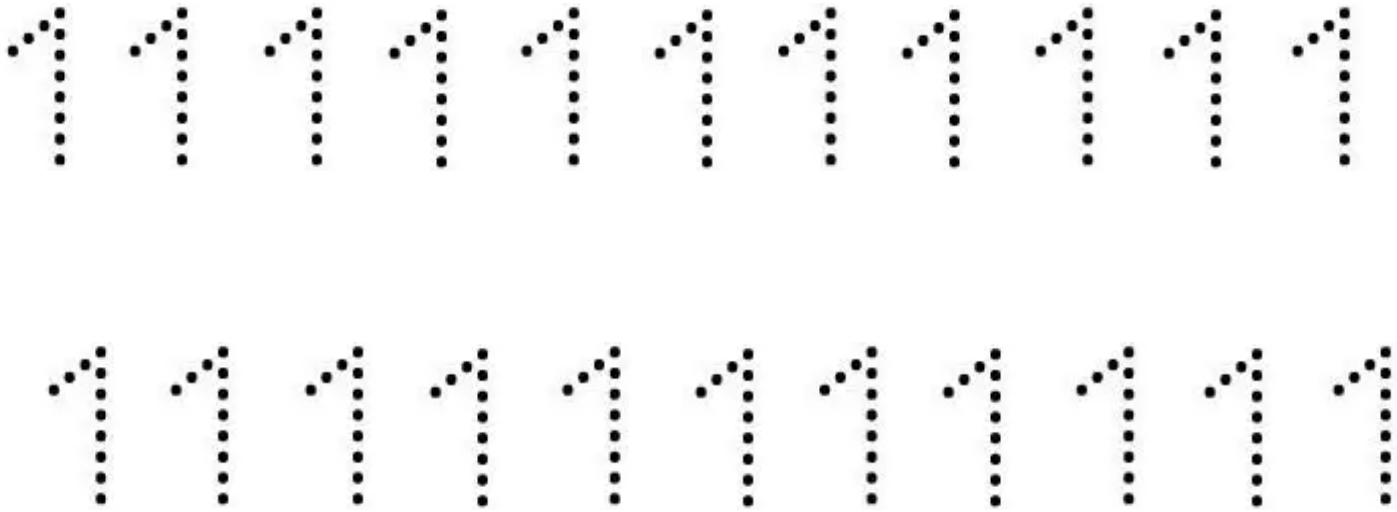

Назови все игрушки, которые можно купить за 2 рубля, 1 рубль, 5 рублей. Раскрась игрушки – синим цветом, посуду – красным цветом, а одежду – желтым цветом.

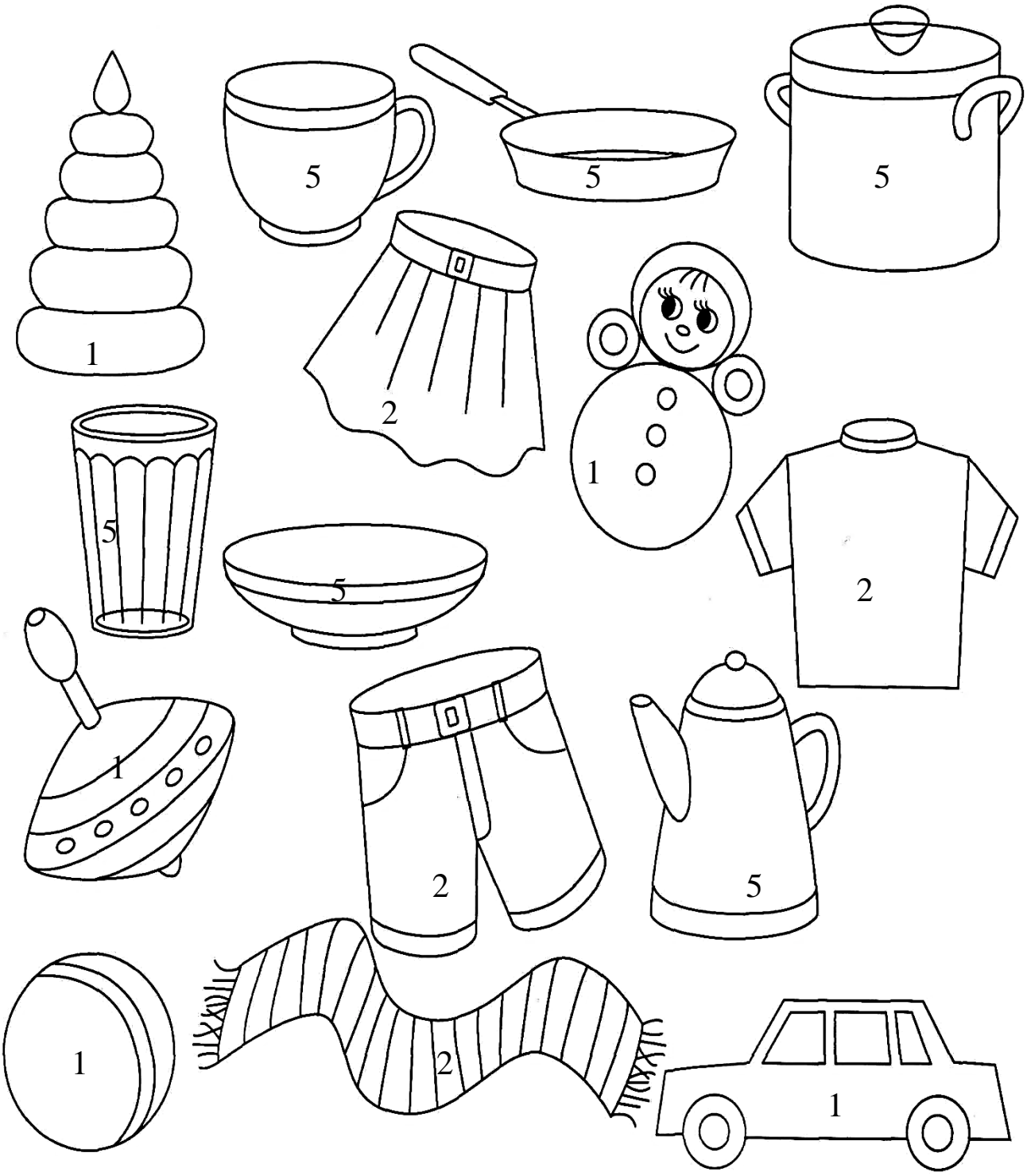

Посчитай деньги в каждом кошельке.

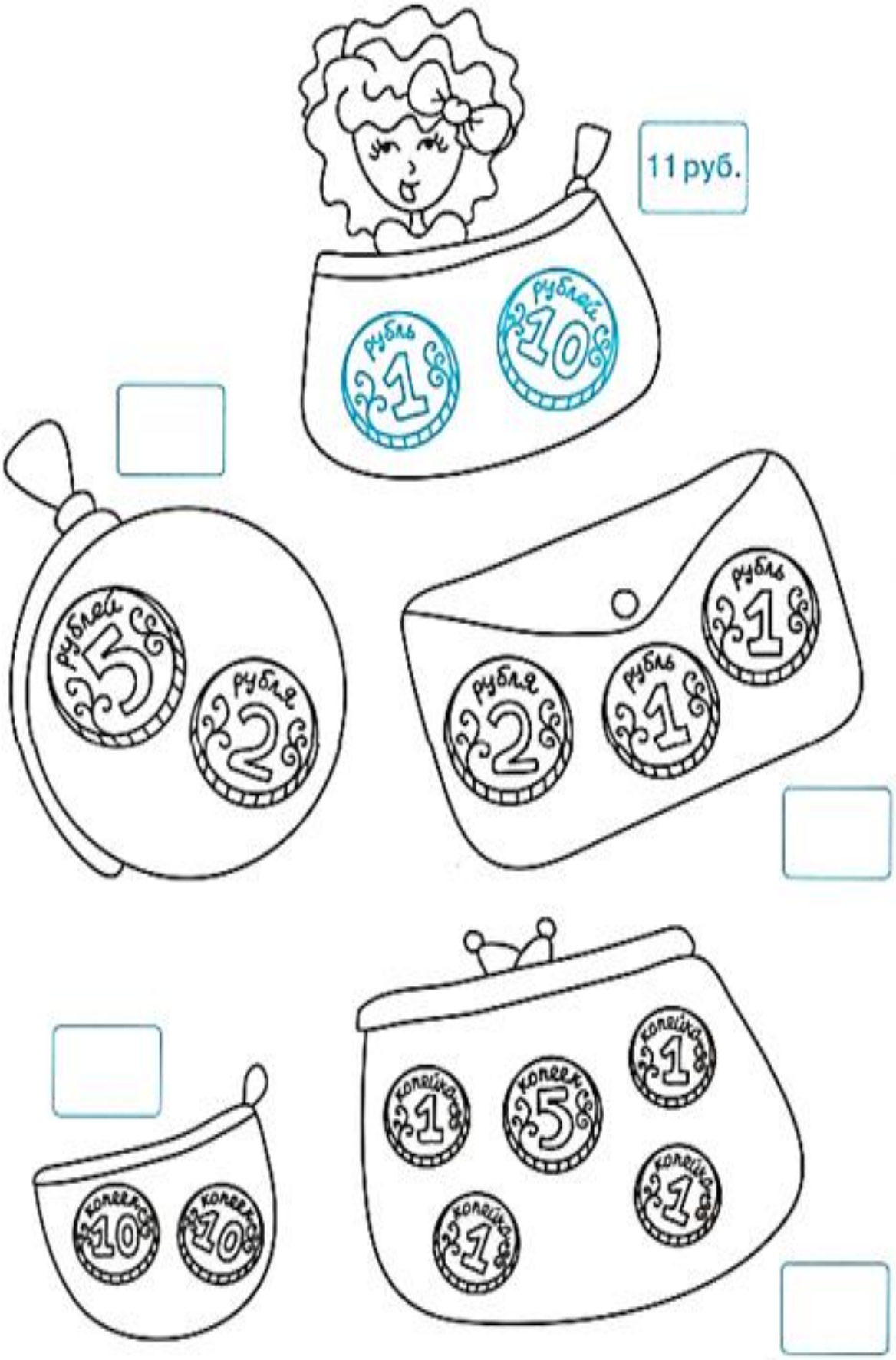

Найди монетке новое место.

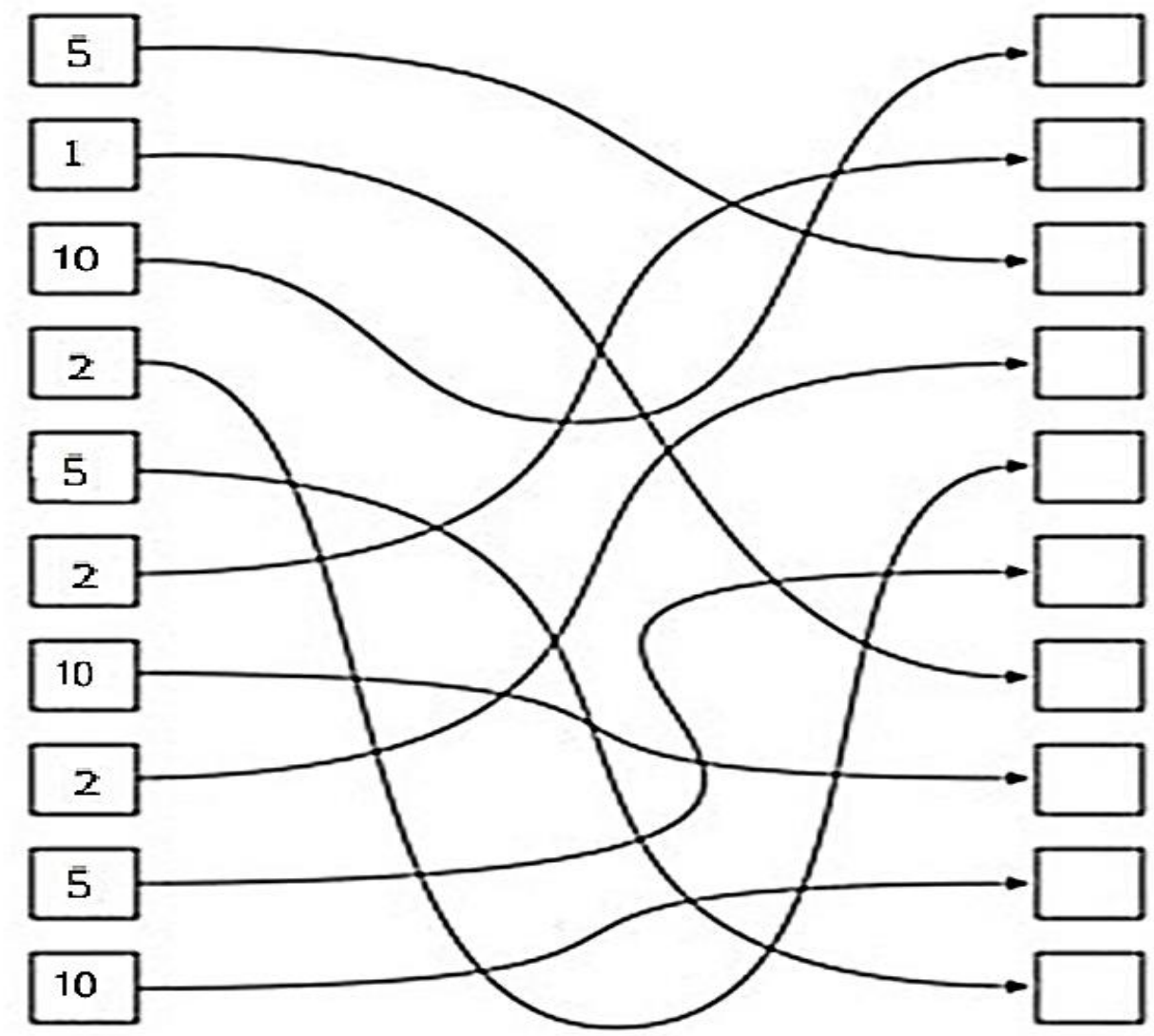

Допиши

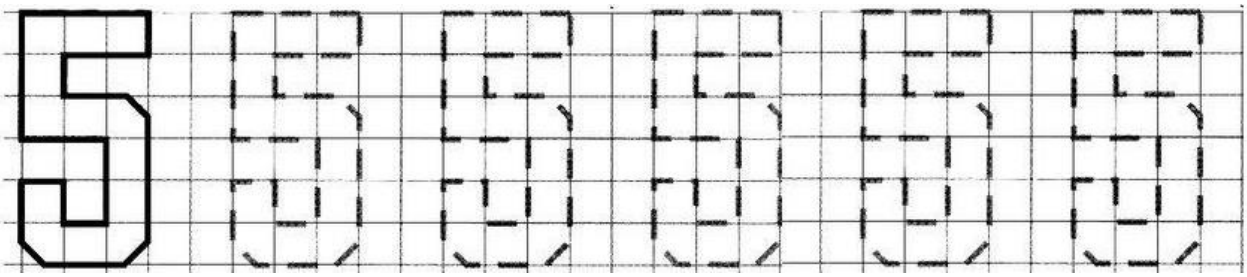

Найдите сколько стоит каждая фигурка.

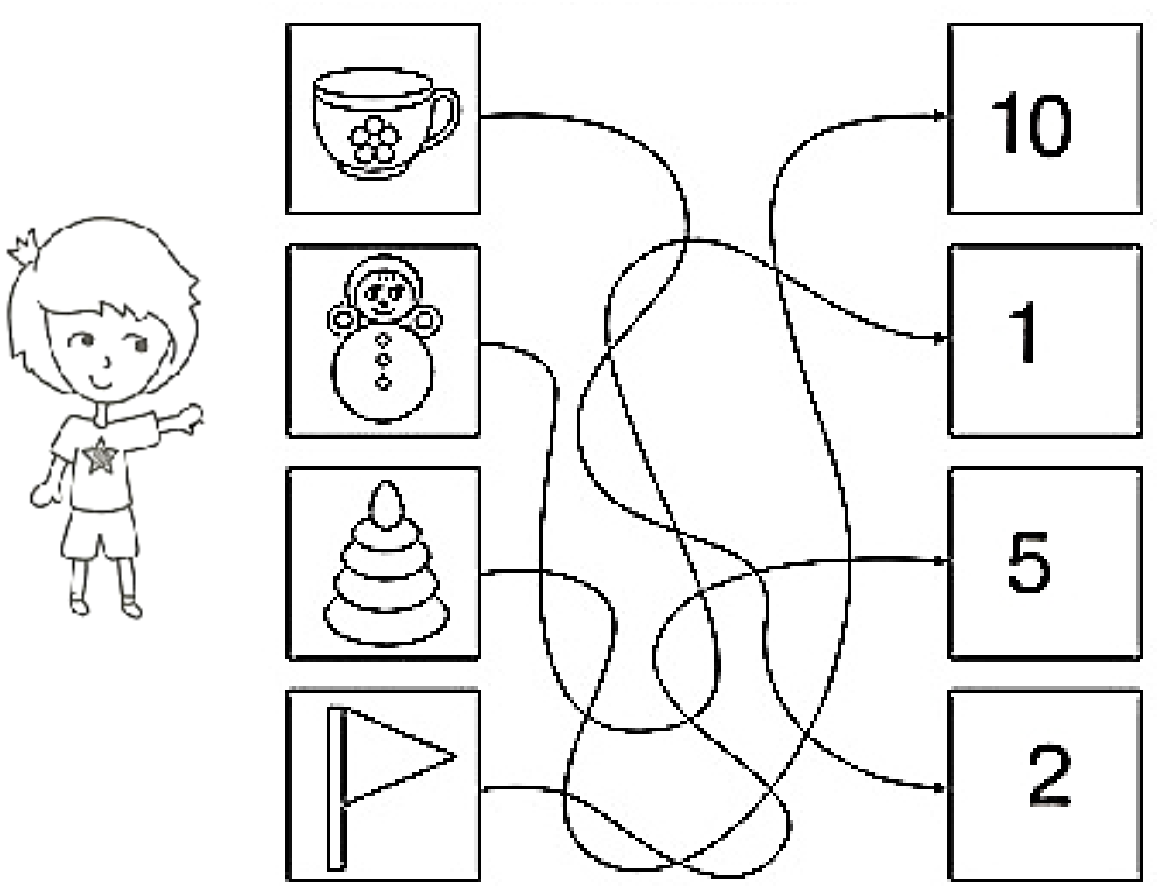

Обведи по точкам

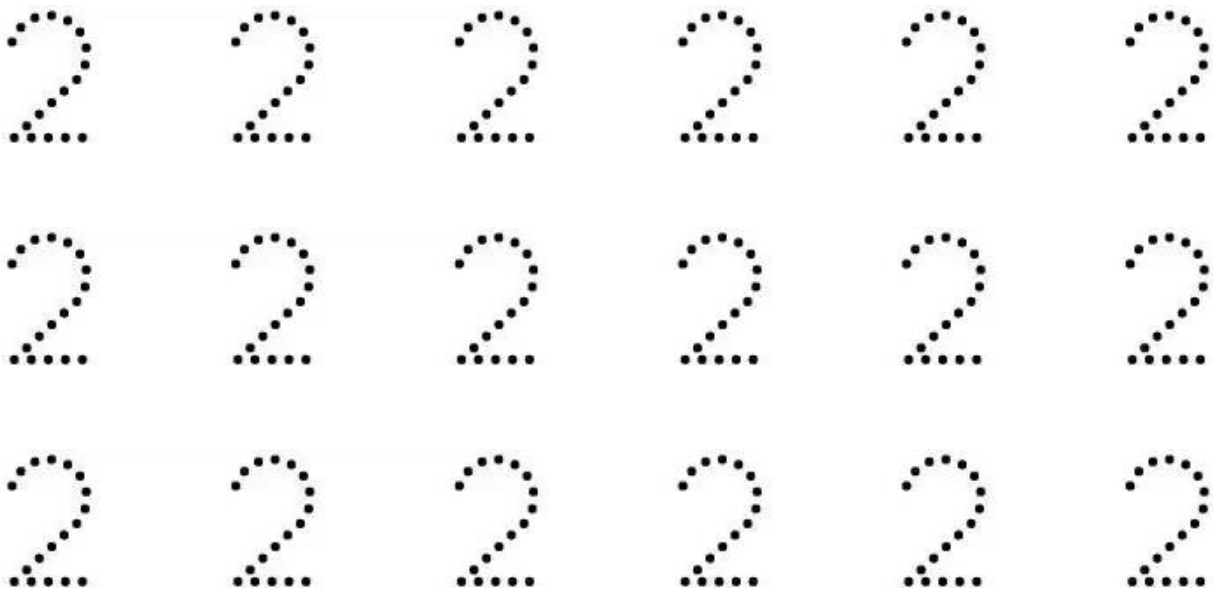

Петя платит за каждую игрушку 3 монеты.
Нарисуй в кошельках нужные монеты.

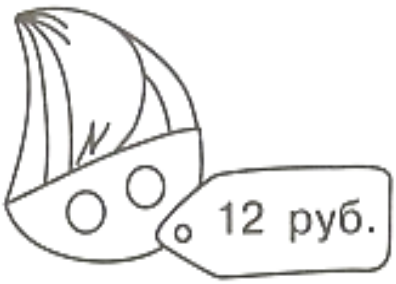

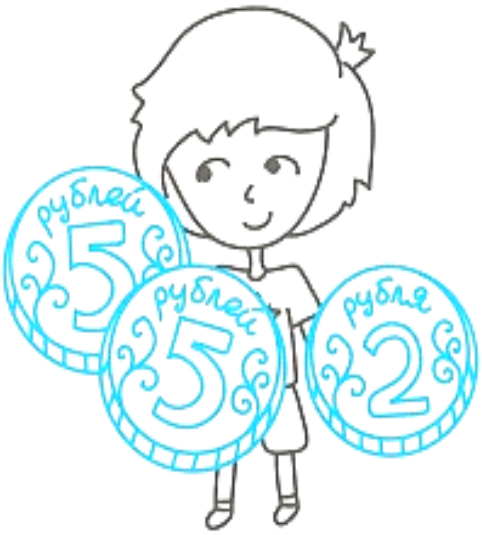

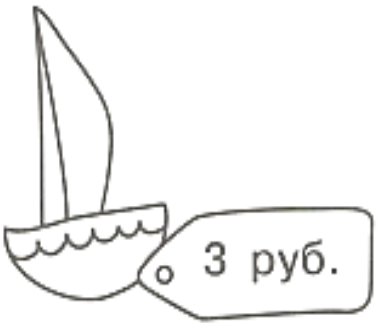

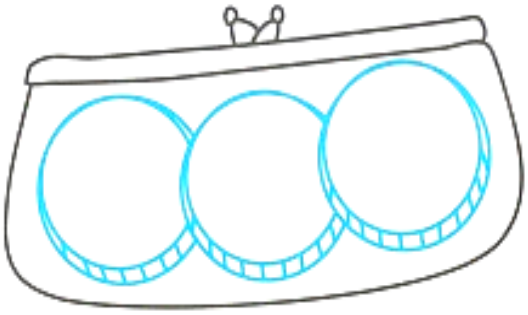

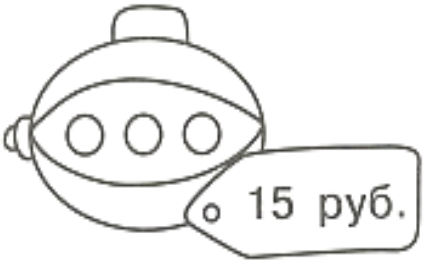

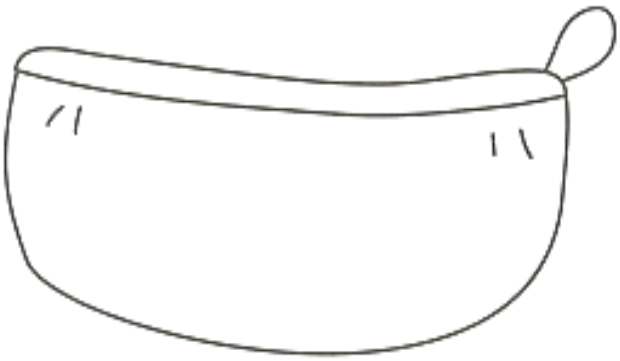

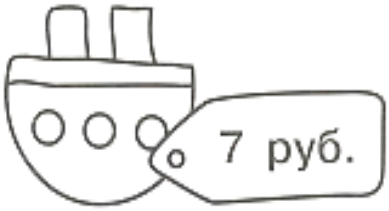

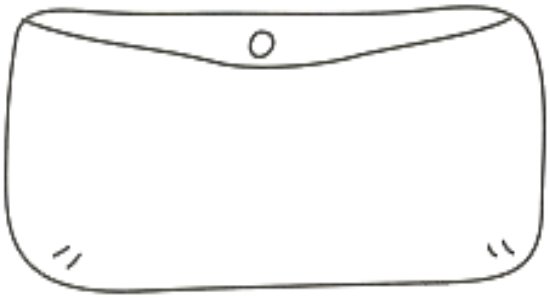

Найди ……

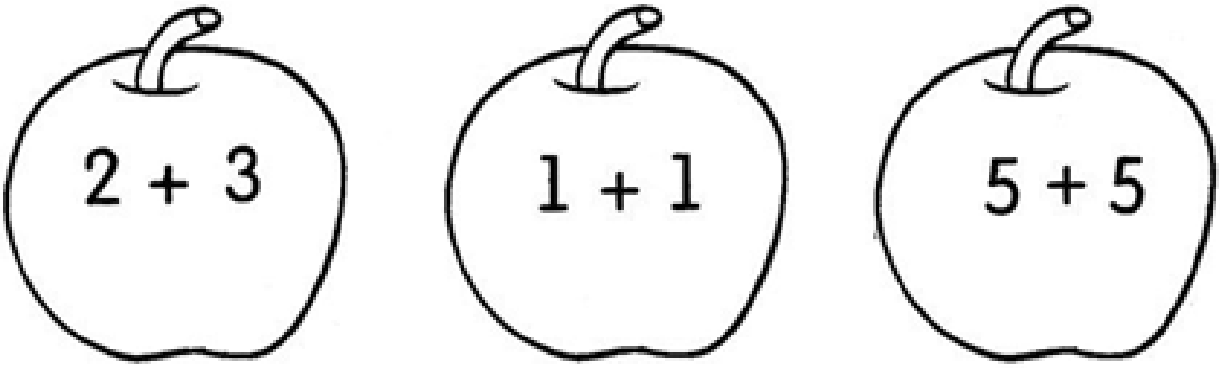

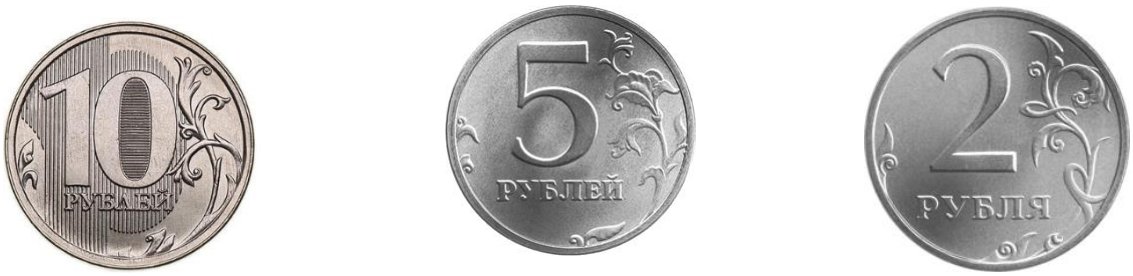

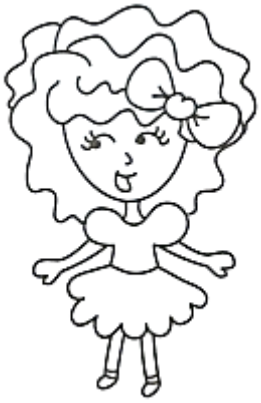

Найди монетке новое место

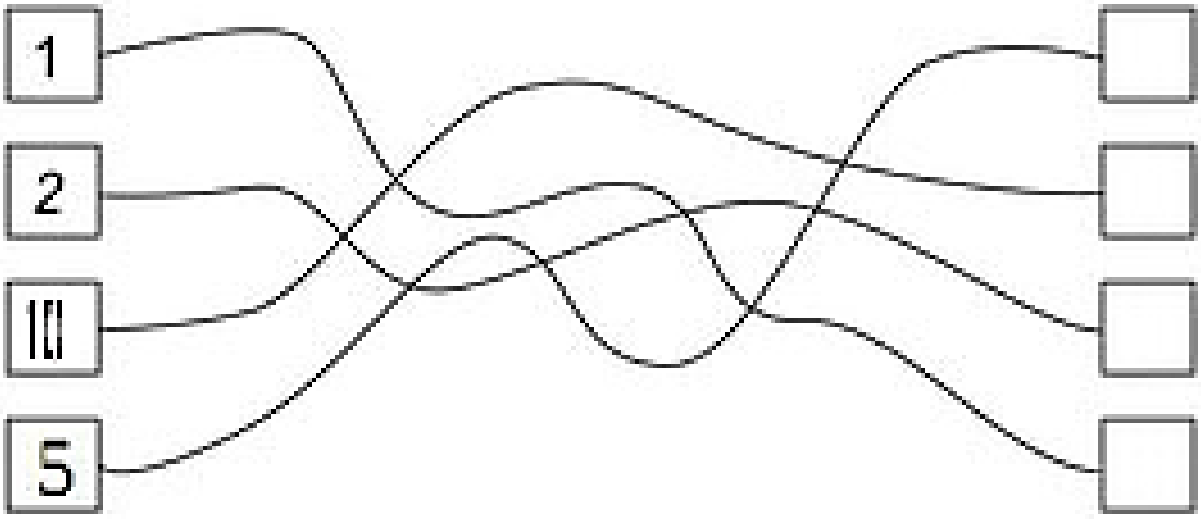

Обведи по точкам

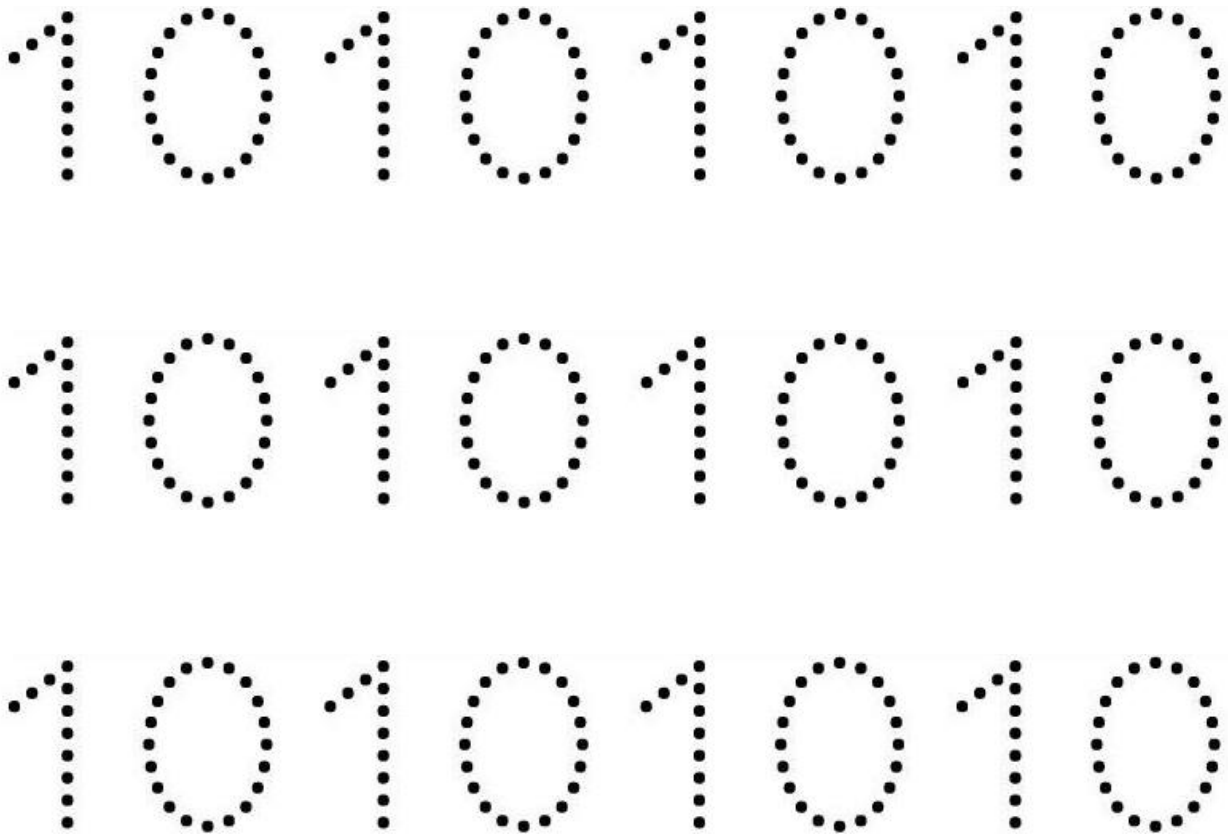

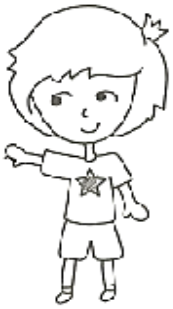

Из каких монет получилась сумма.

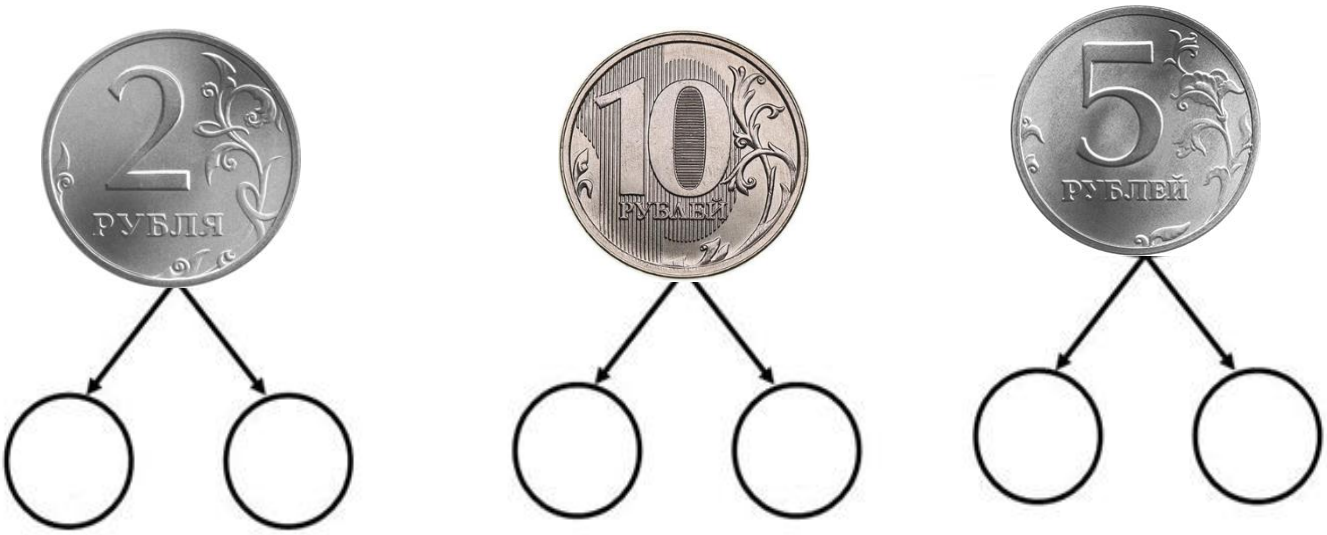

Каждый предмет стоит 1 рубль. Под каждой карточкой напиши сумму которую нужно заплатить.

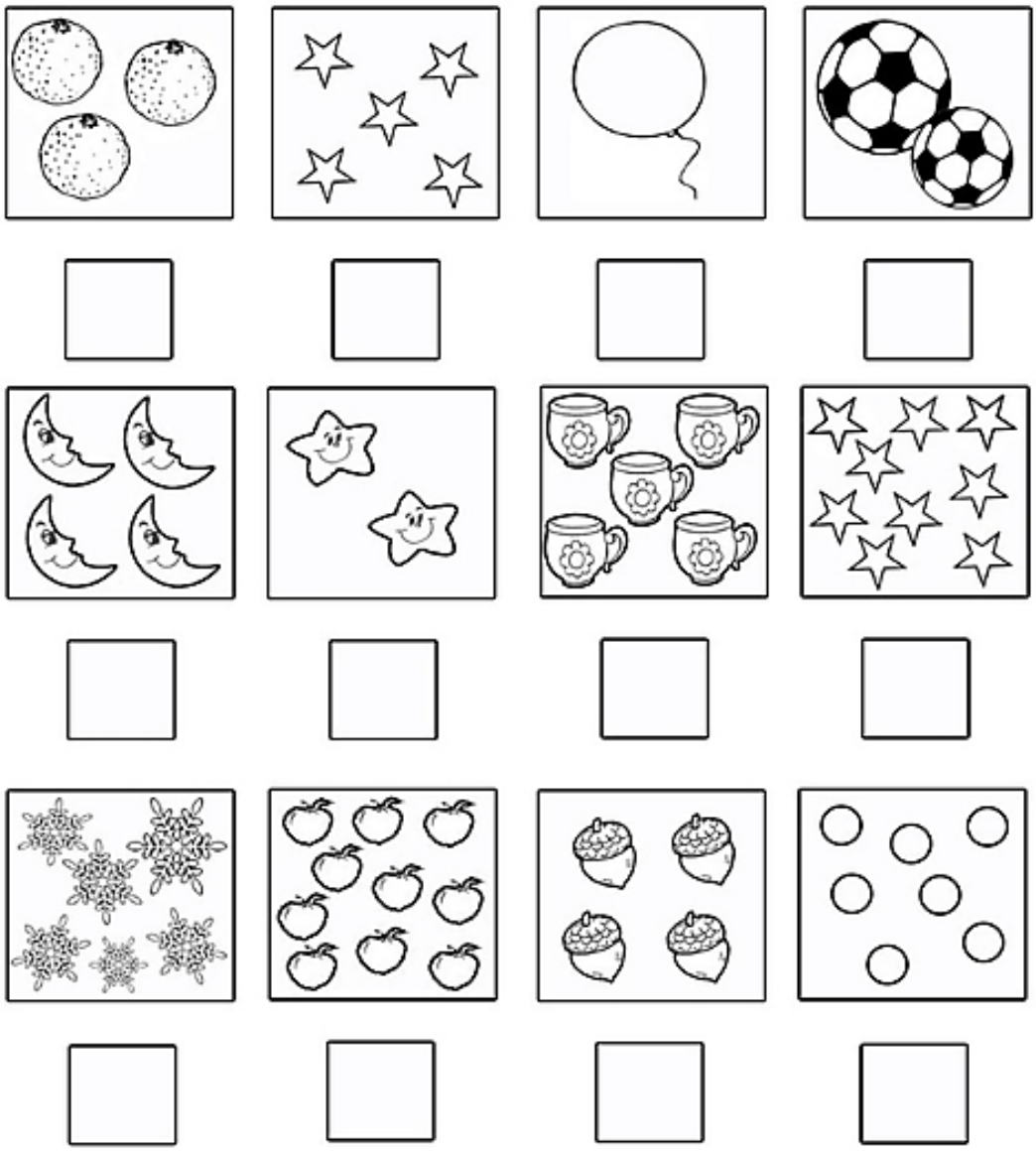

Обведи по точкам

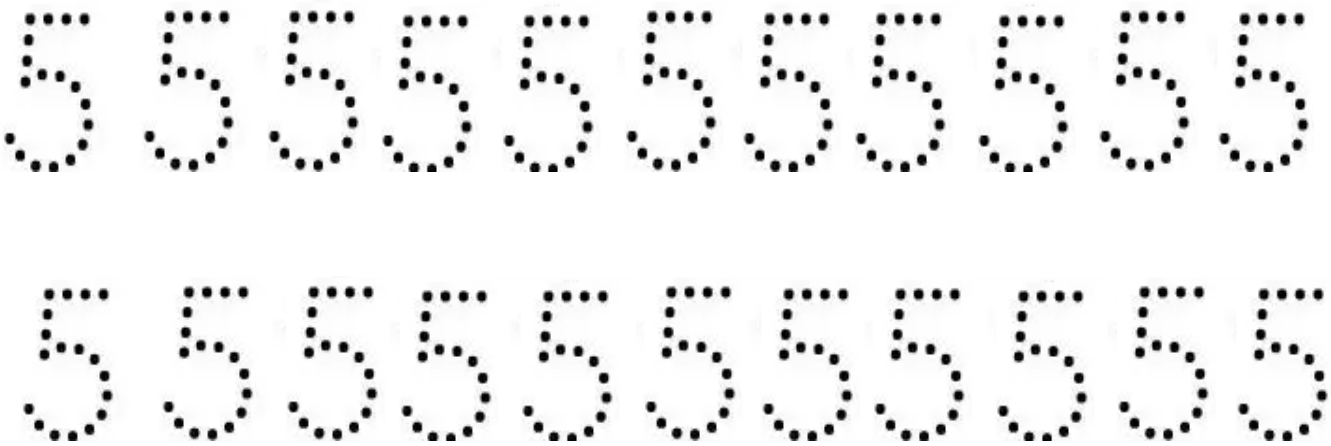

Проведи линии от шаров к монеткам. Раскрась шарики

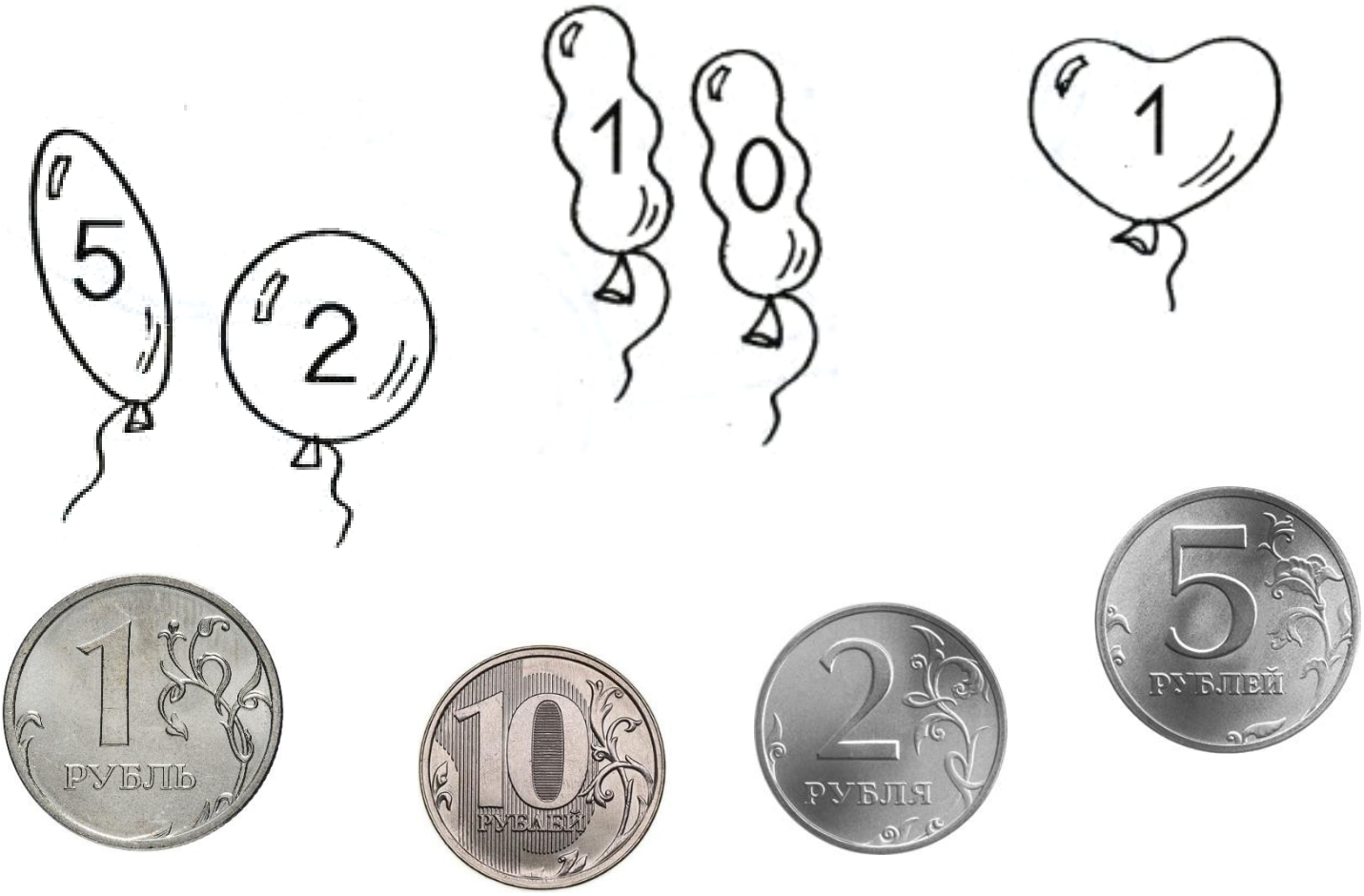

Посчитай и запиши

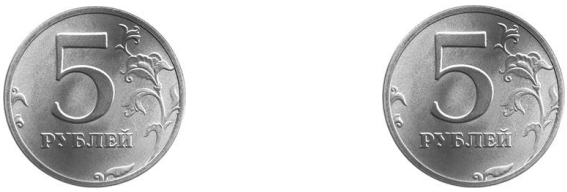	
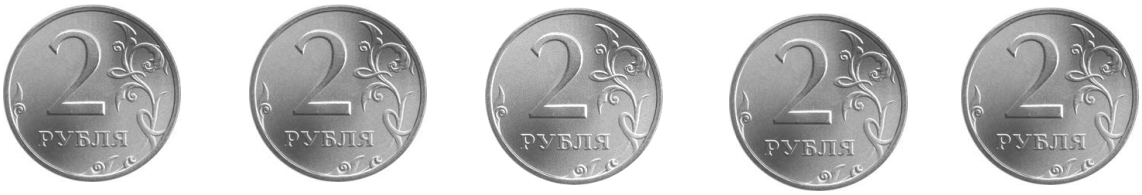	
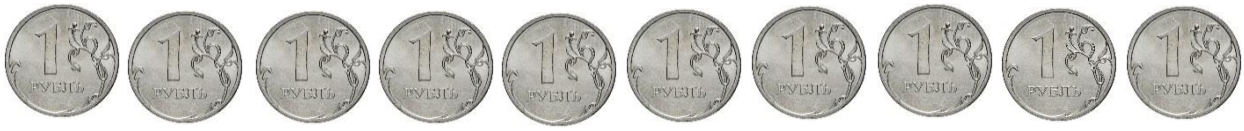	

Одна луковица стоит 1 рубль. Посчитай и запиши в клеточке сколько стоит лук в каждом овале.

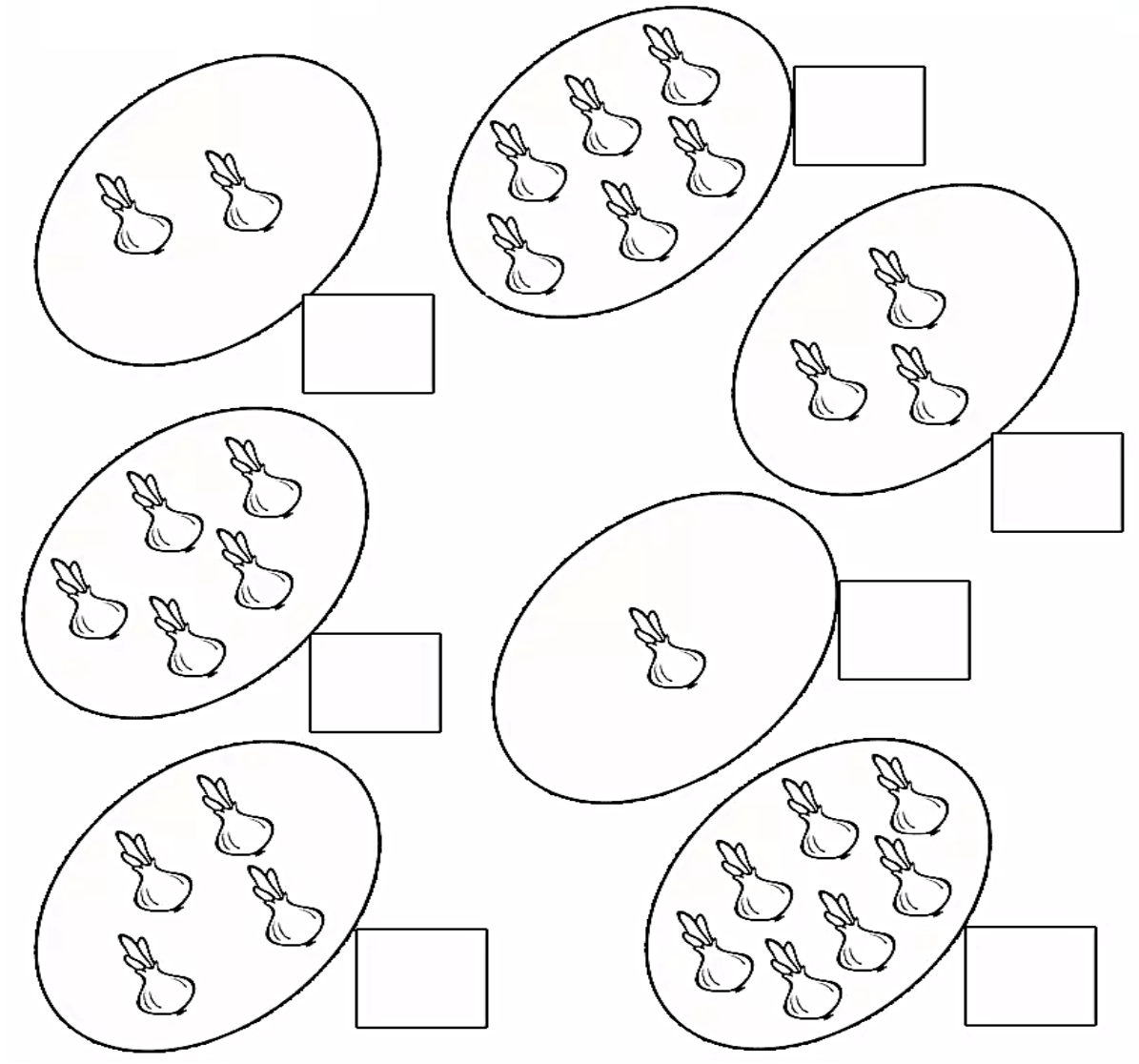

Допиши

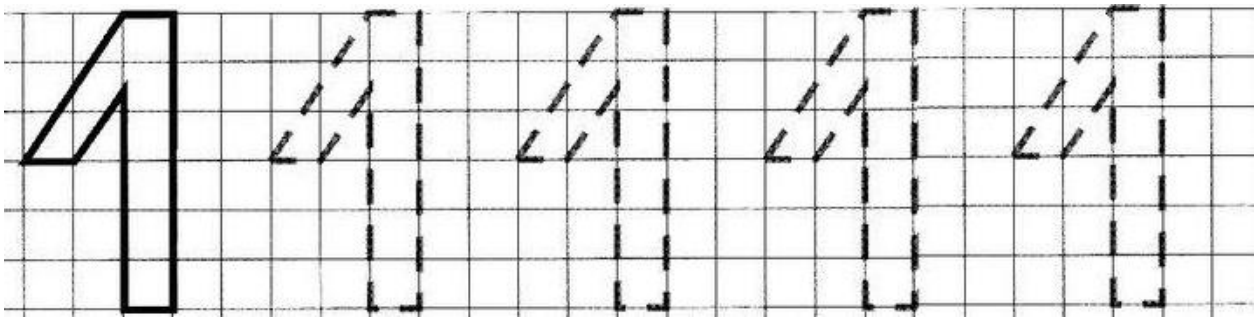

Обведи игрушки, которые можно купить за 1 монету.

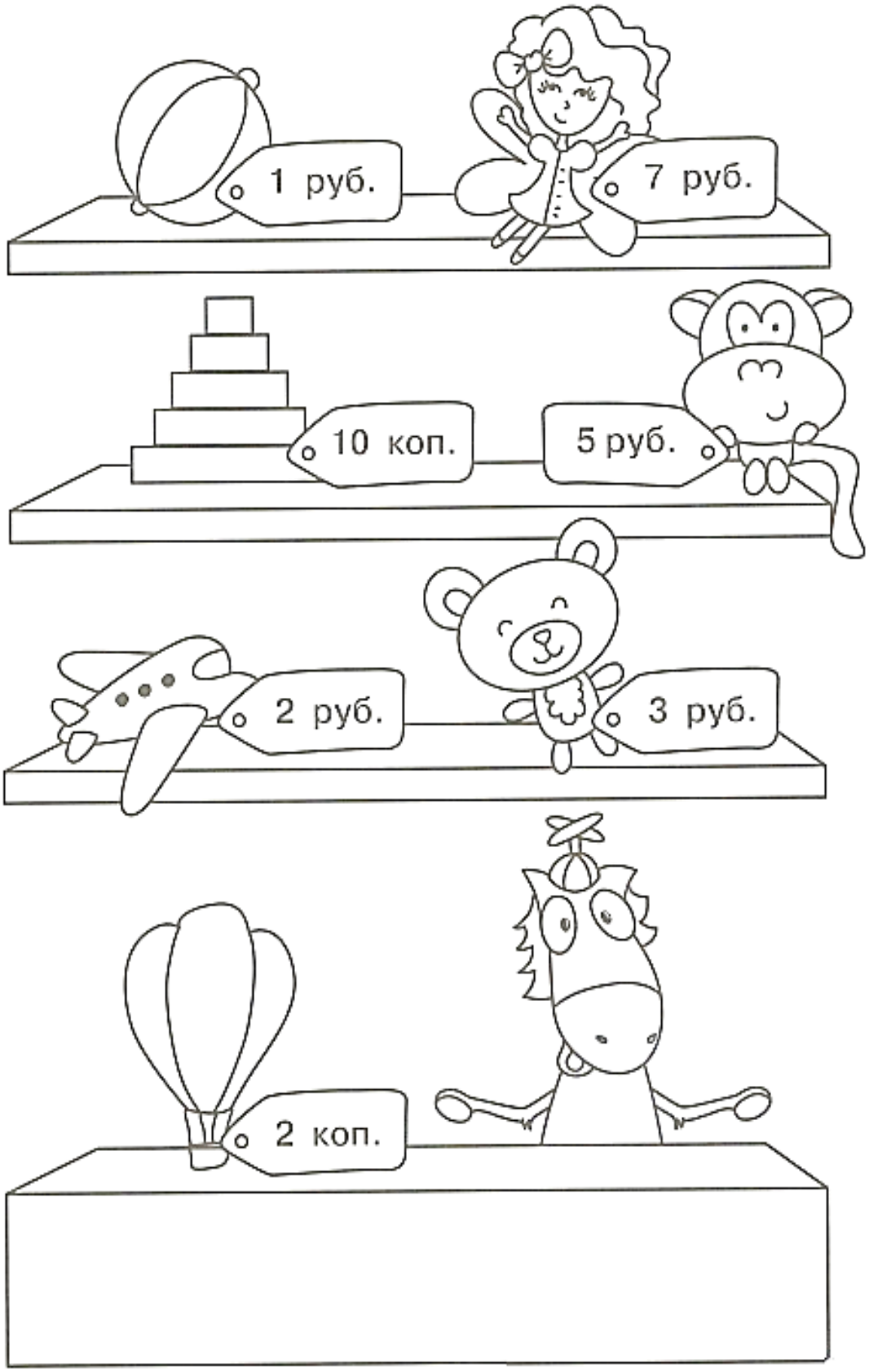

Закрась красным цветом все - 1, синим цветом все - 2, зеленым цветом все - 5, желтым цветом все – 10

1	5	1	2	2	10	5	5
2	2	10	1	1	1	5	2
1	10	10	1	2	2	10	10
5	5	1	2	10	1	2	5
2	2	5	5	10	10	1	1
5	5	1	1	10	10	2	2
10	2	5	1	2	5	1	5
1	1	5	5	5	2	2	1
10	1	2	5	10	1	2	5
5	5	1	1	2	2	5	1

Одна игрушка стоит 2 рубля. Посчитай и запиши в клеточке сколько стоят поросята в каждом овале.

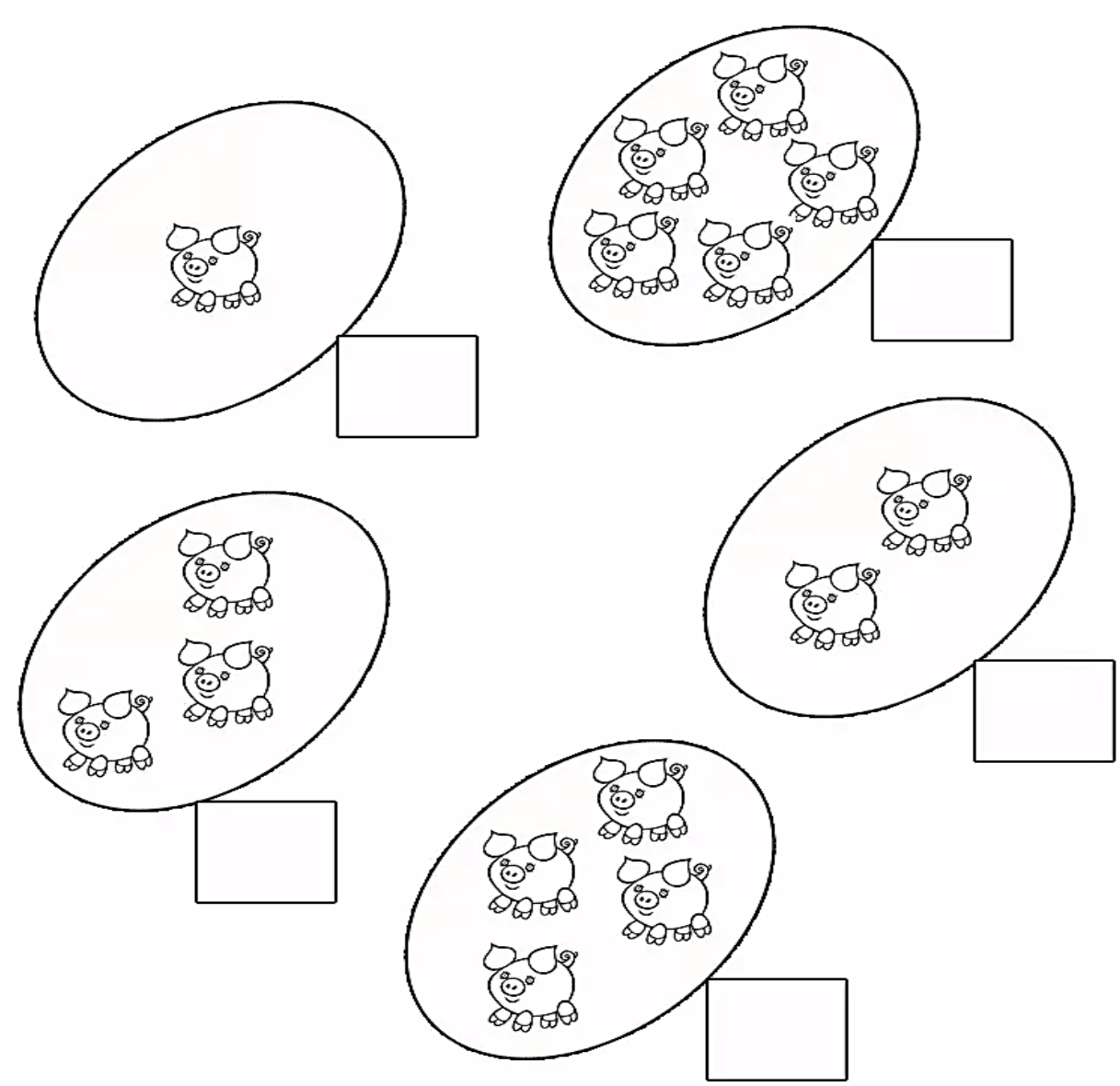

Допиши

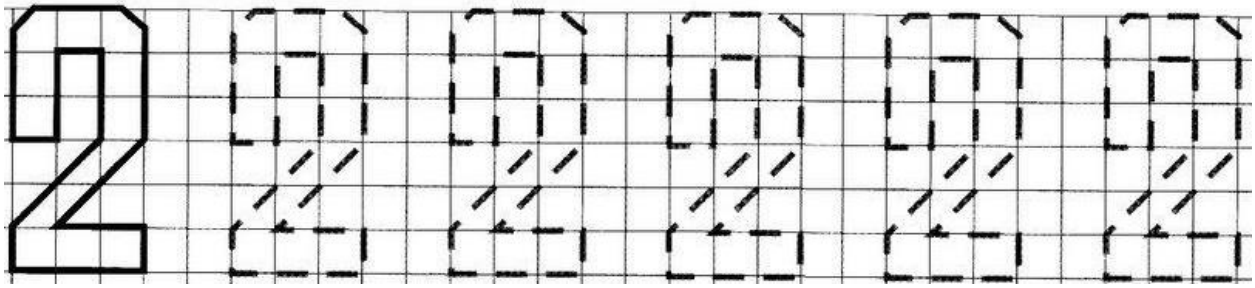

Положи в копилку столько денег,
сколько написано в рамке.

4 руб.

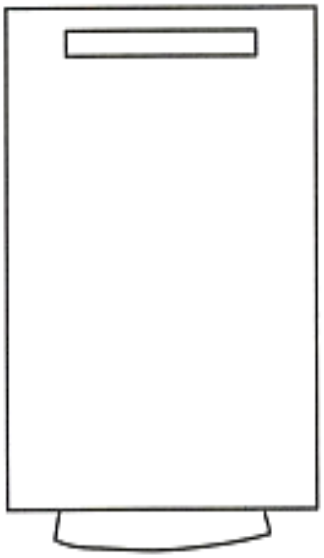

3 коп.

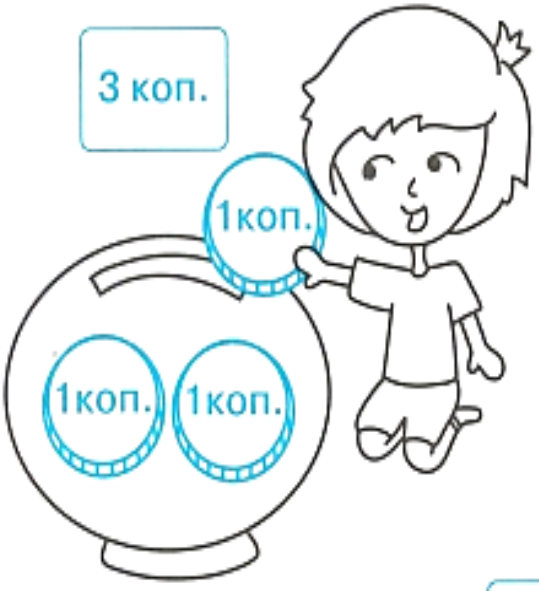

8 руб.

7 коп.

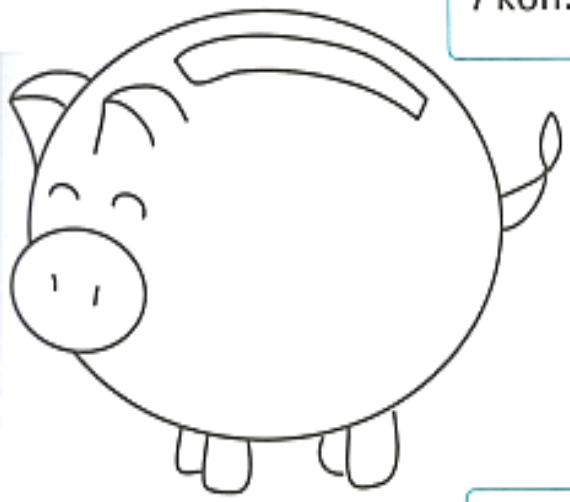

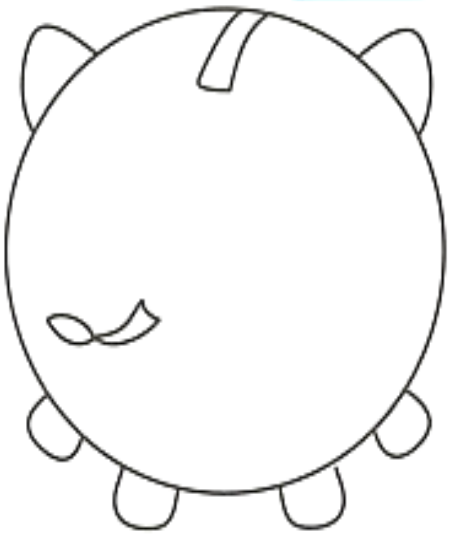

12 руб.

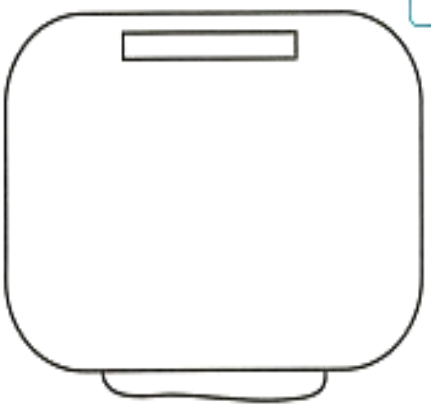

15 коп.

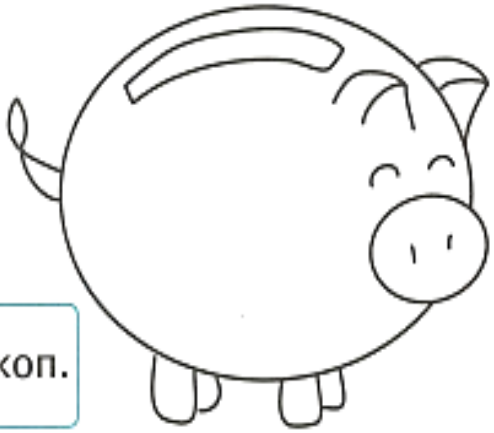