1.

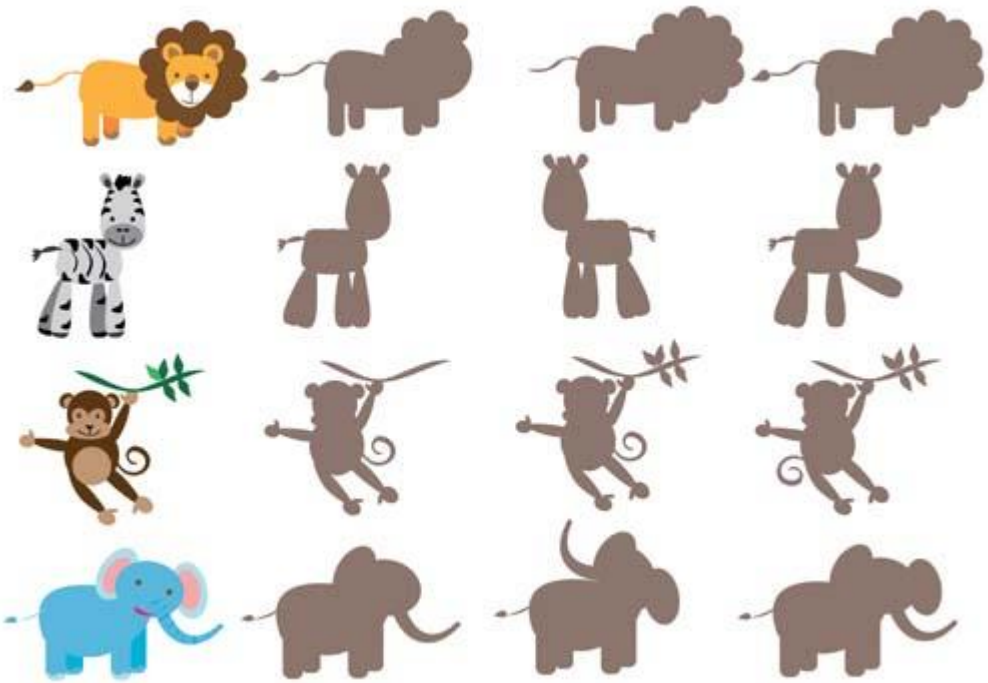

Найди правильную тень для каждого жителя Африки

2.

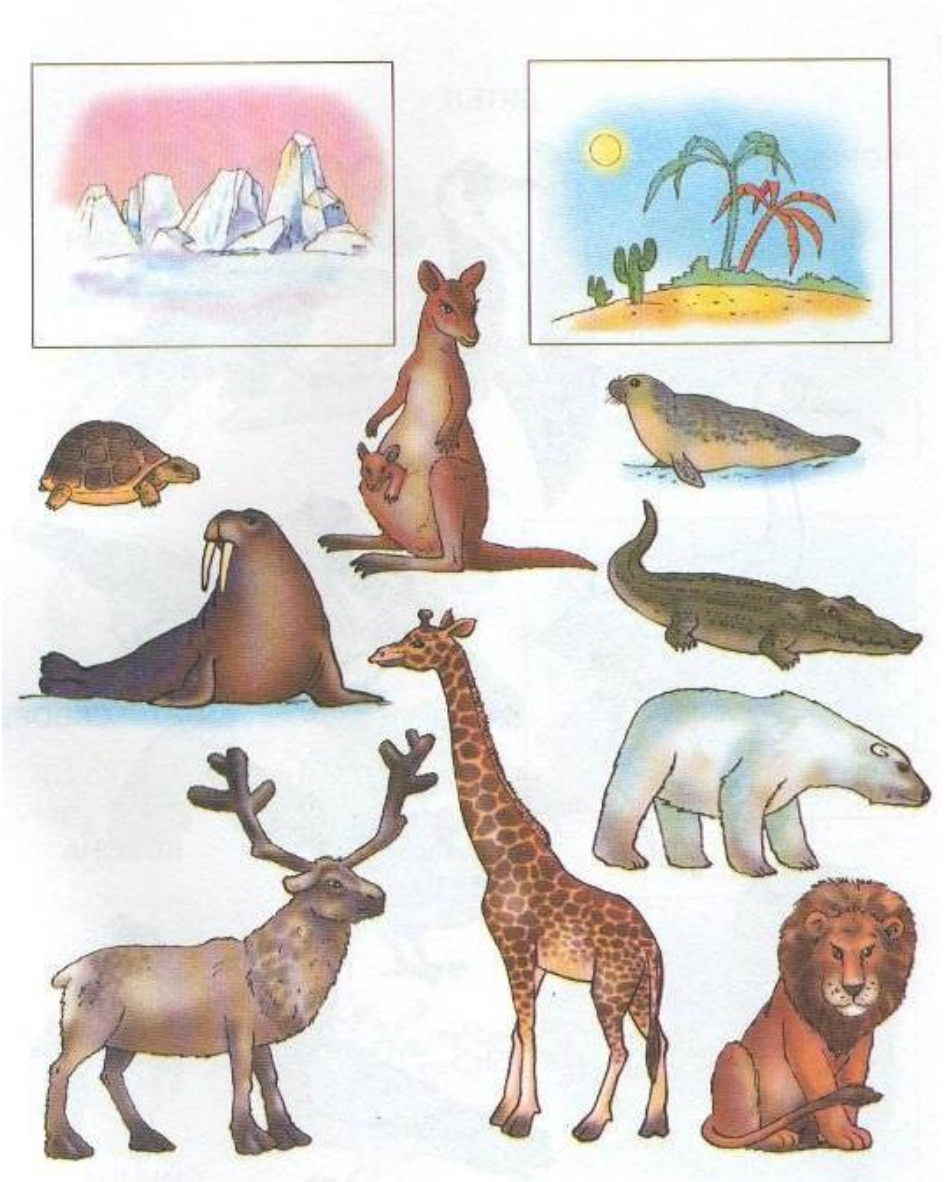

Распредели животных по местам их проживания. Какое животное осталось лишним?

3.

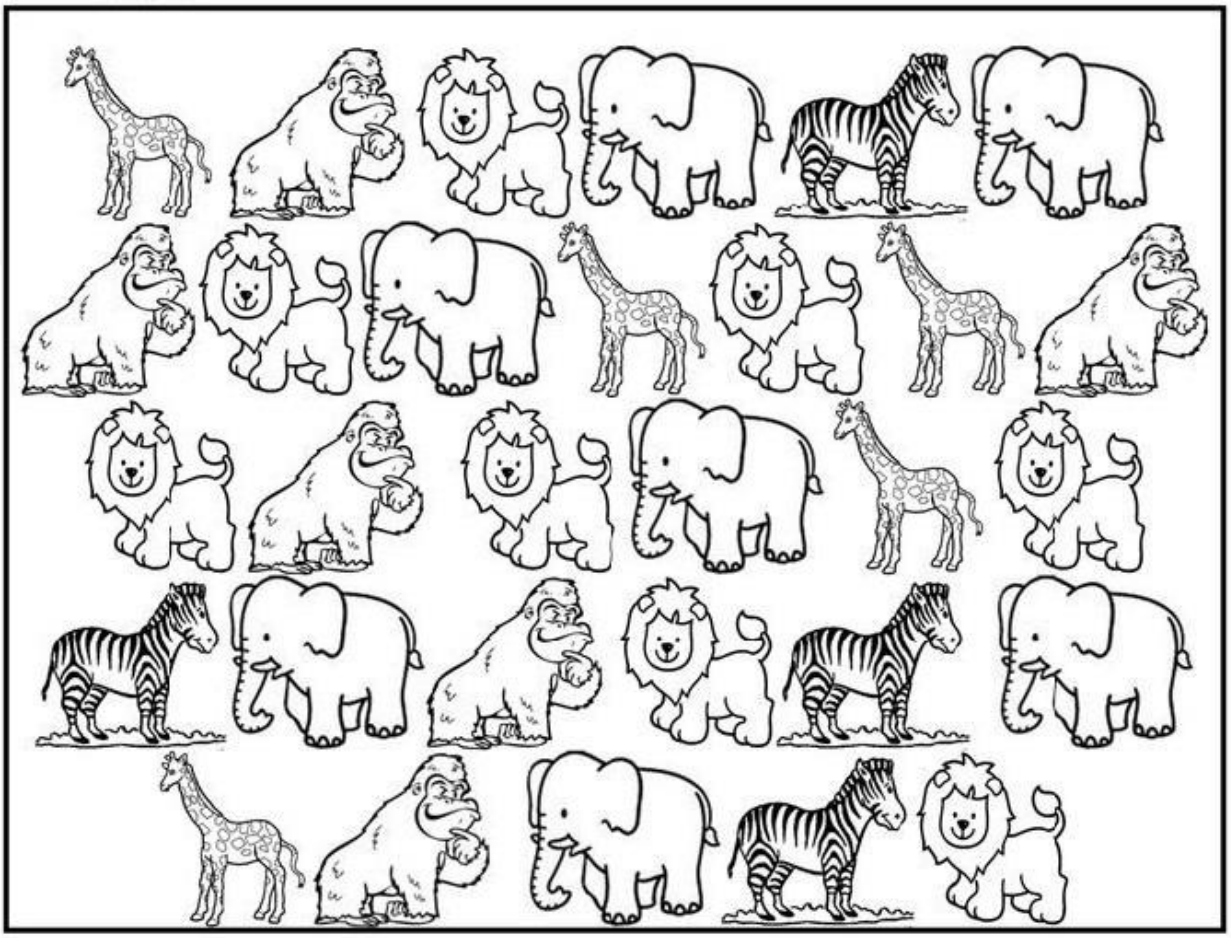

Сосчитай животных

4.

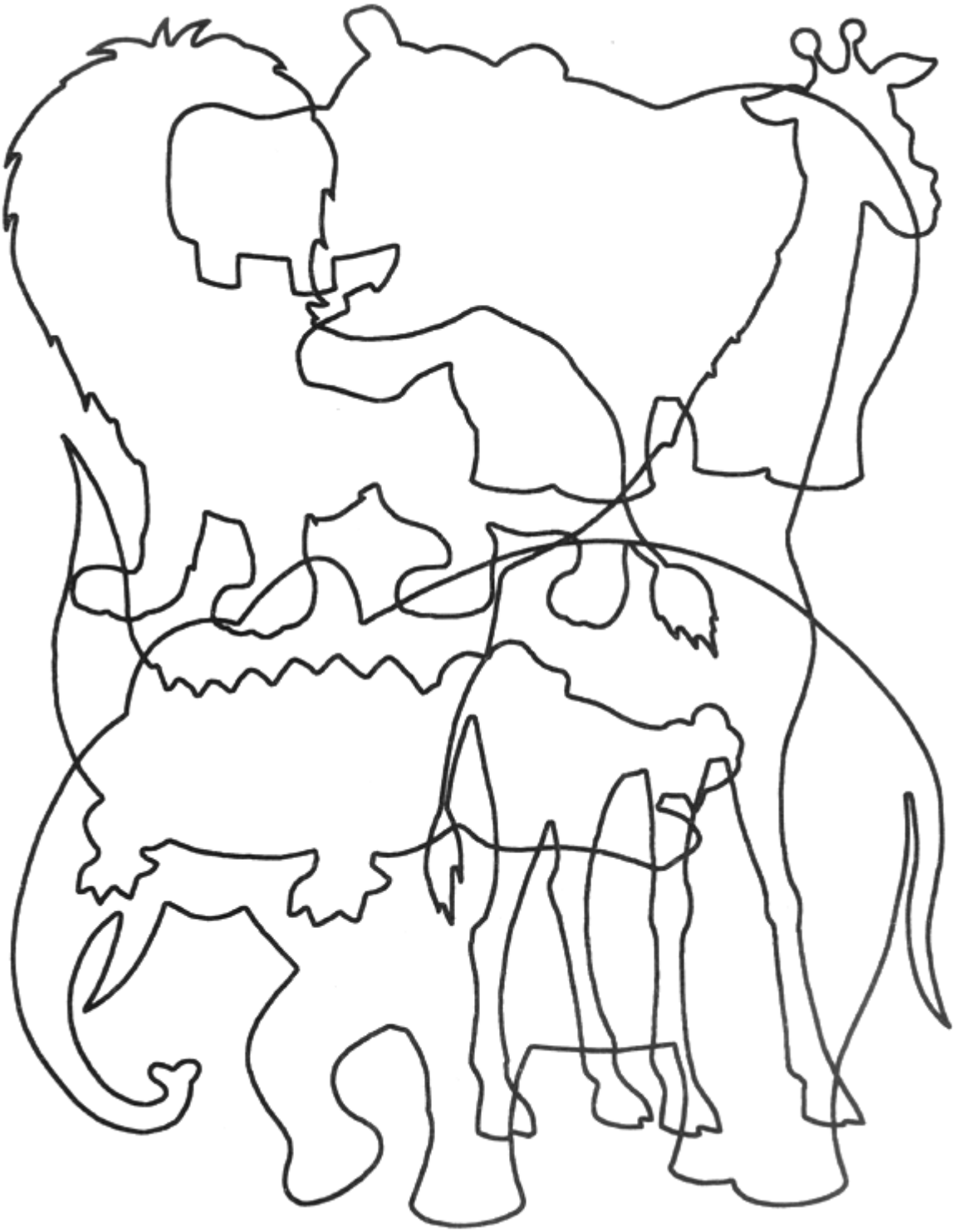

Кто из жителей Африки спрятался на картинке? Найди и раскрась каждого!