ОБРАЗОВАТЕЛЬНАЯ ОБЛАСТЬ «ПОЗНАВАТЕЛЬНОЕ РАЗВИТИЕ»

НАПРАВЛЕНИЕ «ФОРМИРОВАНИЕ ЭЛЕМЕНТАРНЫХ МАТЕМАТИЧЕСКИХ ПРЕДСТАВЛЕНИЙ»

ТЕМА «ЧАСЫ»

Загадка

На руке и на стене,
И на башне в вышине,
Ходят, ходят равным ходом
От восхода до захода.

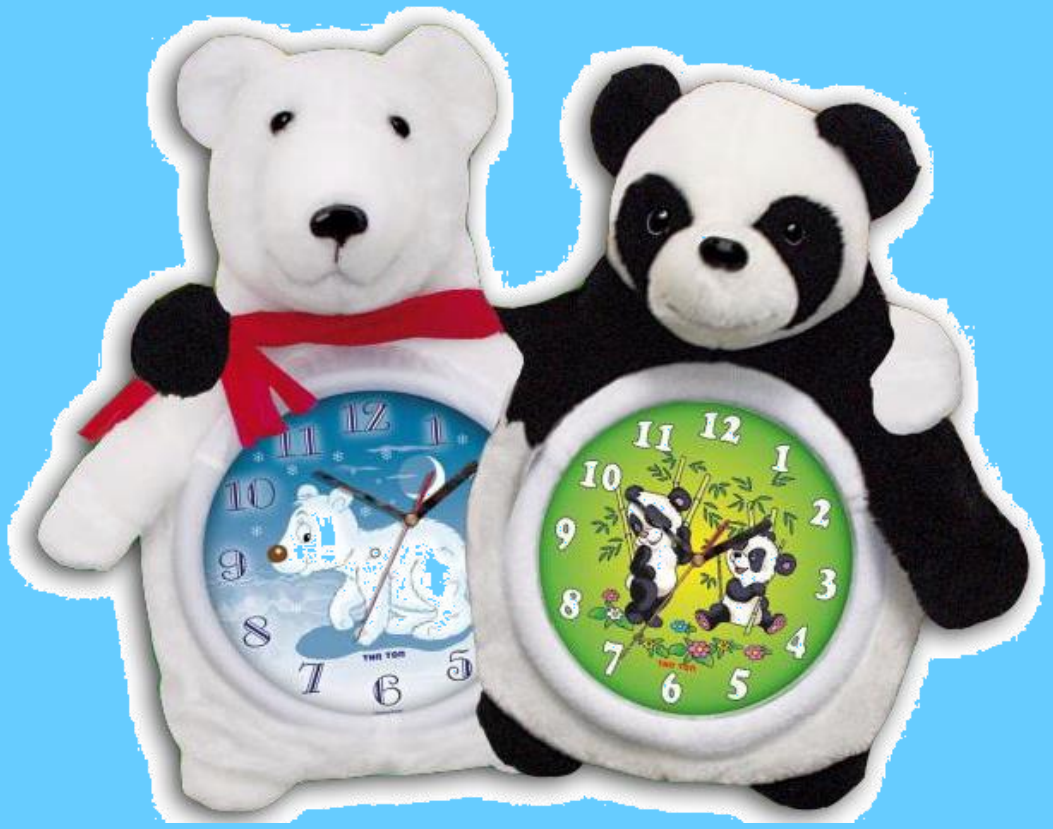

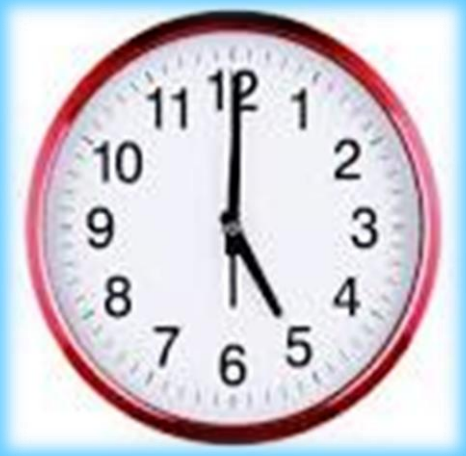

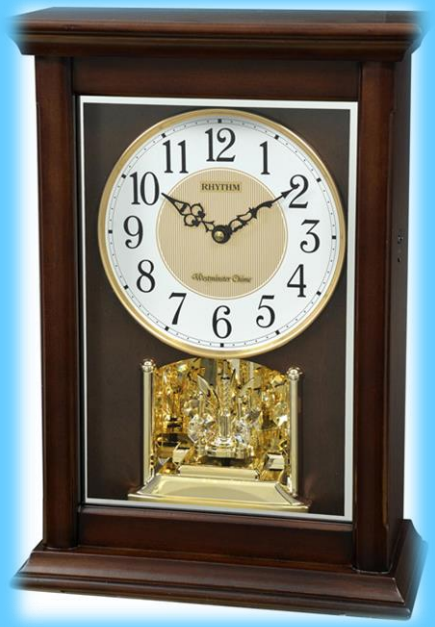

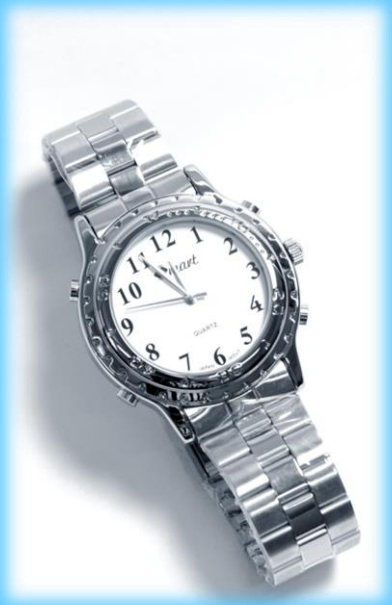

Как можно назвать одним словом часы висящие на стене?

Как можно назвать одним словом часы стоящие на столе?

Как можно назвать часы, которые носят на руке?

Чем они отличаются друг от друга? (формой, величиной, цветом…)

Чем все эти часы похожи? *(есть цифры, стрелки, показывают время)

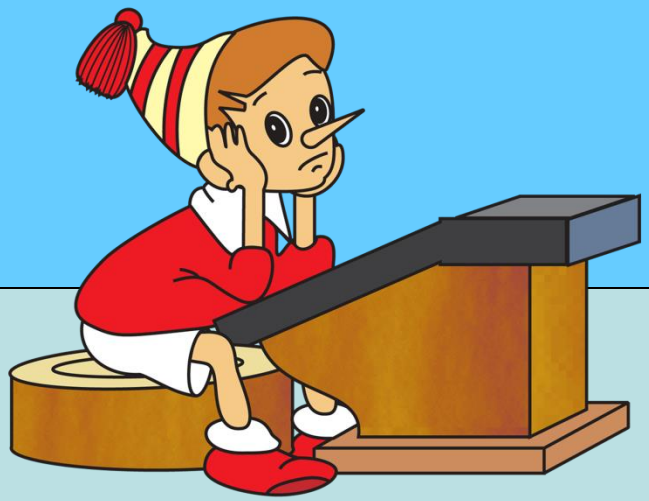

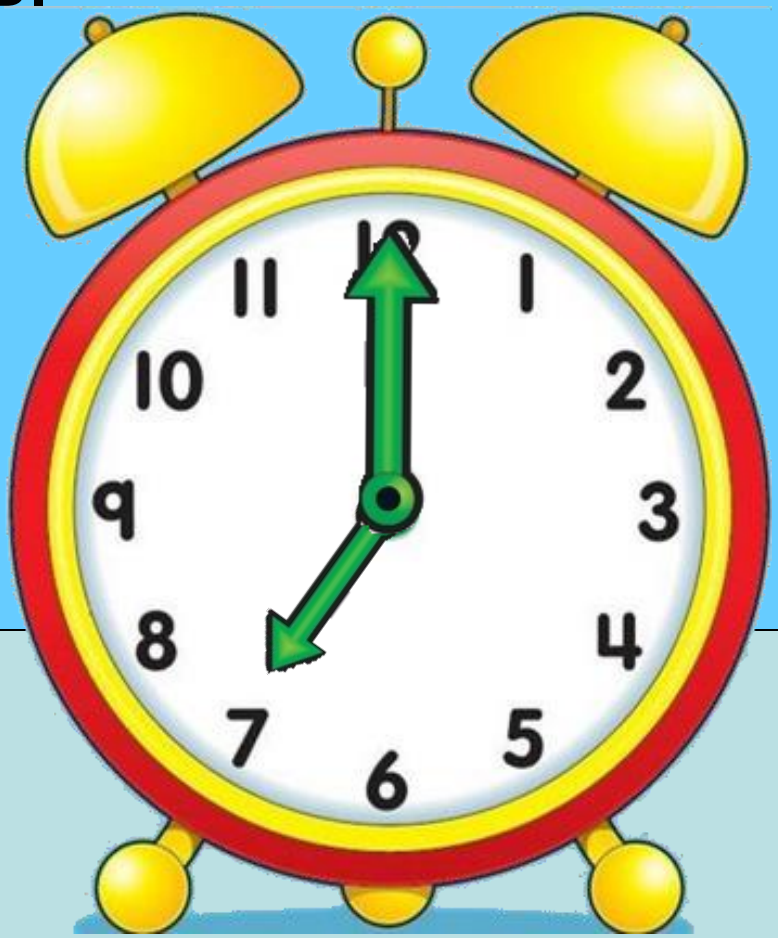

Тихо тикают часы.
Стрелки – длинные усы.
Час за часом каждый день
Им ходить совсем не лень.

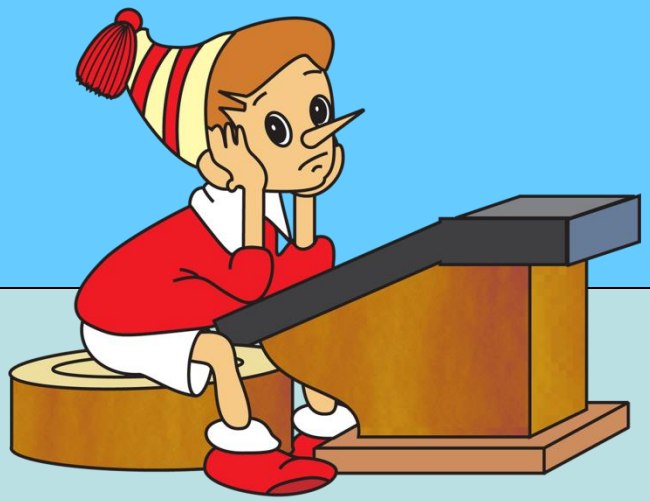

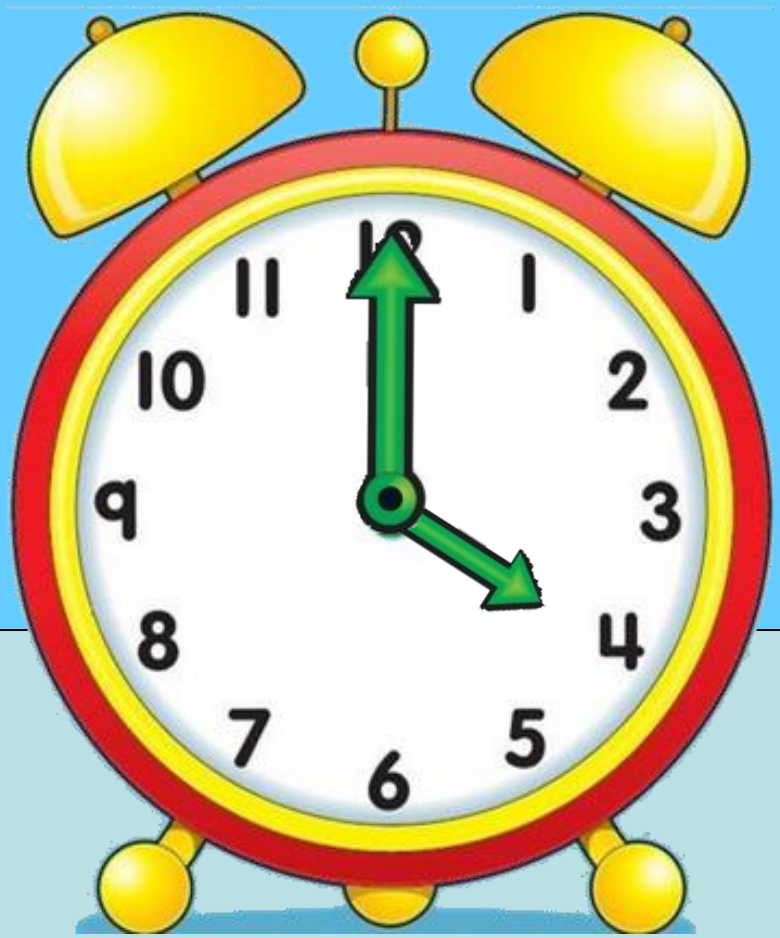

Круглощёкий циферблат
Подсказать нам время рад.
Цифры – как веснушки.
Шляпка на макушке.

Циферблат

Эта шляпка в нужный час
Зазвенев, разбудит нас.
Тик-так, тик-так!
Без часов нельзя никак!

Как называются часы, которые будят?

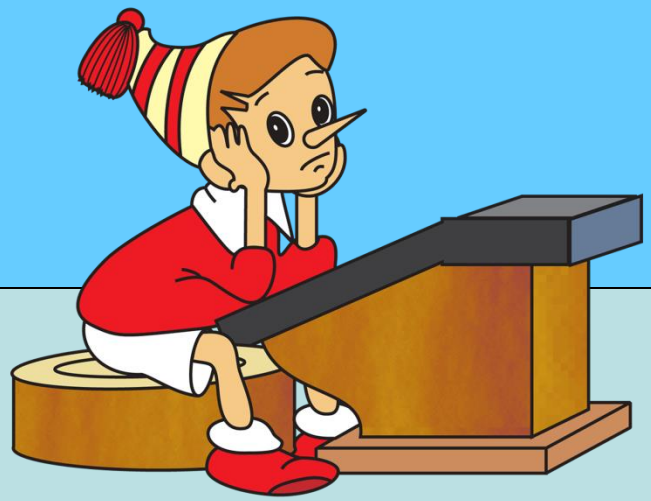

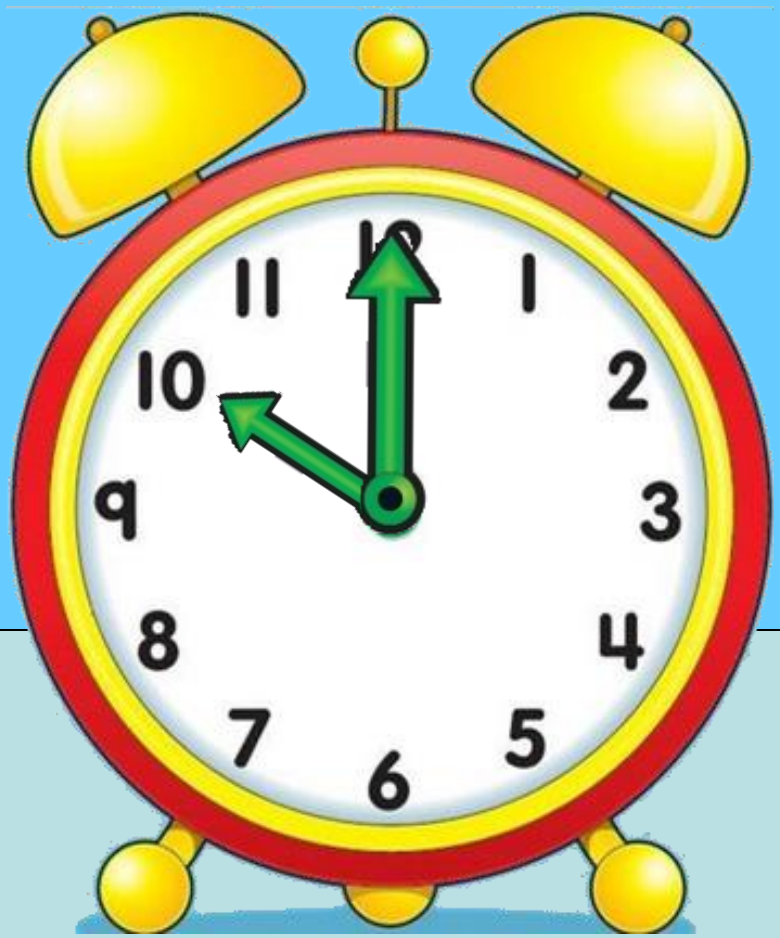

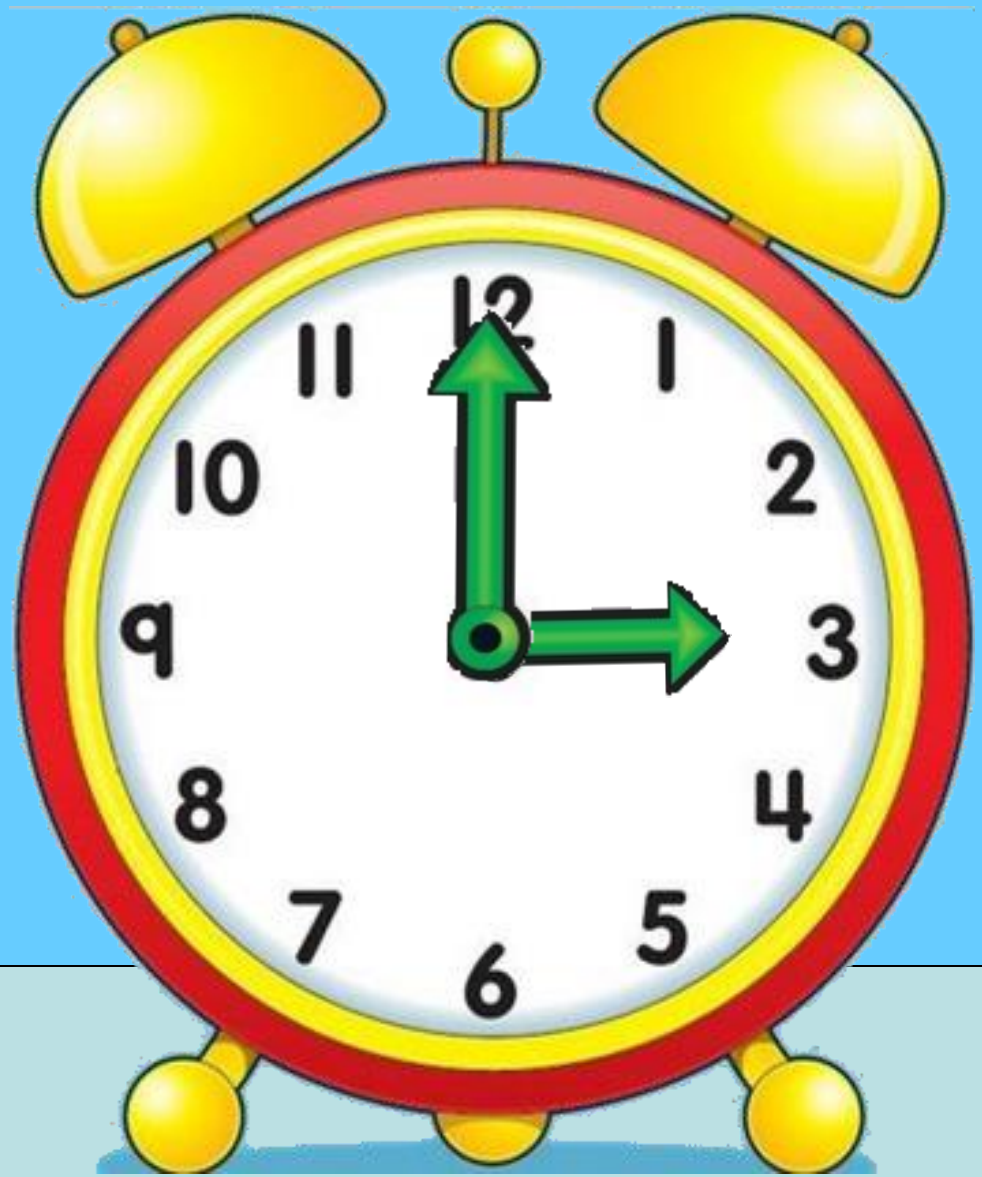

Короткая- часовая стрелка
Длинная- минутная стрелка

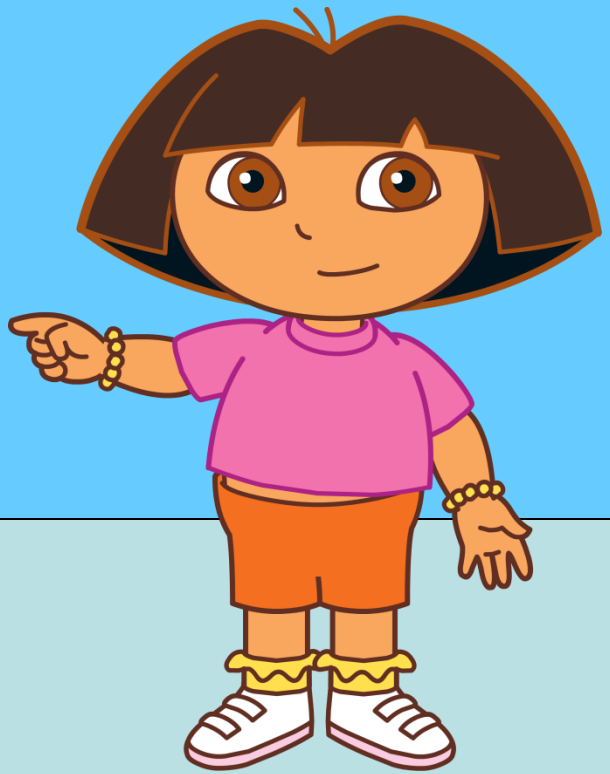

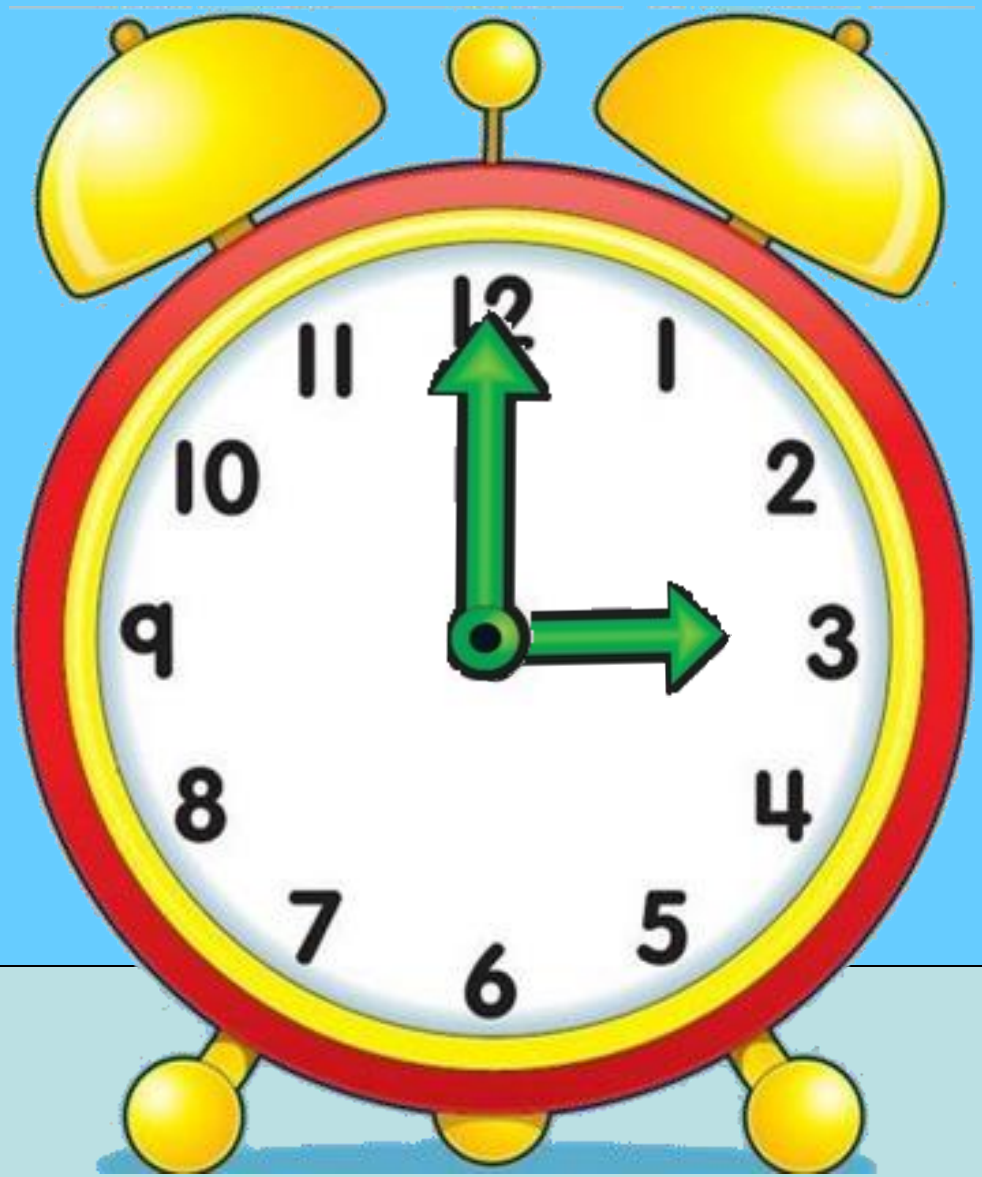

Минута – короткий промежуток времени, а час – длинный.

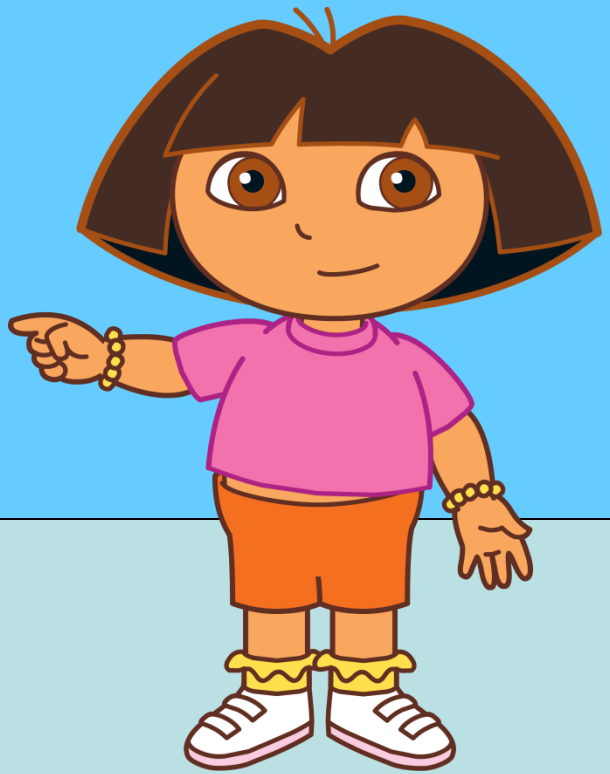

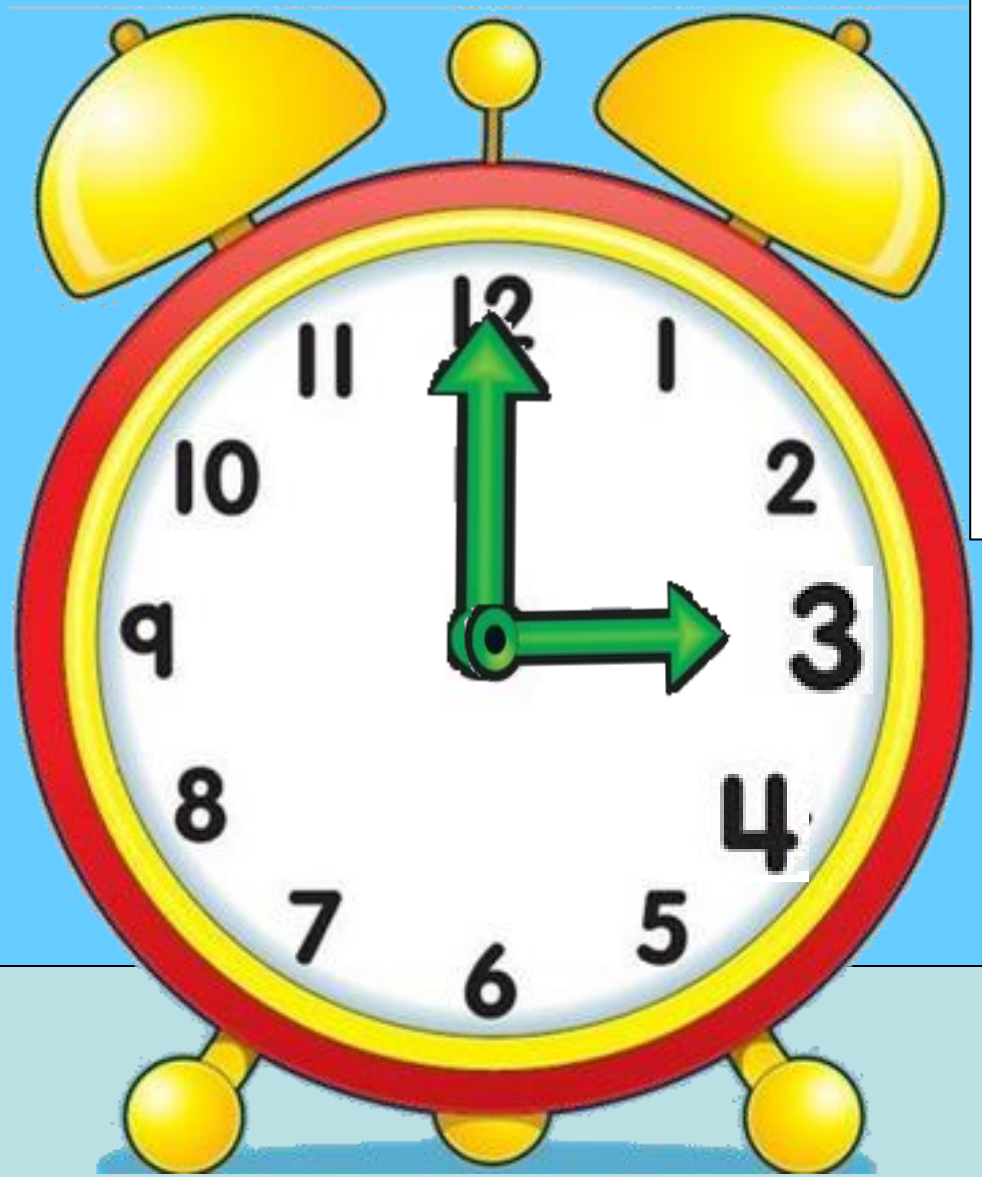

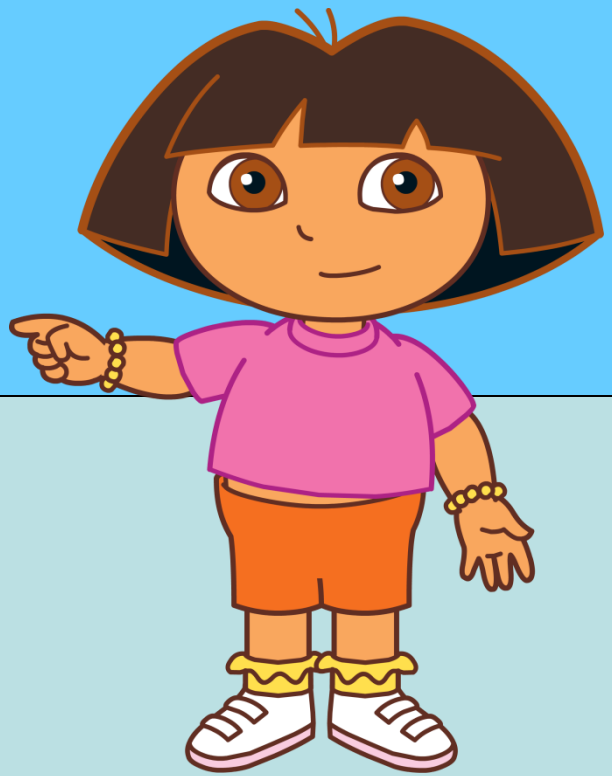

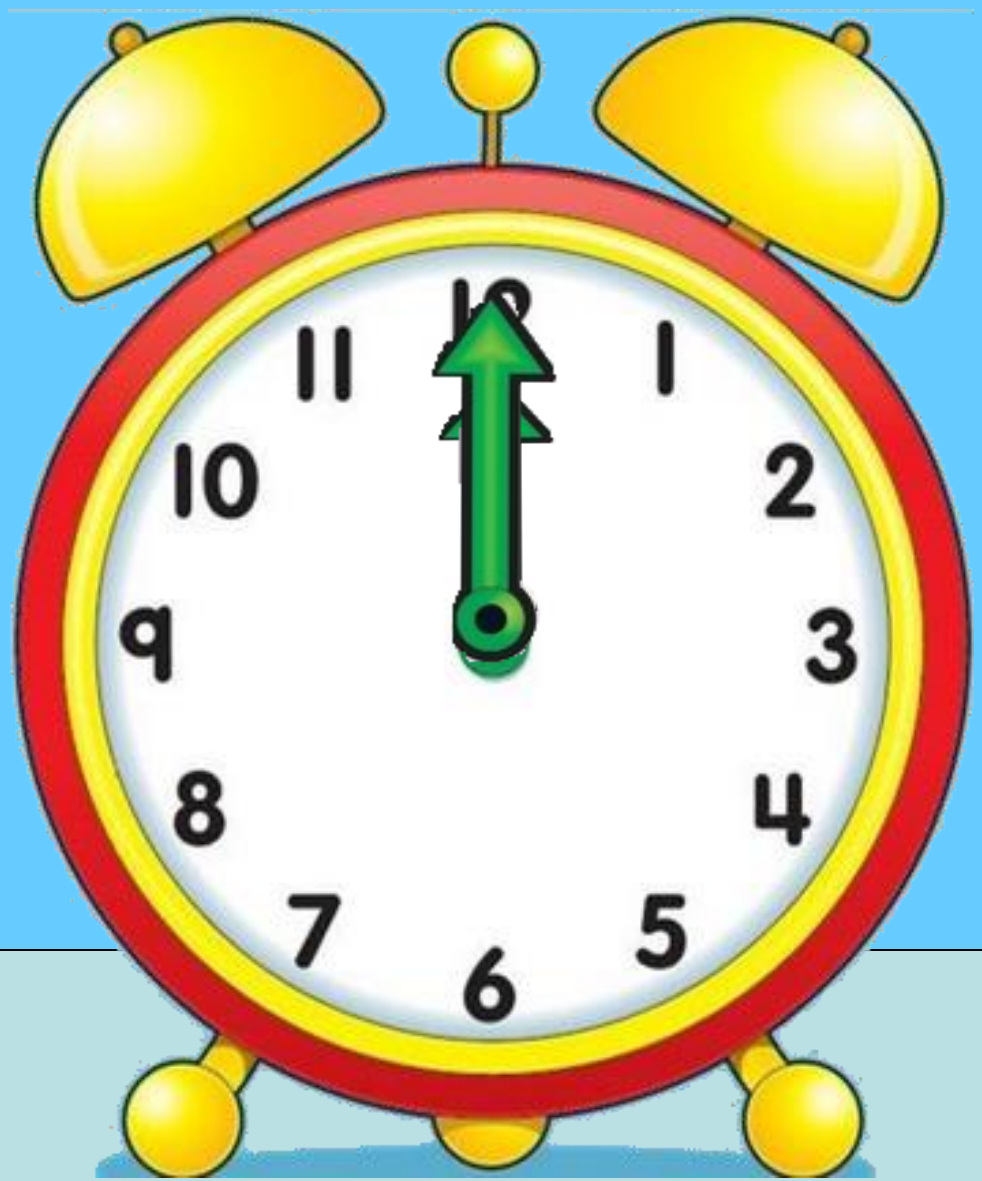

Если длинная стрелка прошла весь круг по циферблату, значит прошел час.

Короткая за это время продвинется только от одной цифры к другой.

Поставим обе стрелки на 12.

Часы показывают ровно 12 часов.

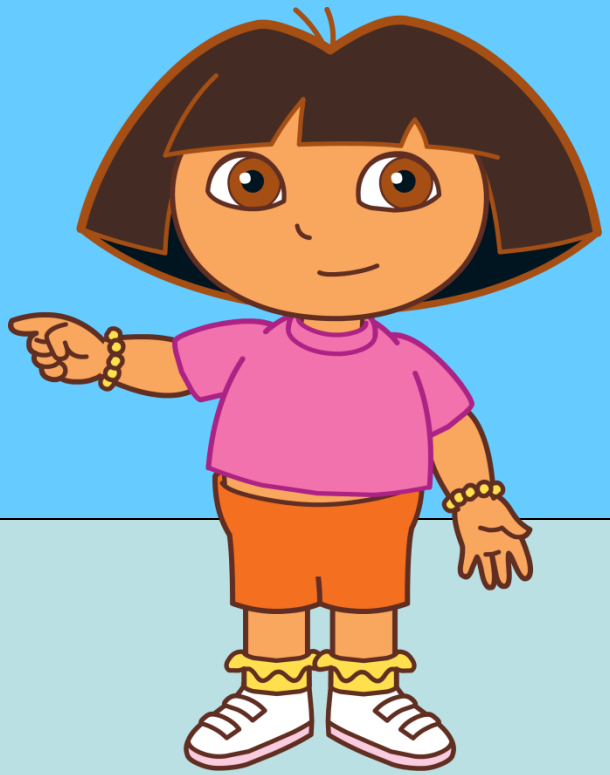

Сколько будут показывать времени часы, если поставить короткую стрелку на 2?

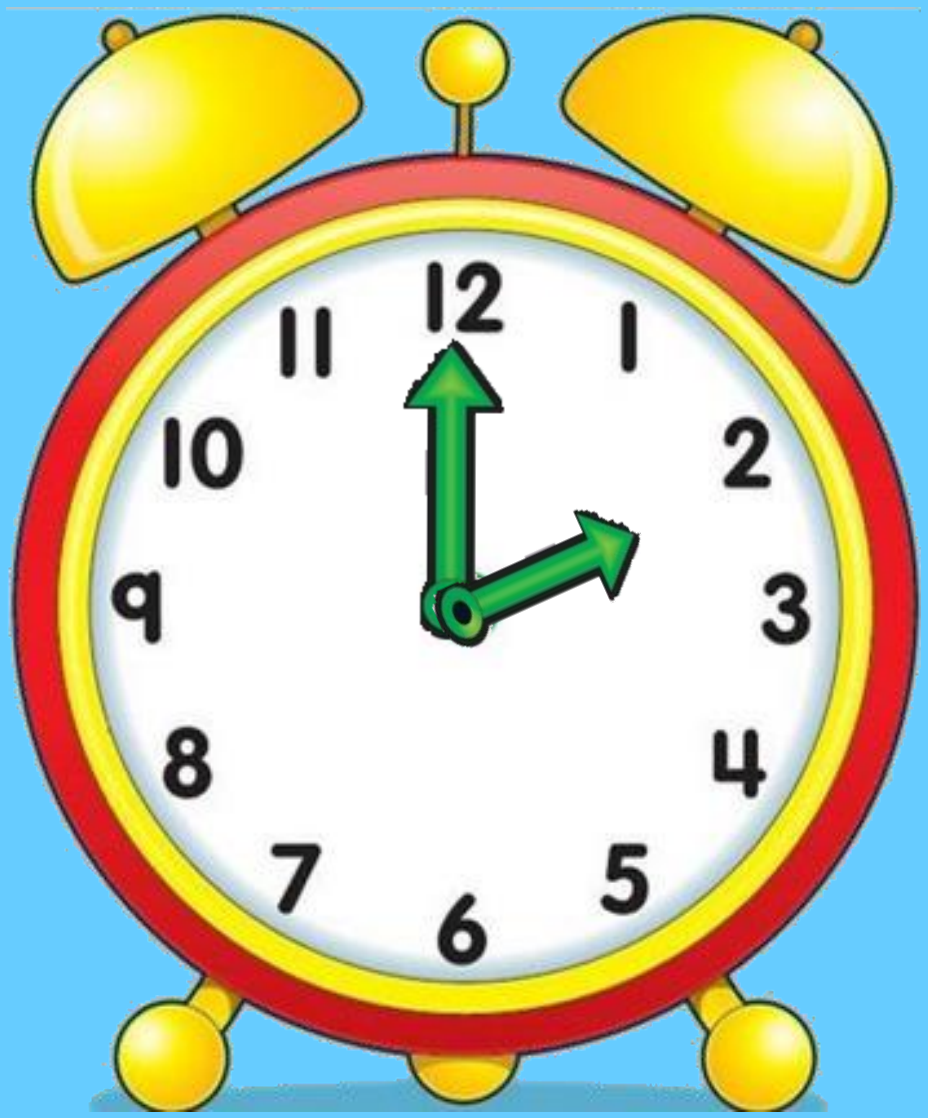

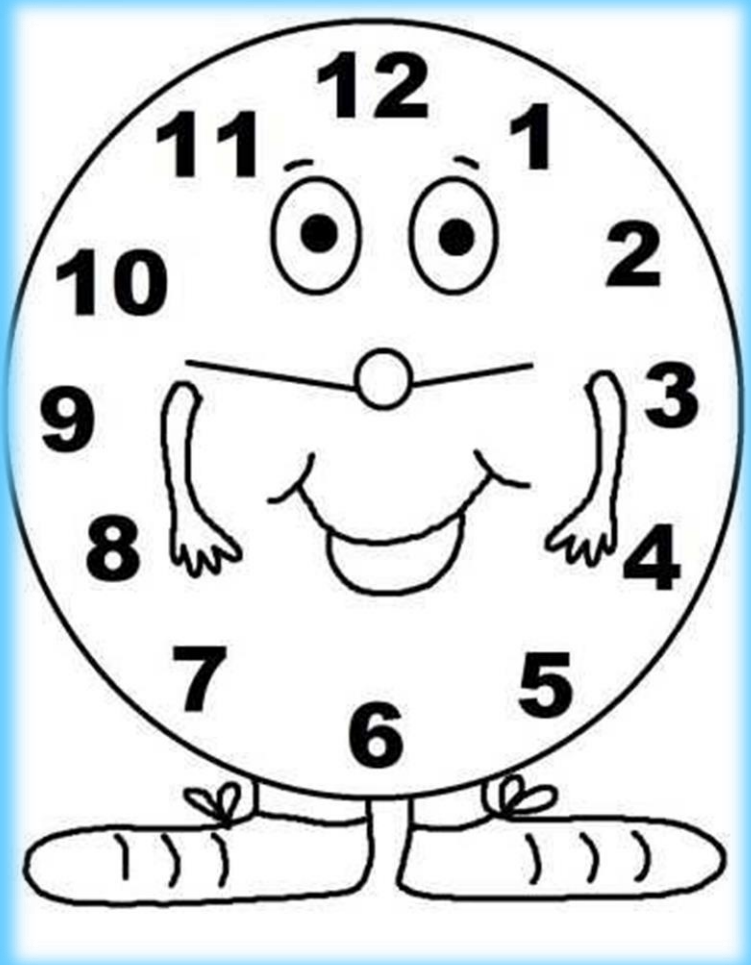

Нарисуй часы?

Какие часы у тебя получились?

Сколько времени показывают твои часы?

МОЛОДЕЦ!

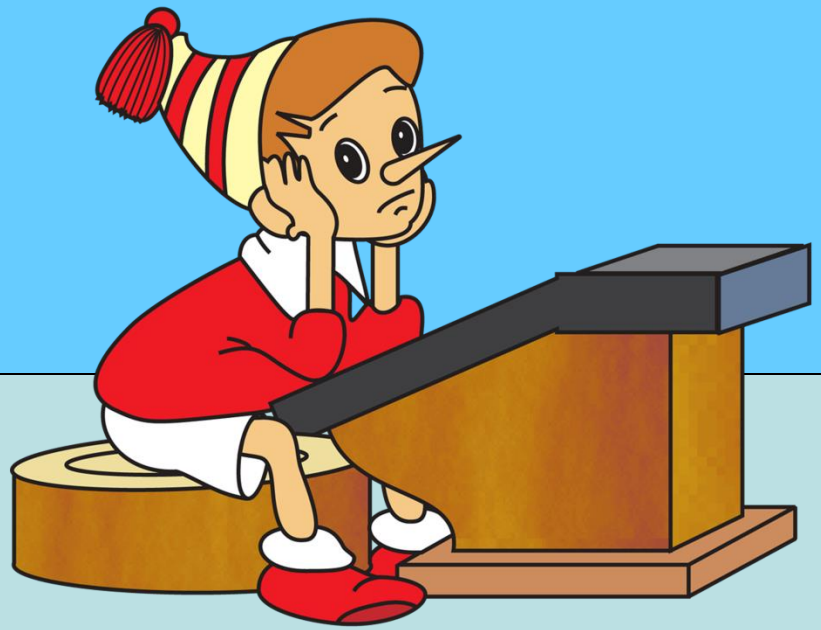

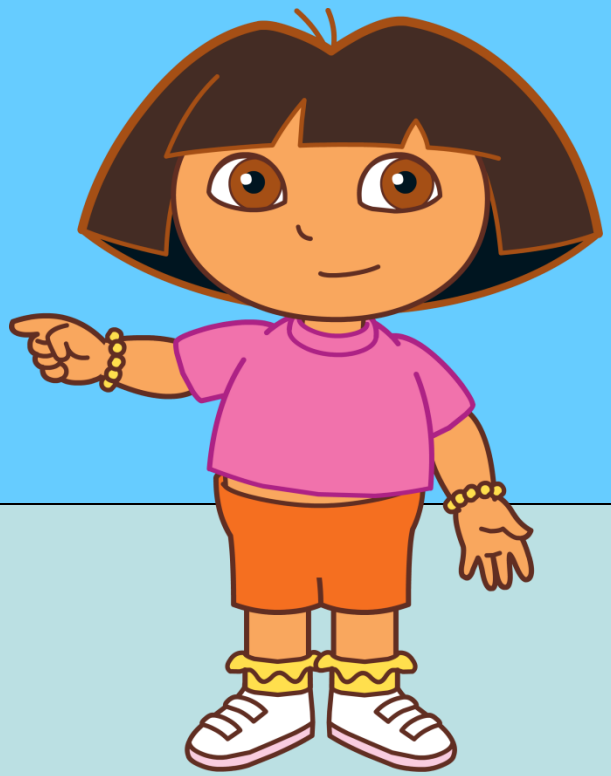